नम्बर

विशेष शिक्षा विभाग
मानसिक विकलांगों के लिए राष्ट्रीय संस्था
(कल्याण मंत्रालय, भारतीय सरकार)
मनोविकास नगर, सिकंदराबाद - 500 009.
फ़ोन : 7751741 - 745 फैक्स : 0091 40 7750198
ई-मेल : nimh@hyd.ap.nic.in ग्राम्स : ''मनोविकास''

कार्यात्मक साक्षरता श्रृंखला - 8

NUMBERS - HINDI

हिस्सेदार

मानसिक विकलांगों के लिए राष्ट्रीय संस्था

विजयलक्ष्मी माइरेड्डी
प्रोजेक्ट सहयोगी

जयन्थी नारायन
प्रोजेक्ट सहयोगी

मिश्रित संस्थान

पी. हनुमंथा राव
संस्थापक और चेयरमैन
स्वीकार रिहेब्लिटेशन इंस्टिट्यूट
फॉर दी हैंडीकैप्ड
उपकार सर्कल, सिकंदराबाद-3

शारदा फतेहपुरिया
निर्देशक
मनोविकास केन्द्र
6, शार्ट स्ट्रीट,
कलकत्ता-700016

प्रोजेक्ट टीम

के. अरुणा
के. सुनिता
डी. वसन्था लक्ष्मी
उषा फतेहपुरिया
विनिता सिंह

क्रमवार शीर्षक

कार्यात्मक साक्षरता :

फ्लिप पुस्तकें .... सब्जियां
वाहन
पशु

कार्य पुस्तकें .... सब्जियां
फल
पशु

कार्यात्मक संख्या ज्ञान :

फ्लिप पुस्तकें .... नंबर
कार्य पुस्तकें .... नंबर

© Copyright, NIMH - 1997

ISBN 81-86594-10-8
कलाकार : चेपुरी रामन्ना, सिकन्दराबाद
मुद्रण : श्री रामन्ना प्रॉसेस प्रा. लि., सिकन्दराबाद.
NUMBERS - HINDI

The usage of Hindi words may vary from one part of Hindi speaking area to another part of Hindi speaking area. The users may kindly replace with appropriate words suitable to their place.

शिक्षकों के लिए एक संदेश.....

पिछले कुछ वर्षों से मंद-बुद्धि बच्चों के लिए विशेष शिक्षा में अत्यधिक प्रगति हुई है। कार्यात्मक विद्या, साक्षरता और संख्या-विज्ञान जैसे महत्वपूर्ण क्षेत्रों पर खास ध्यान की आवश्यकता है। कार्यात्मक साक्षरता और कार्यात्मक संख्या-विज्ञान को पढ़ाने की व्यवस्थित पद्धति अध्यापकों/शिक्षकों और विद्यार्थियों को उपलब्धि की भावना से अभिभूत कर देगी और अन्ततः विद्यार्थियों को सामाजिक-कौशल में स्वतंत्रता प्राप्त करने में मदद करेगी।

इस लक्ष्य की प्राप्ति के लिए ज़रूरी तरीकों और पदार्थों को ध्यान में रखते हुए, सीखने में सहायक वस्तुओं/तरीकों, कार्यपुस्तकों, चार्टों और साधन-पुस्तक को विकसित करने का प्रयास किया गया है ताकि कार्यात्मक साक्षरता और संख्या-विज्ञान जिसमें पढ़ना, मूलभूत गणित, समय और धन के विषय शामिल हैं, पढ़ाए जा सकें।

कुछ विशेष विद्यालयों के विद्यार्थियों के साथ, इन विकसित तरीकों। साधनों की कार्यकुशलता की परीक्षा के लिए, एक '.फ़ील्ड ट्रायल' किया गया था। वस्तुतः 'क्या विकसित करें' का निर्णय विशेष शिक्षकों के विचारों को संग्रहित करने के बाद ही किया गया था।

विकसित तरीकों को एक सूचीपत्र के साथ प्रस्तुत किया गया है जिसमें हर तरीके/साधन की बहुउपयोगिताओं का वर्णन है।

मुद्रित सामग्री साक्षरता एवम् संख्या-विज्ञान शृंखला के रूप में है। यह पुस्तक इस शृंखला का एक हिस्सा है।

शिक्षक की अपनी रचनात्मकता और कल्पना पढ़ाने-सीखने की प्रक्रिया को और तीव्र करेगी। अध्यापक अपने सुझाव भेजने के लिए आमंत्रित है ताकि तरीकों/साधनों को बेहतर किया जा सके।

विजयलक्ष्मी माइरेड्डी

जयन्थी नारायन

नम्बर

नम्बर हमारे दैनिक जीवन के अभिन्न अंग हैं। बात करते समय हम अक्सर पूछते हैं ''कितने?'', ''कब तक?'', ''कितनी दूर?'', ''कितना?'', ''कितना पुराना?'', ''क्या नम्बर?'' (दरबाज़ा नम्बर, बस नम्बर, फ़ोन नम्बर, ...)''। इन सब के उत्तर नम्बरों में होते हैं। इसलिए नम्बर और उनकी उपयोगिता के बारे में जानना आवश्यक है।

यह पुस्तक 1 से 10 नम्बर तक पढ़ाती है— गिनना, पढ़ना, लिखना और प्रतिदिन प्रयोग करना। देखिए, पाठों को पढ़िए, अभ्यासों को कीजिए और देखिए आपने ''कितना कुछ'' सीखा है!

नोट: सामग्री और अभ्यास-पाठ इस तरह से नियोजित किए गए हैं कि हर विद्यार्थी सीख सकता है:- (क) चित्रों और शब्दों की पहचान और नाम (ख) शब्द लिखना और (ग) उपर्युक्त विषय के बारे में विस्तार से जानकारी। क्योंकि चित्र काले और सफ़ेद हैं, अपने विद्यार्थियों को उनमें रंग भरने दें। इस्तेमाल करने वाले अगर रचनात्मक और लकीर से अलग हैं तो यह पुस्तक कई विषयों को पढ़ाने में उपयोगी होगी।

एक क्या है ?

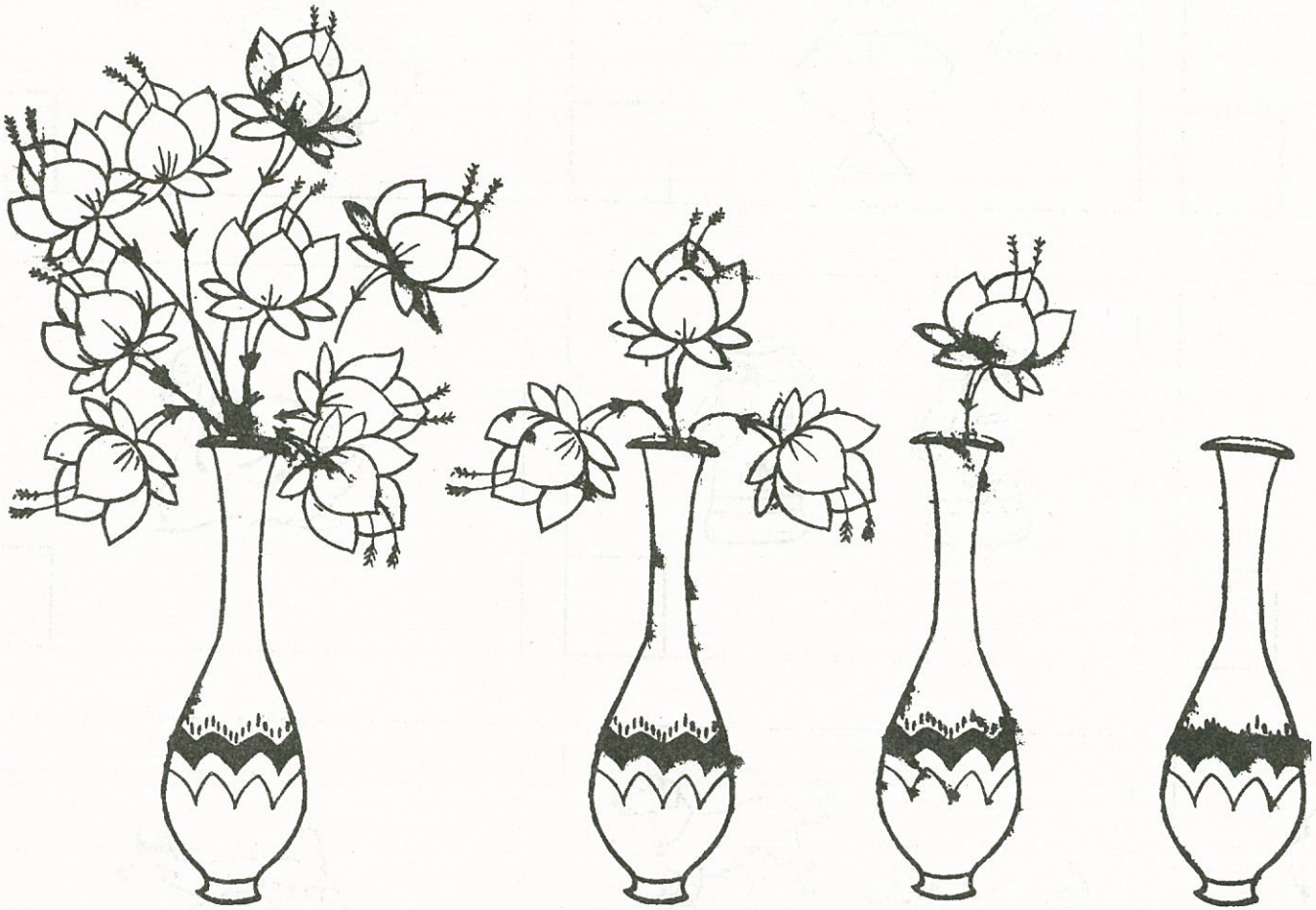

अधिक

कुछ

एक

एक भी नहीं

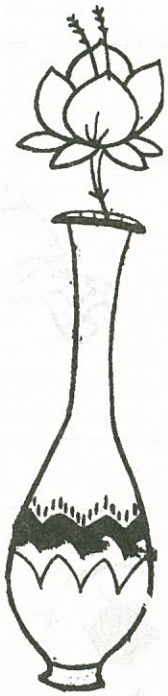

यह एक है।

एक

1

1 के समूह को टिक करें :-

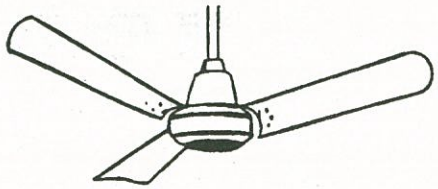

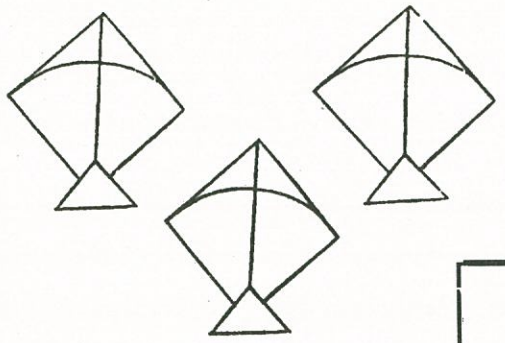

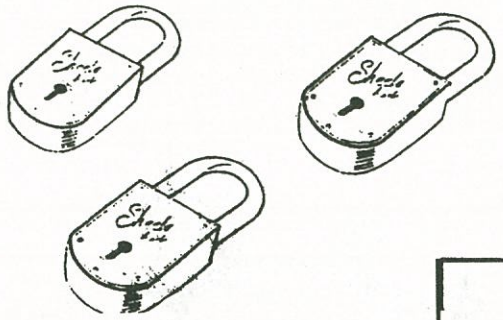

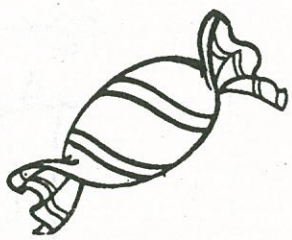

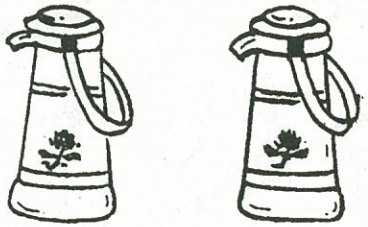

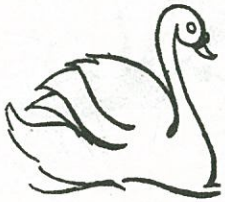

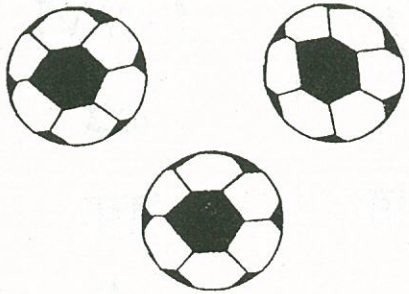

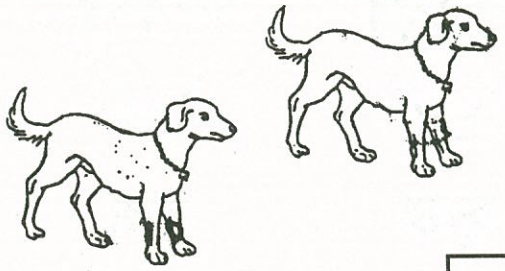

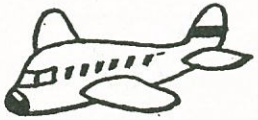

1 के समूह को टिक करें :-

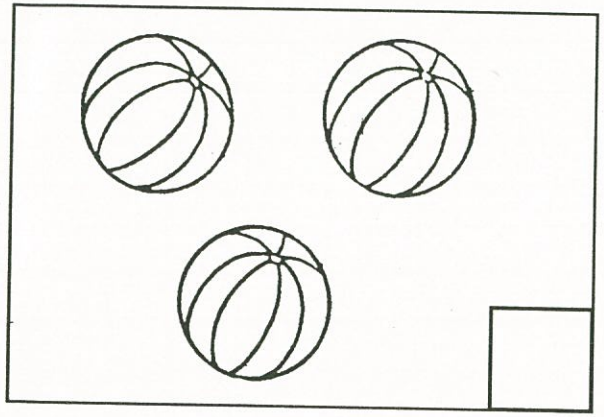

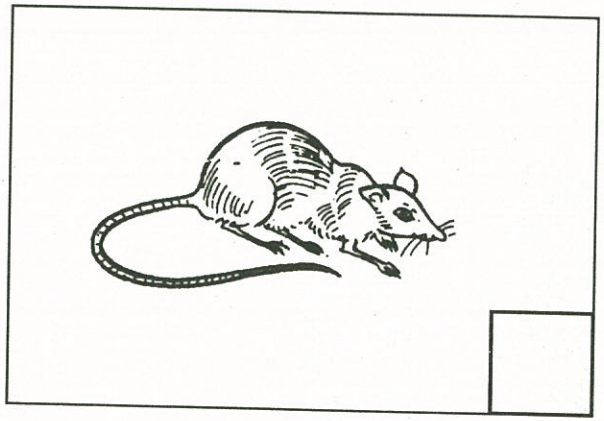

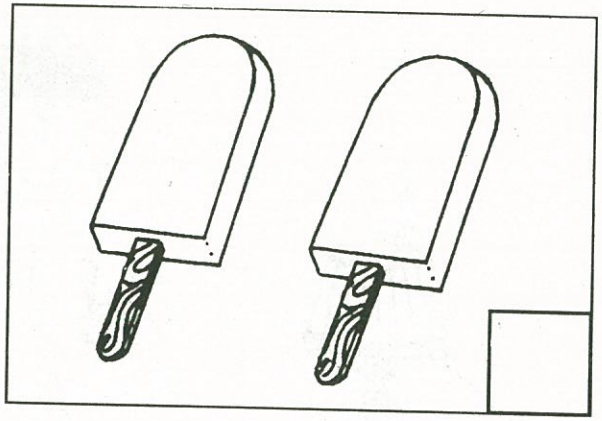

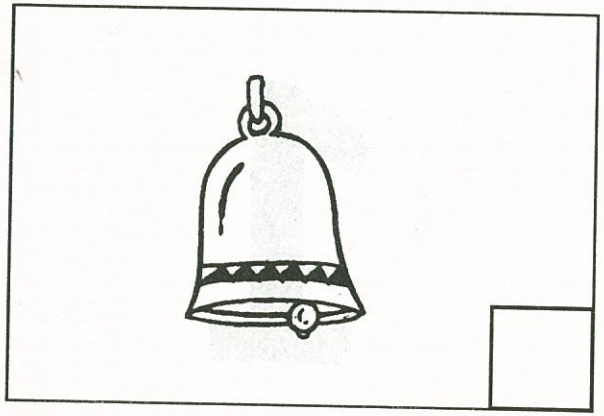

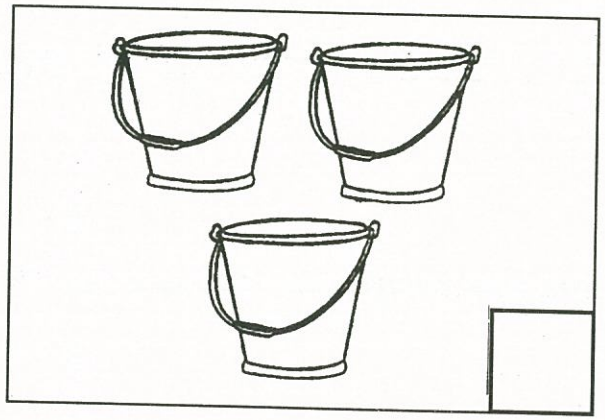

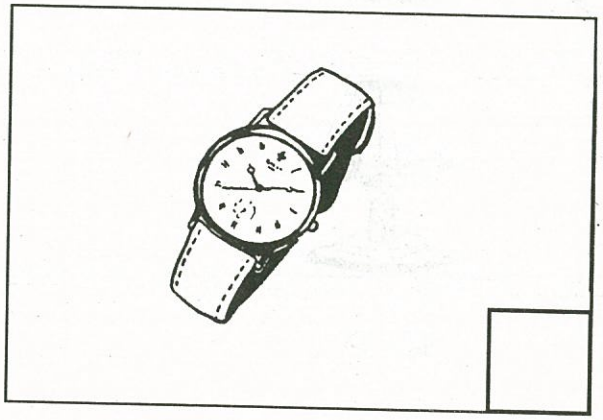

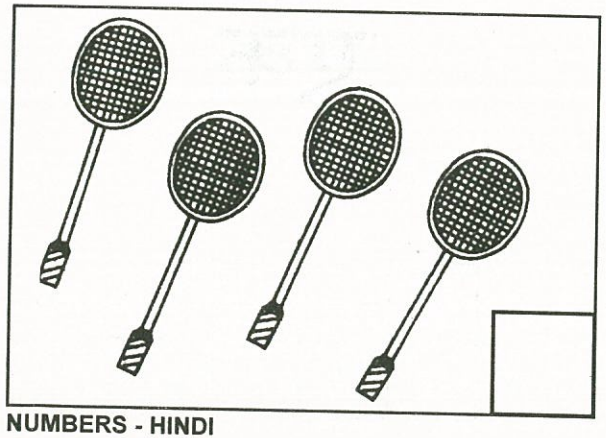

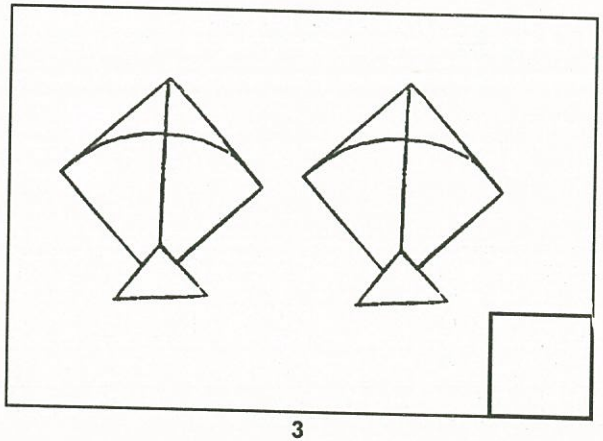

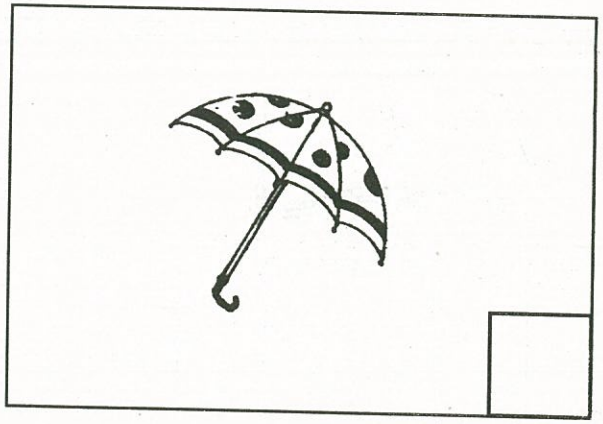

1 गिनें और लिखें :-

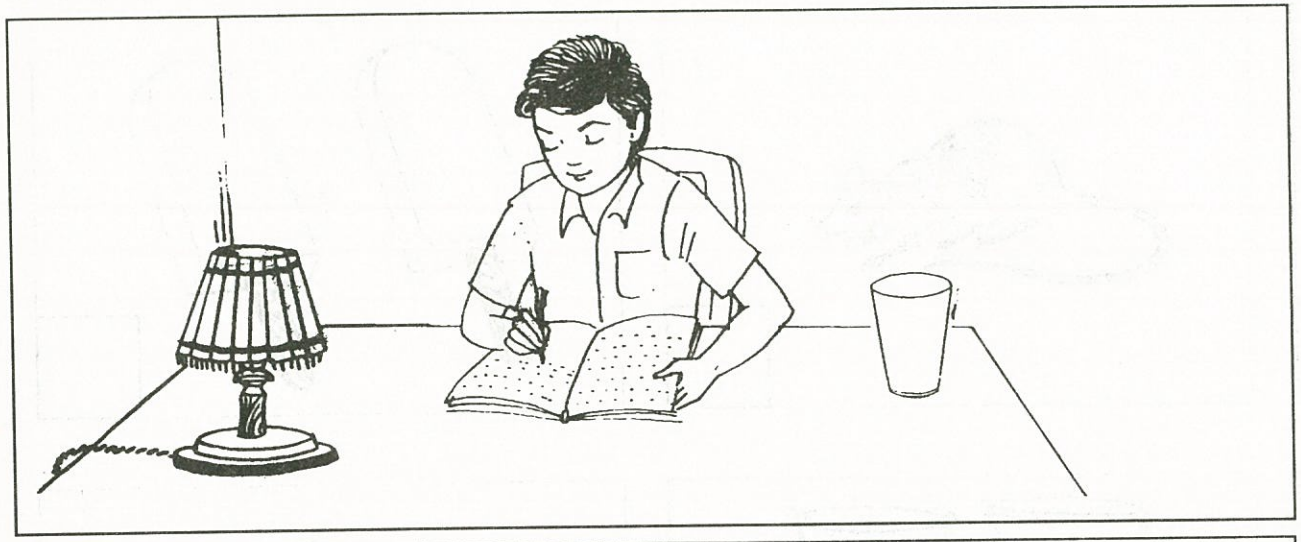

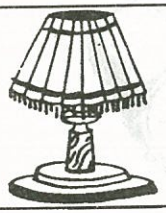

1

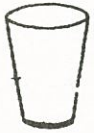

1

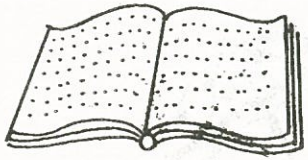

1

1

एक

1	1	1	1	1	1	1	1	1	1	1	1	1	1	1	1	1	1	1	1	1
1	1	1	1	1	1	1	1	1	1	1	1	1	1	1	1	1	1	1	1	1

बोलो और लिखो :-

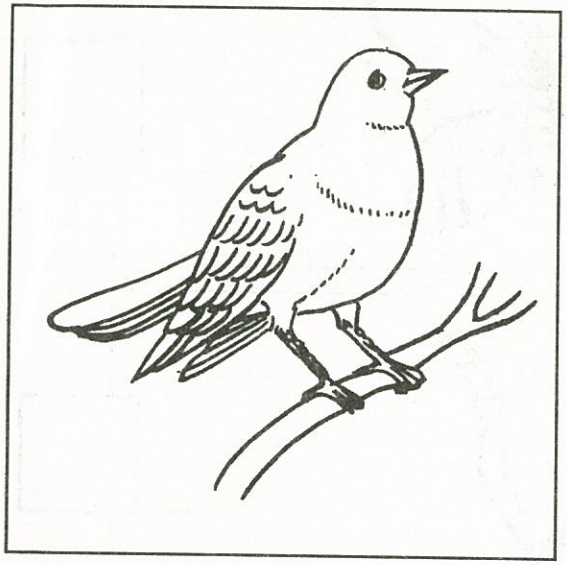

1

एक

1	1	1	1	1	1	1	1	1	1	1	1	1	1	1	1	1

गिनें और लिखें :-

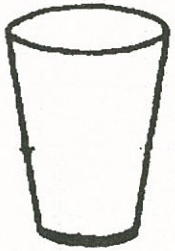

1

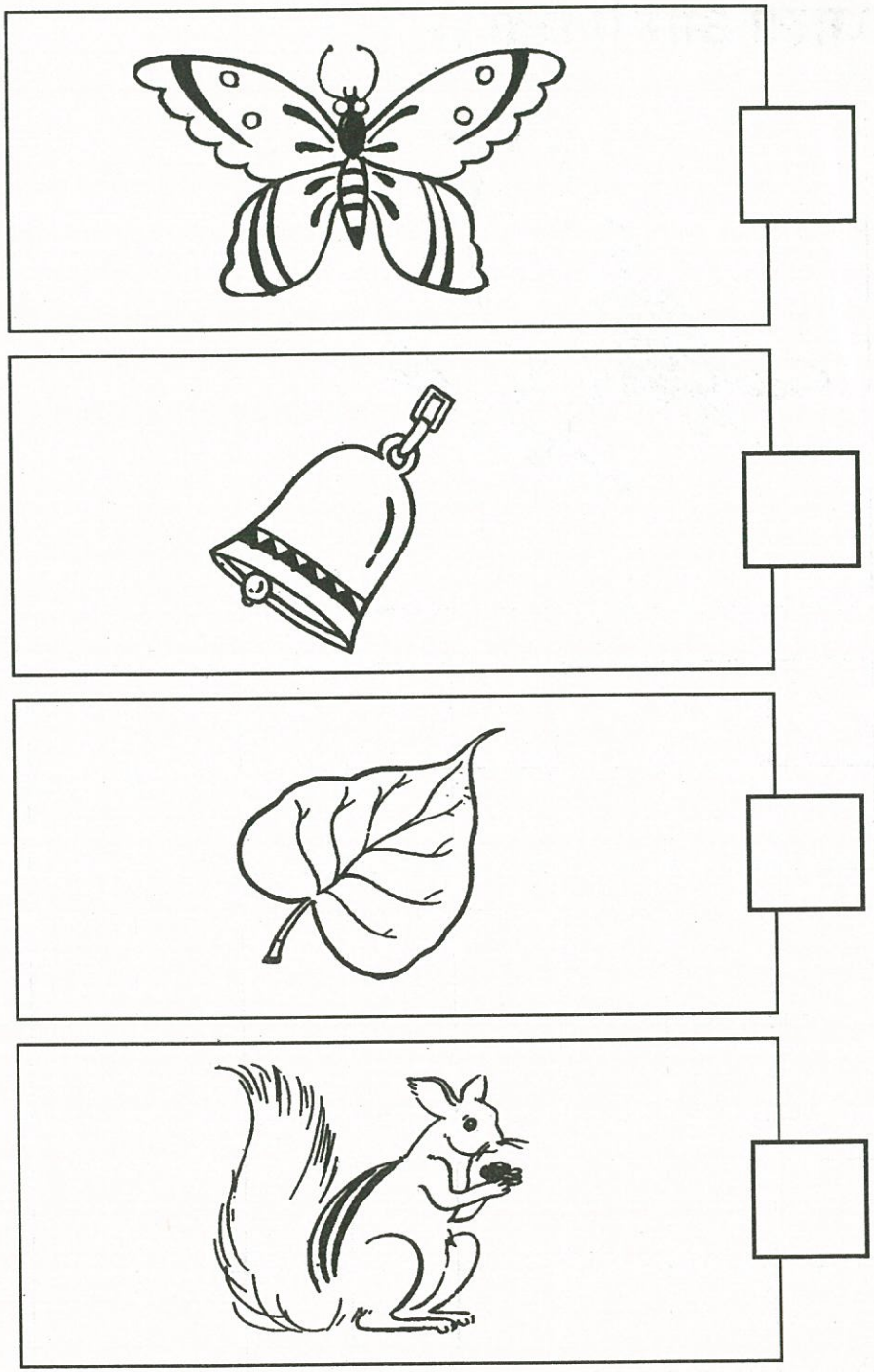

दो क्या है ?

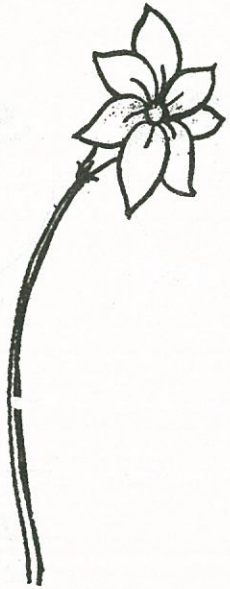

एक
1

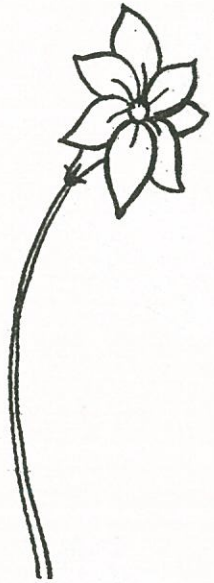

एक
1

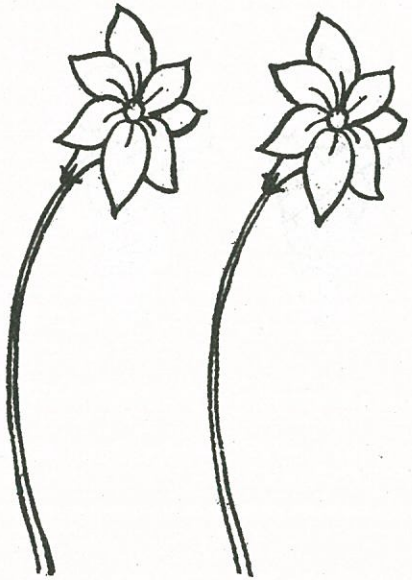

यह दो है।

दो
2

दो के समूह को टिक करें :-

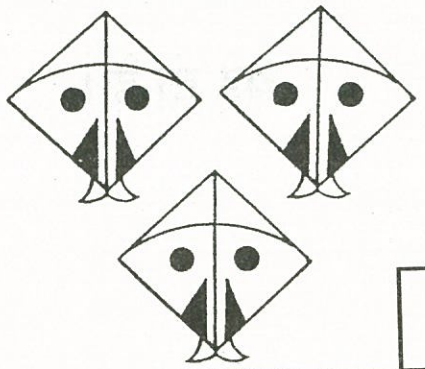

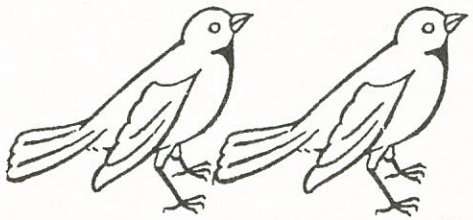

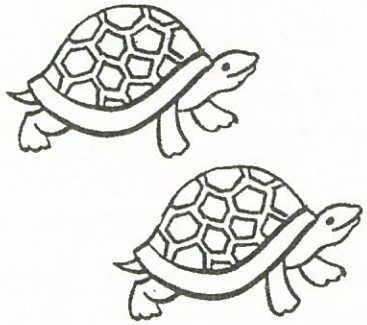

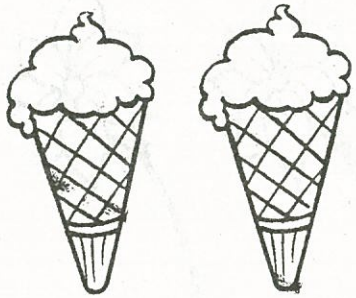

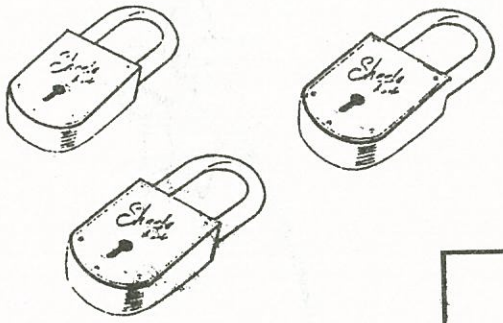

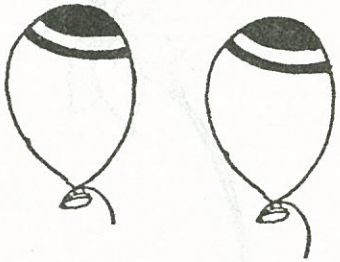

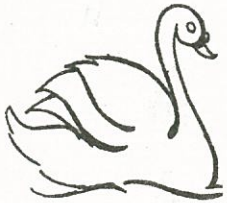

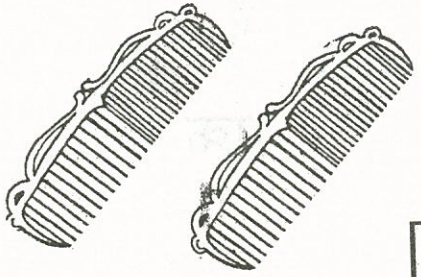

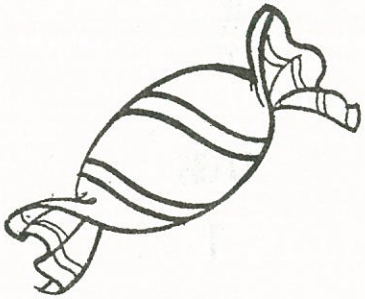

दो के समूह को टिक करें :-

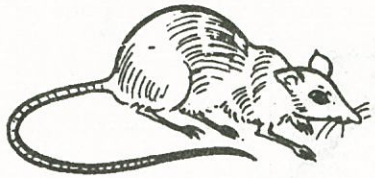

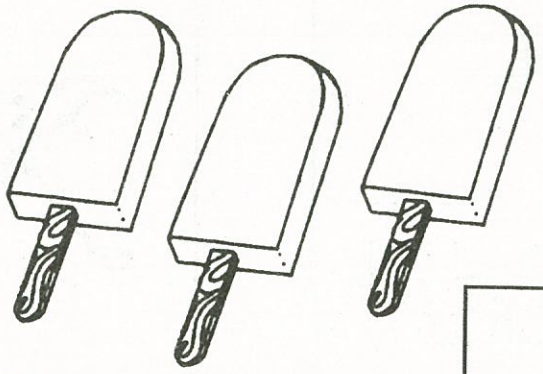

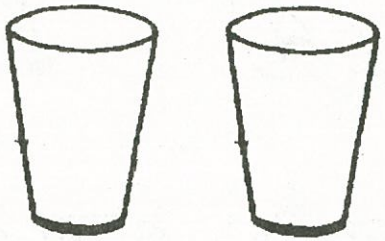

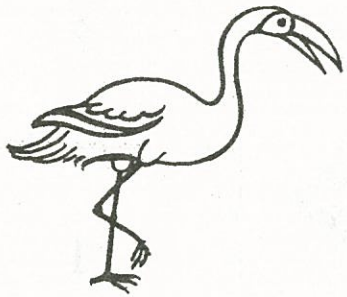

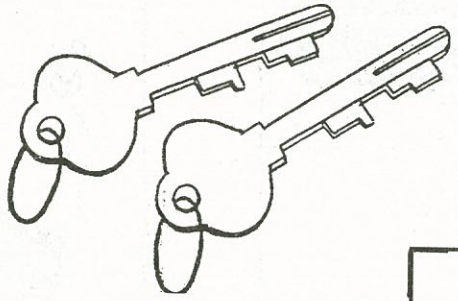

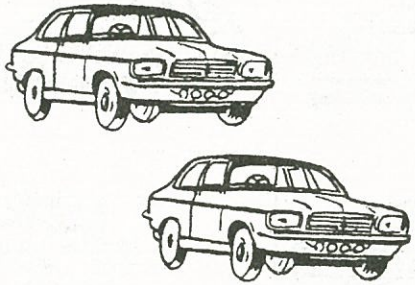

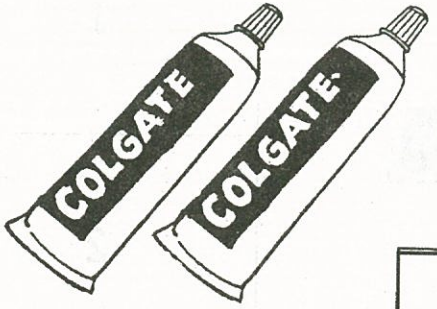

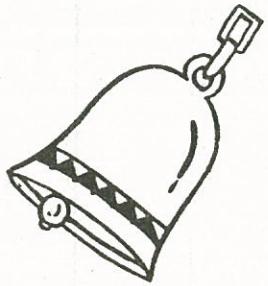

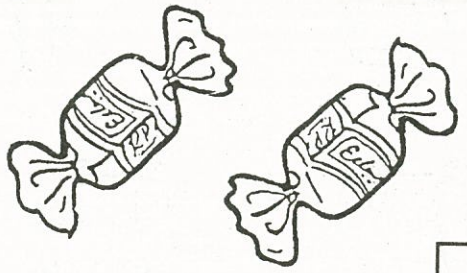

दो को जोड़ें :-

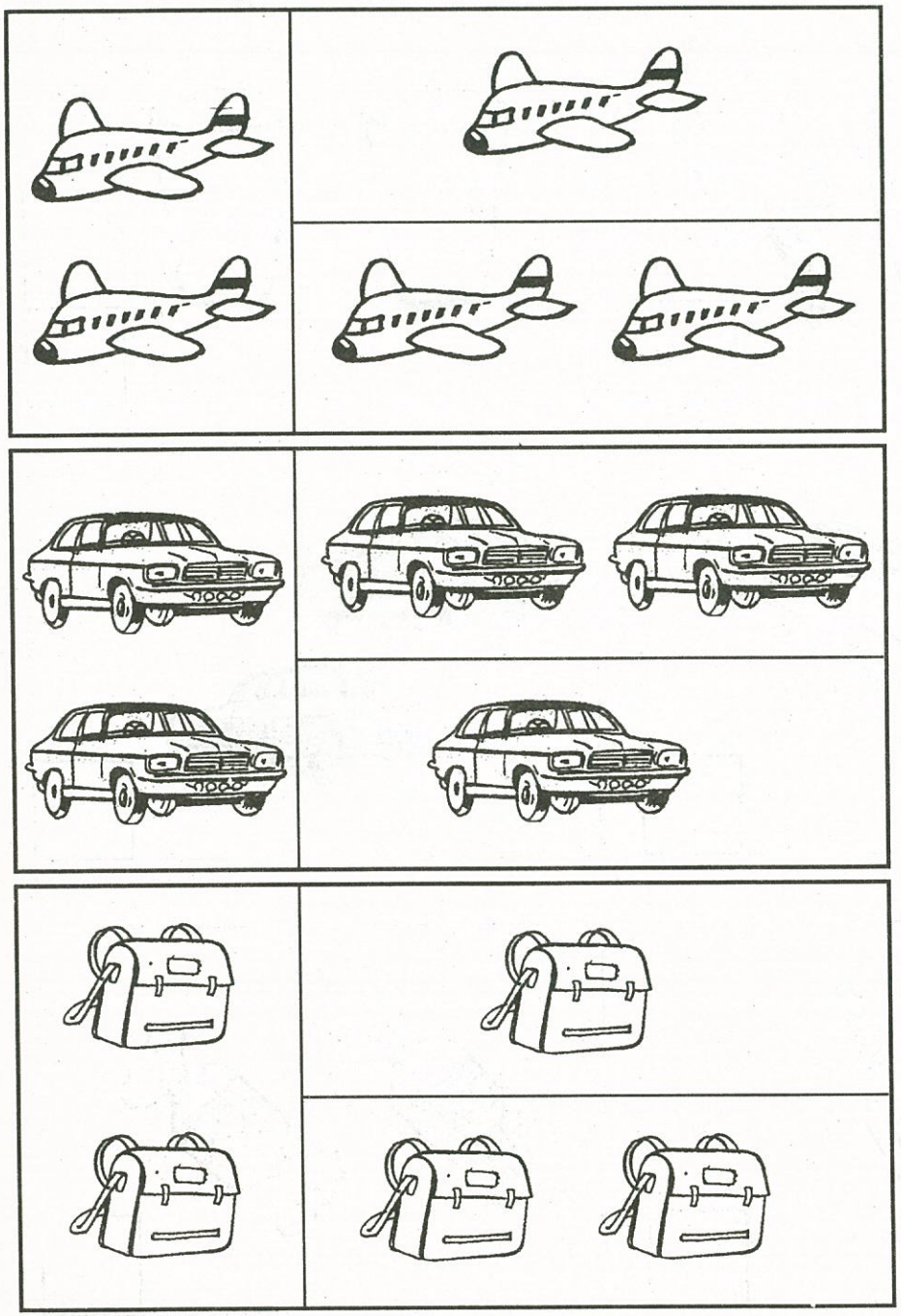

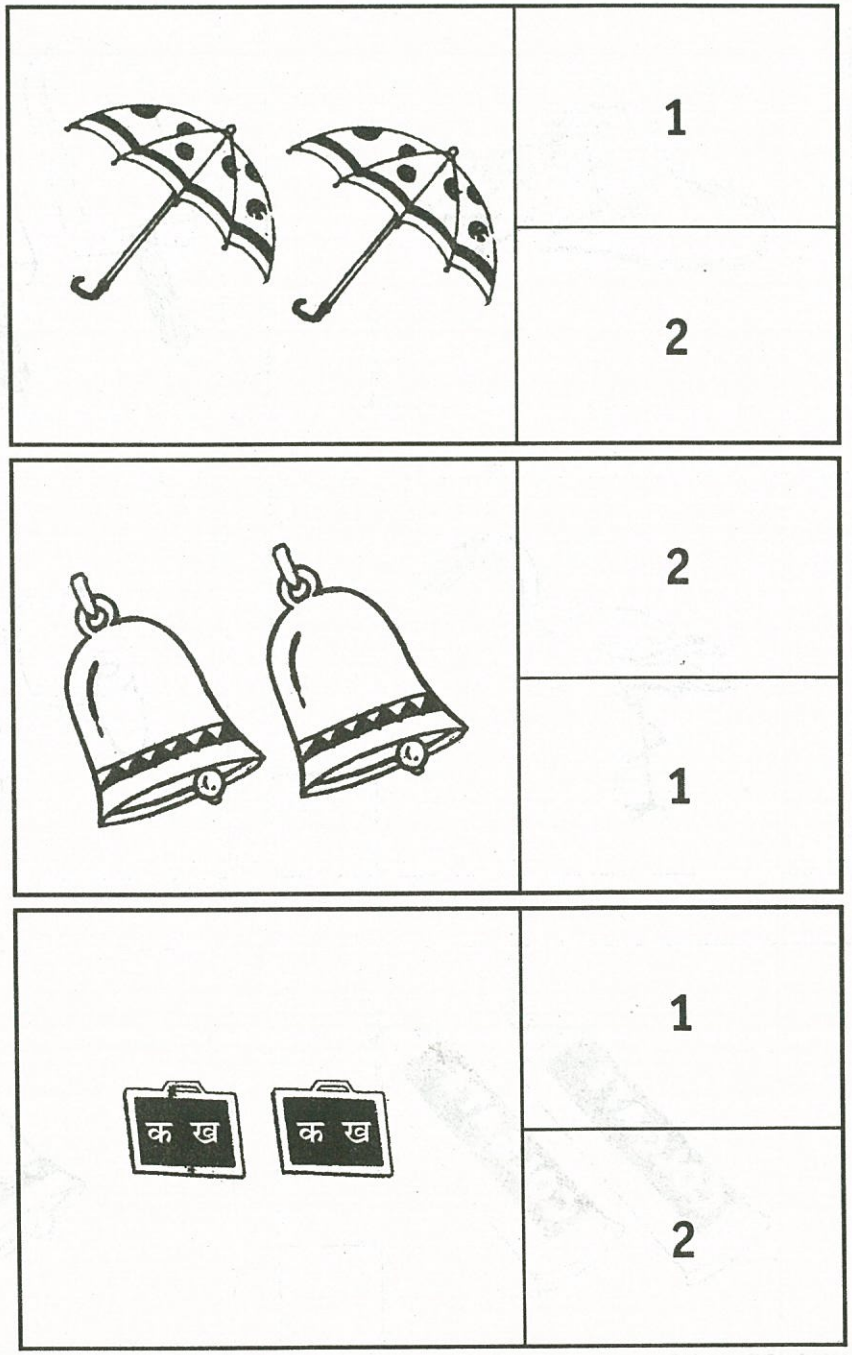

2 गिनें और लिखें :-

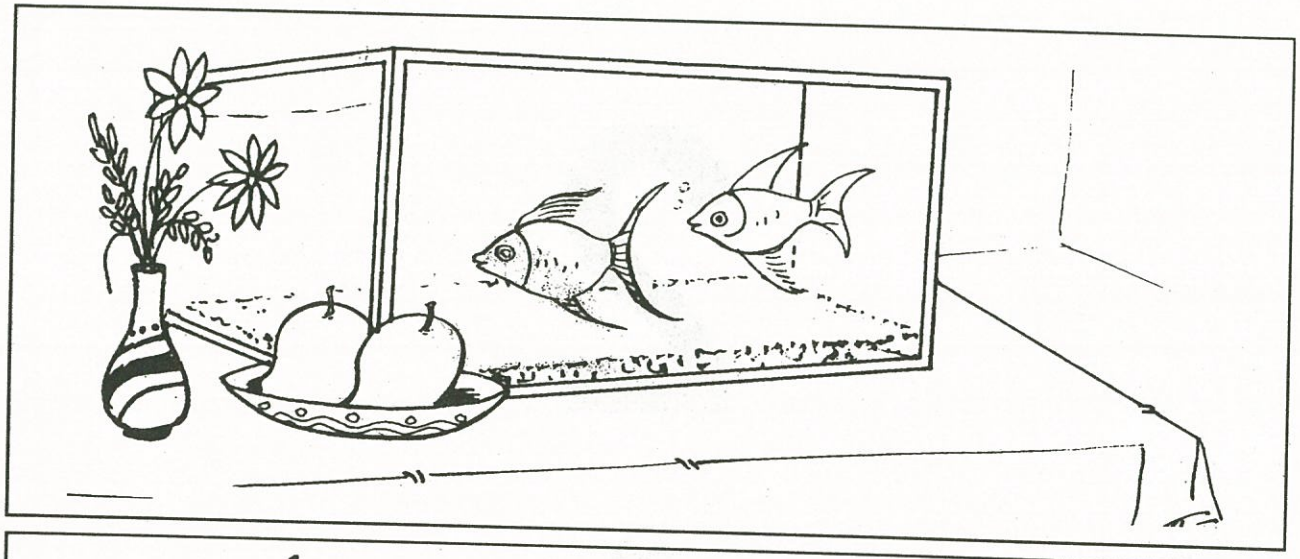

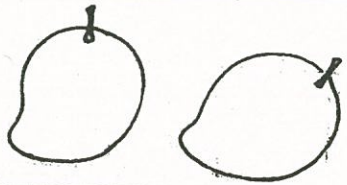

2

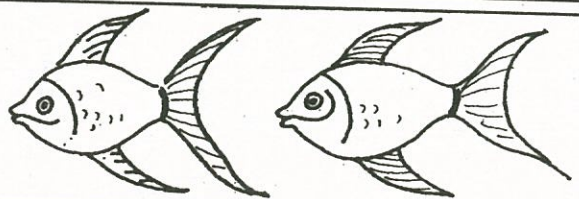

2

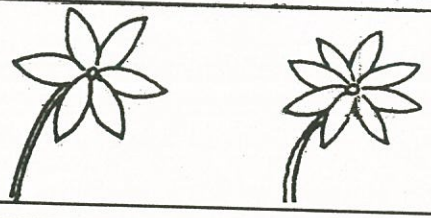

2

2

दो

2	2	2	2	2	2	2	2	2	2	2	2	2	2	2	2	2	2	2	2
2	2	2	2	2	2	2	2	2	2	2	2	2	2	2	2	2	2	2	2

2 बोलें और लिखें :-

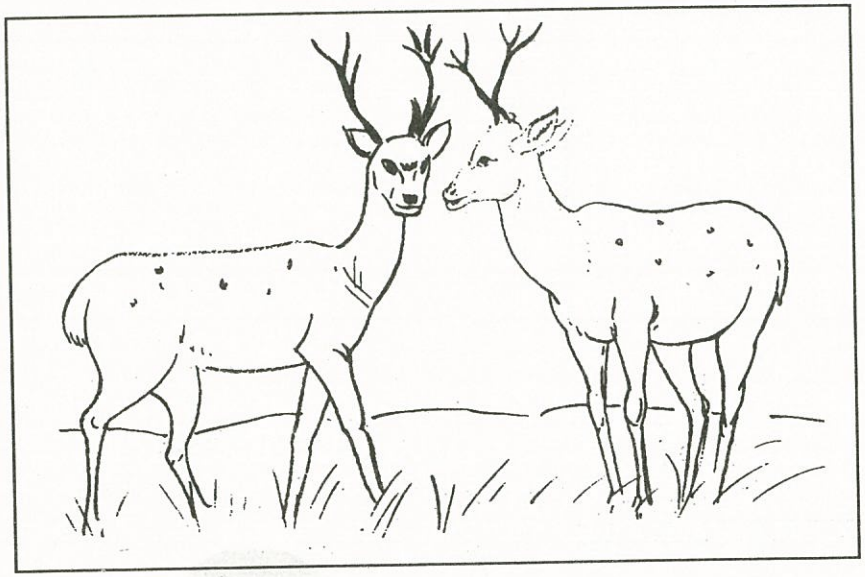

2

दो

2	2	2	2	2	2	2	2	2	2	2	2	2	2	2	2	2

3 क्या है ?

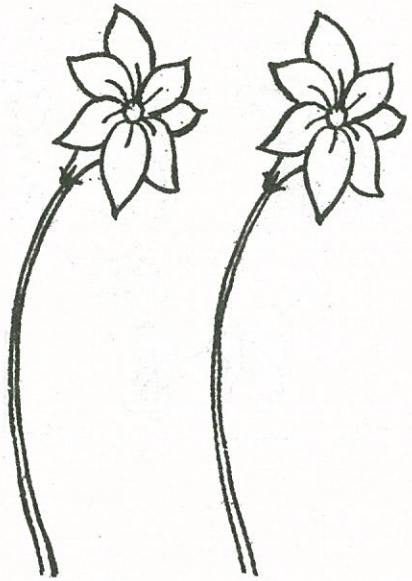

दो
2

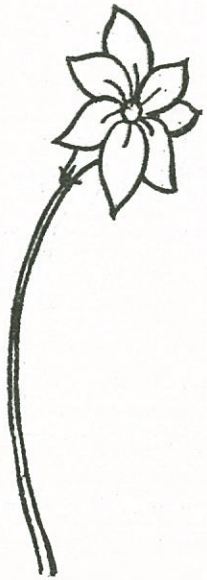

एक
1

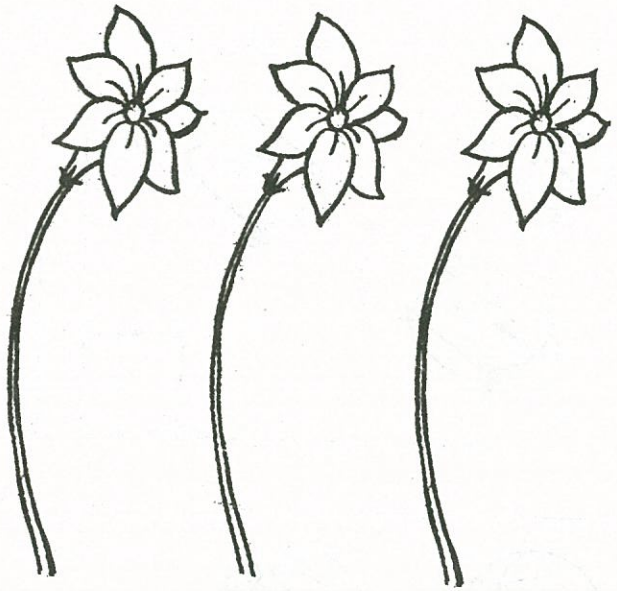

यह तीन है।

तीन
3

3 के समूह को टिक करें :-

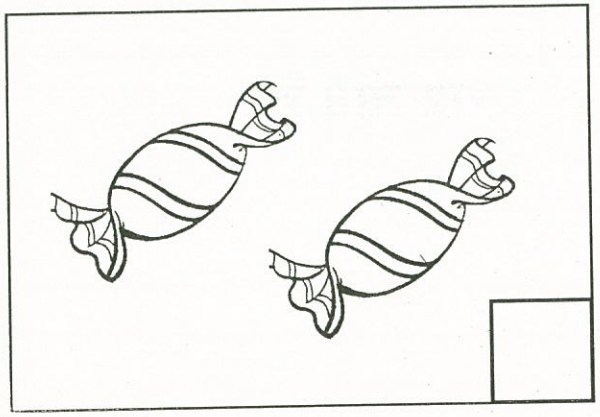

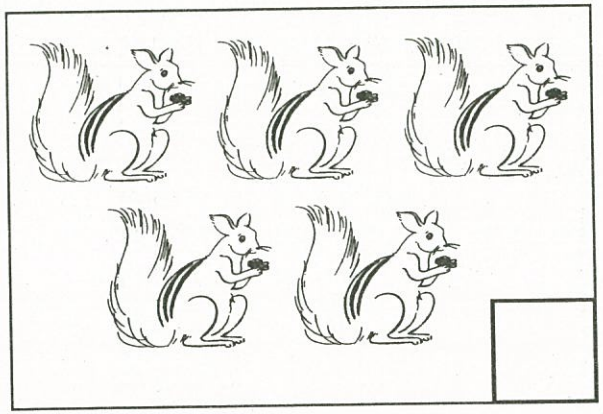

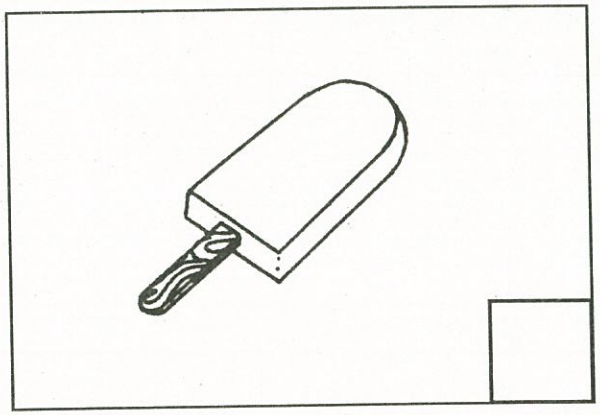

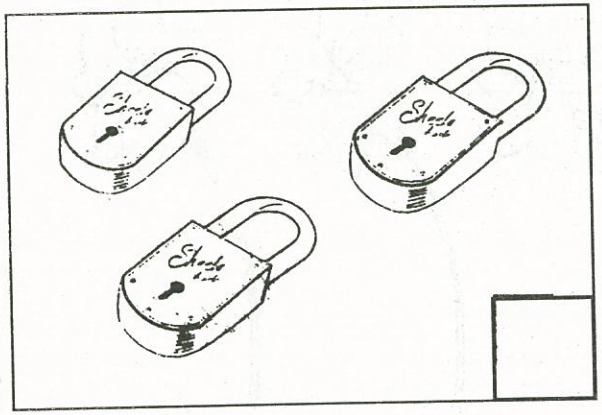

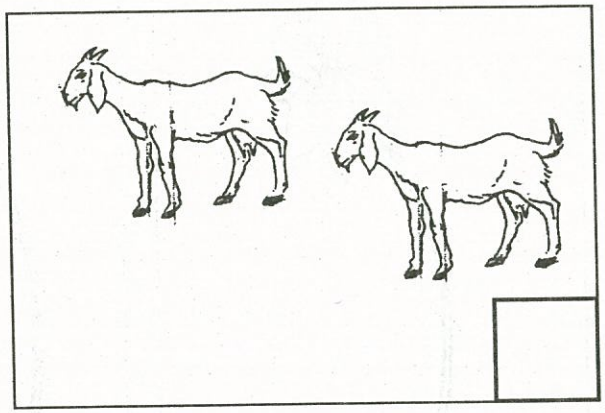

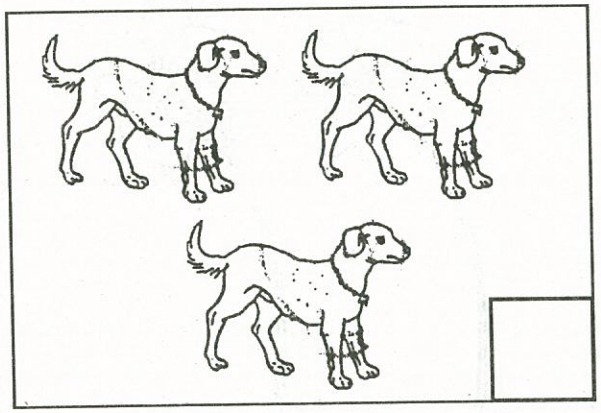

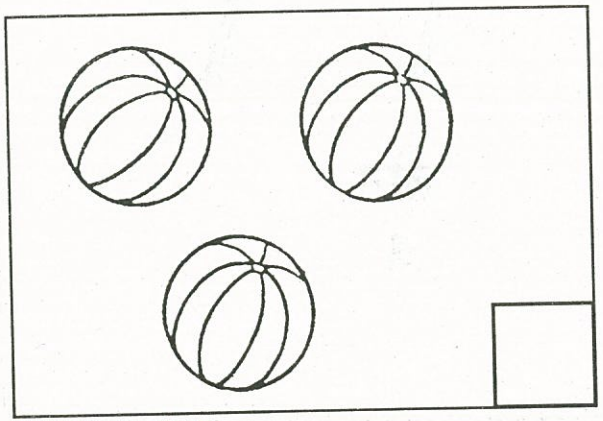

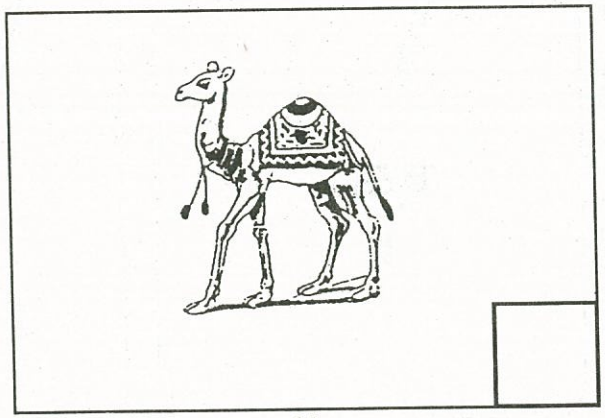

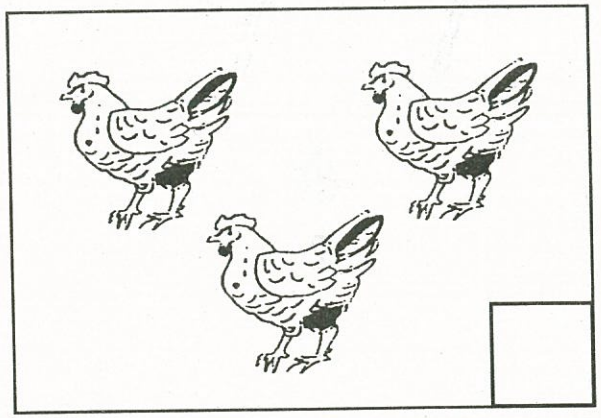

3 के समूह को टिक करें :-

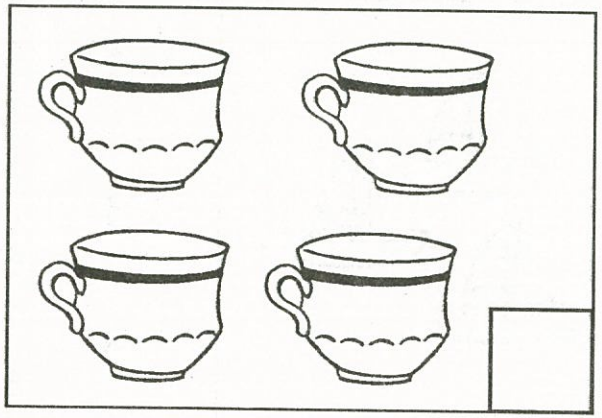

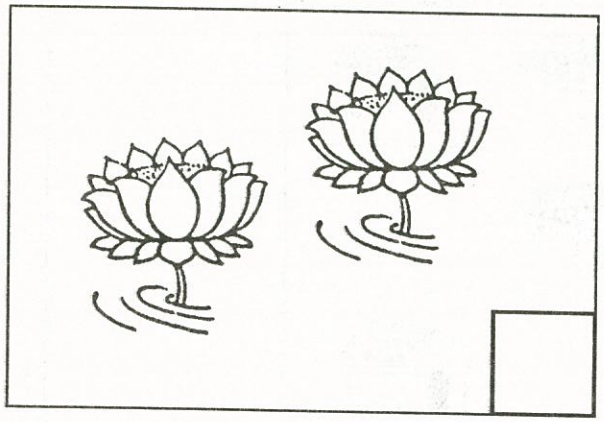

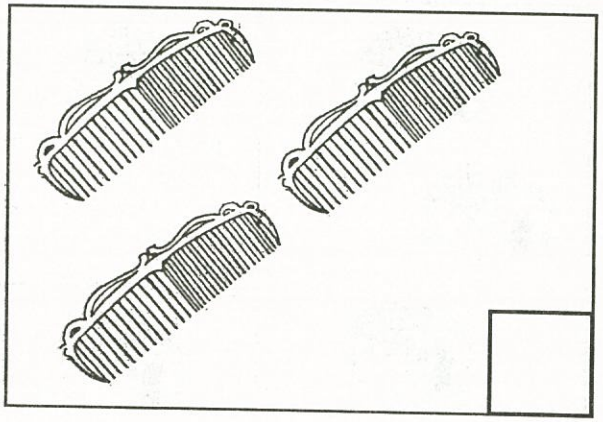

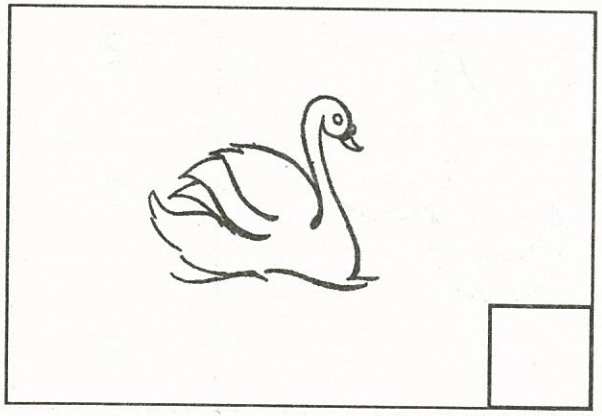

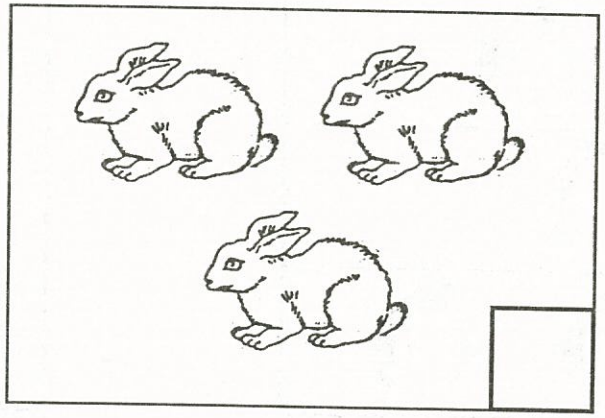

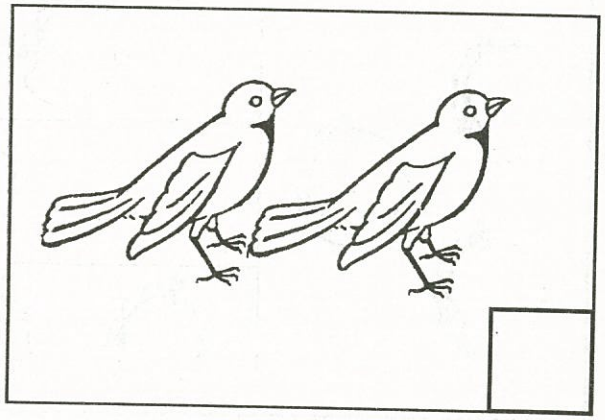

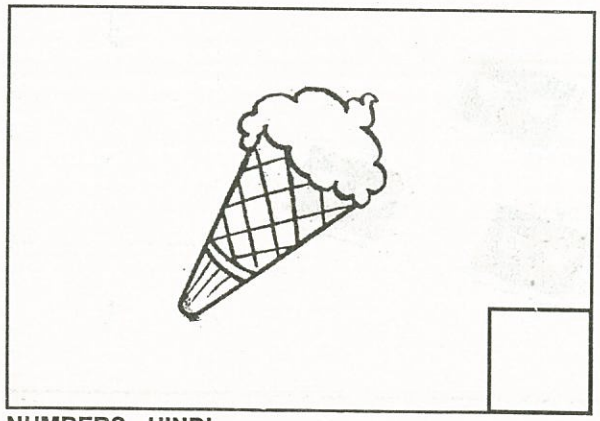

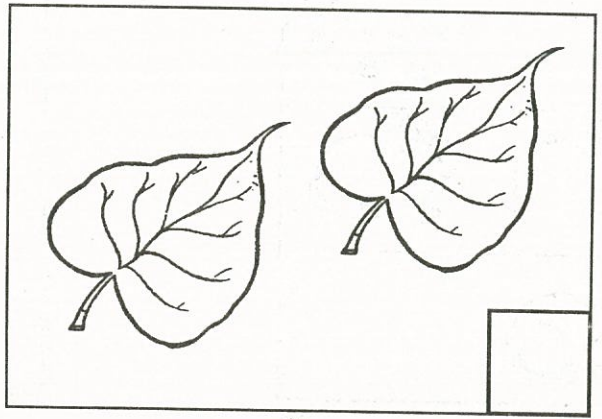

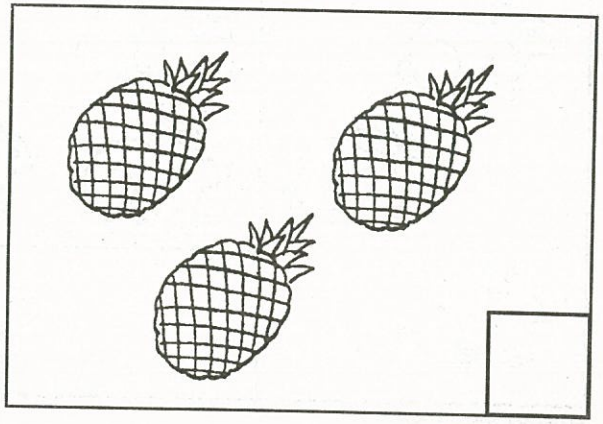

तीन को जोड़ें :-

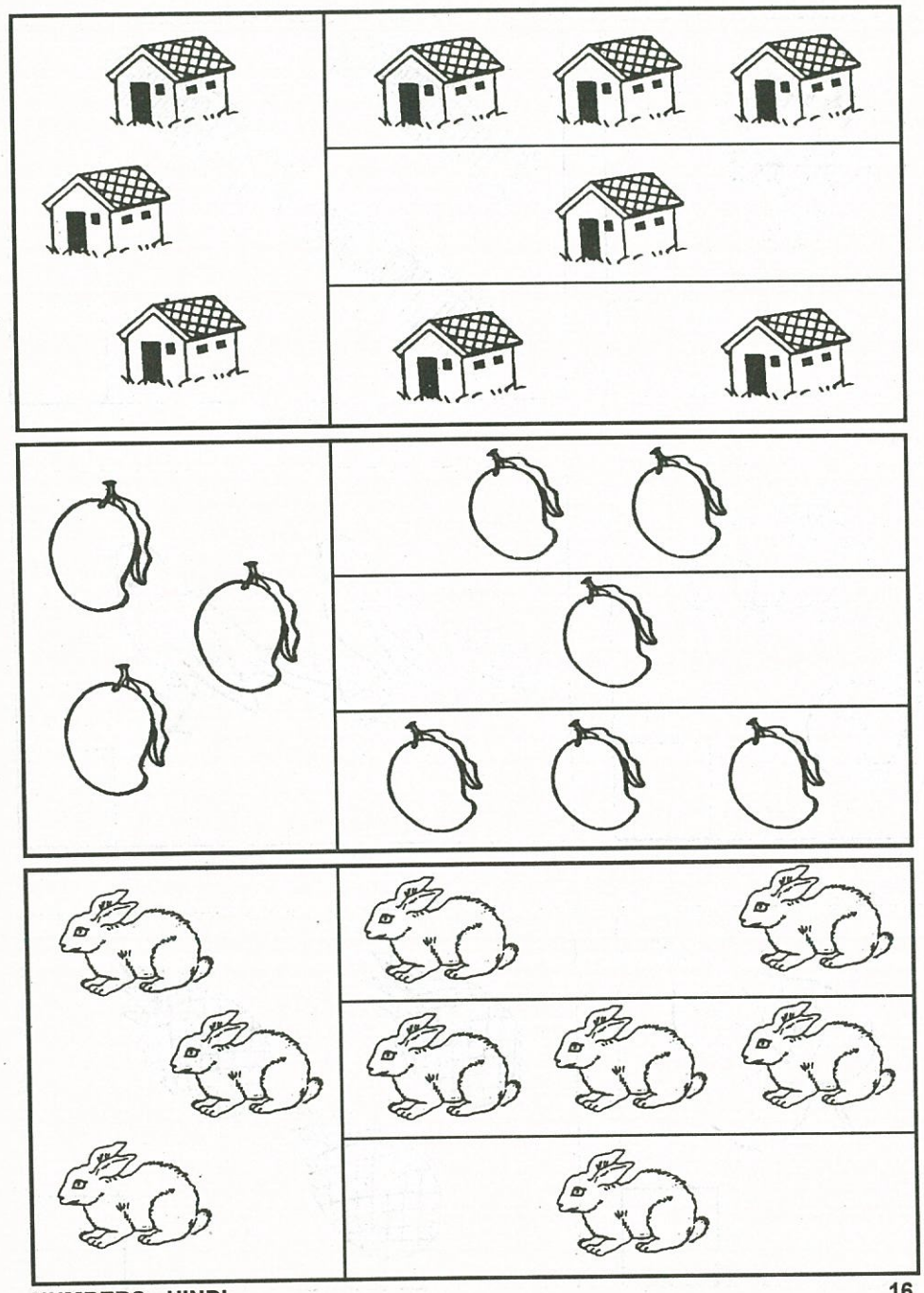

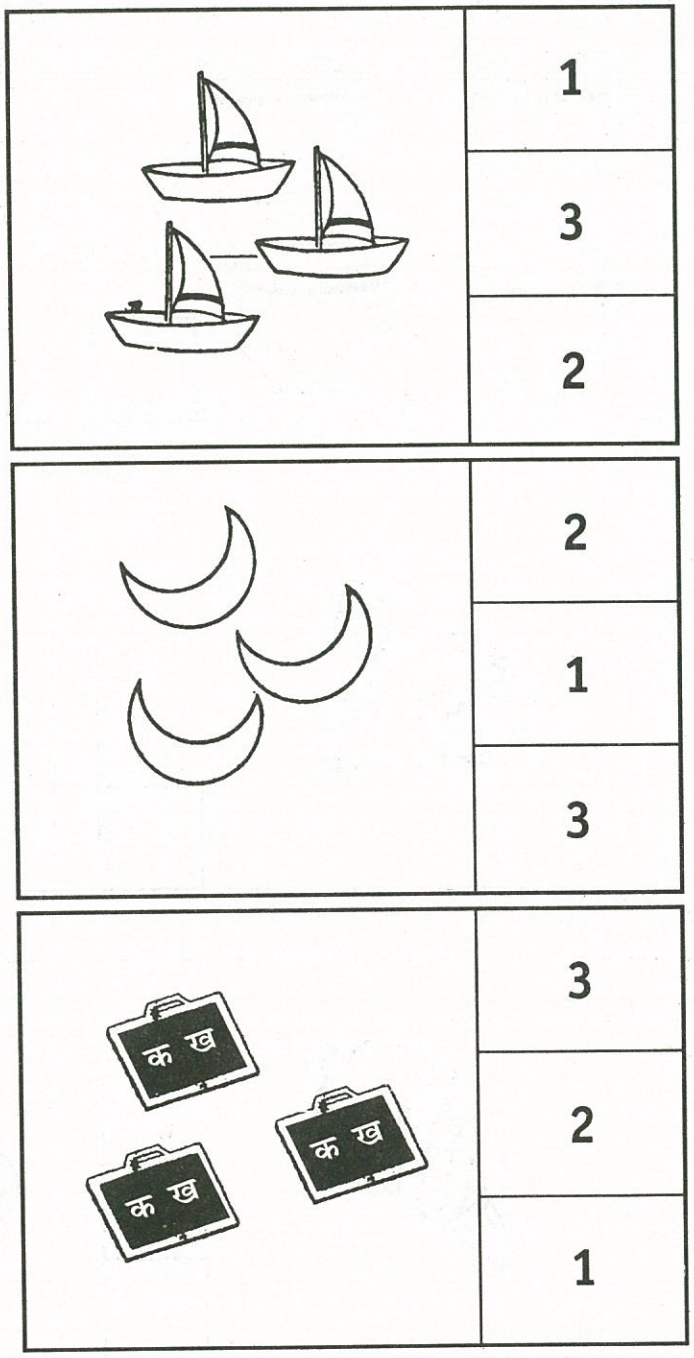

3 गिनें और लिखें :-

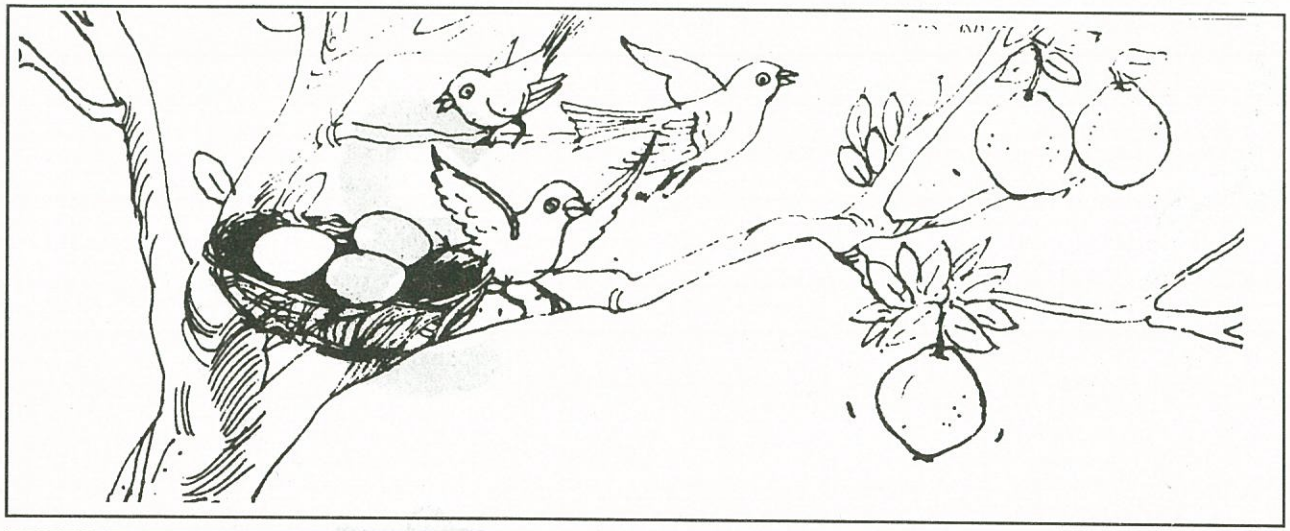

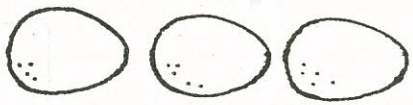

3

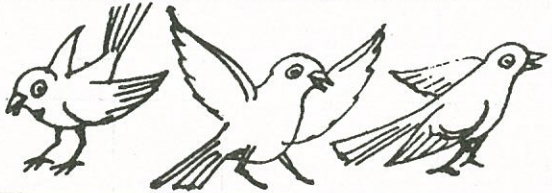

3

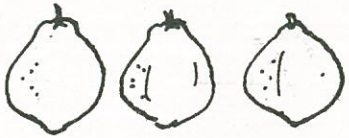

3

3

तीन

3	3	3	3	3	3	3	3	3	3	3	3	3	3	3	3	3	3	3	3
3	3	3	3	3	3	3	3	3	3	3	3	3	3	3	3	3	3	3	3

3 बोलें और लिखें :-

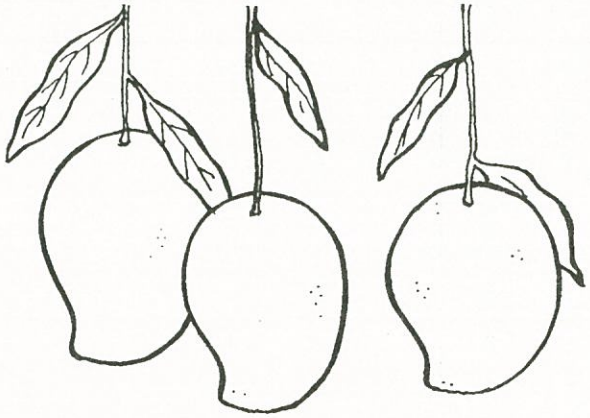

3

तीन

3	3	3	3	3	3	3	3	3	3	3	3	3	3	3	3	3

गिनें और लिखें :-

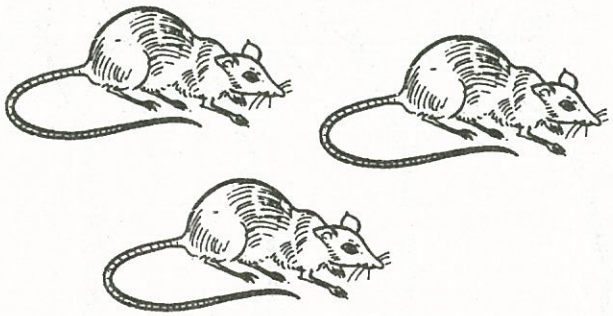

3

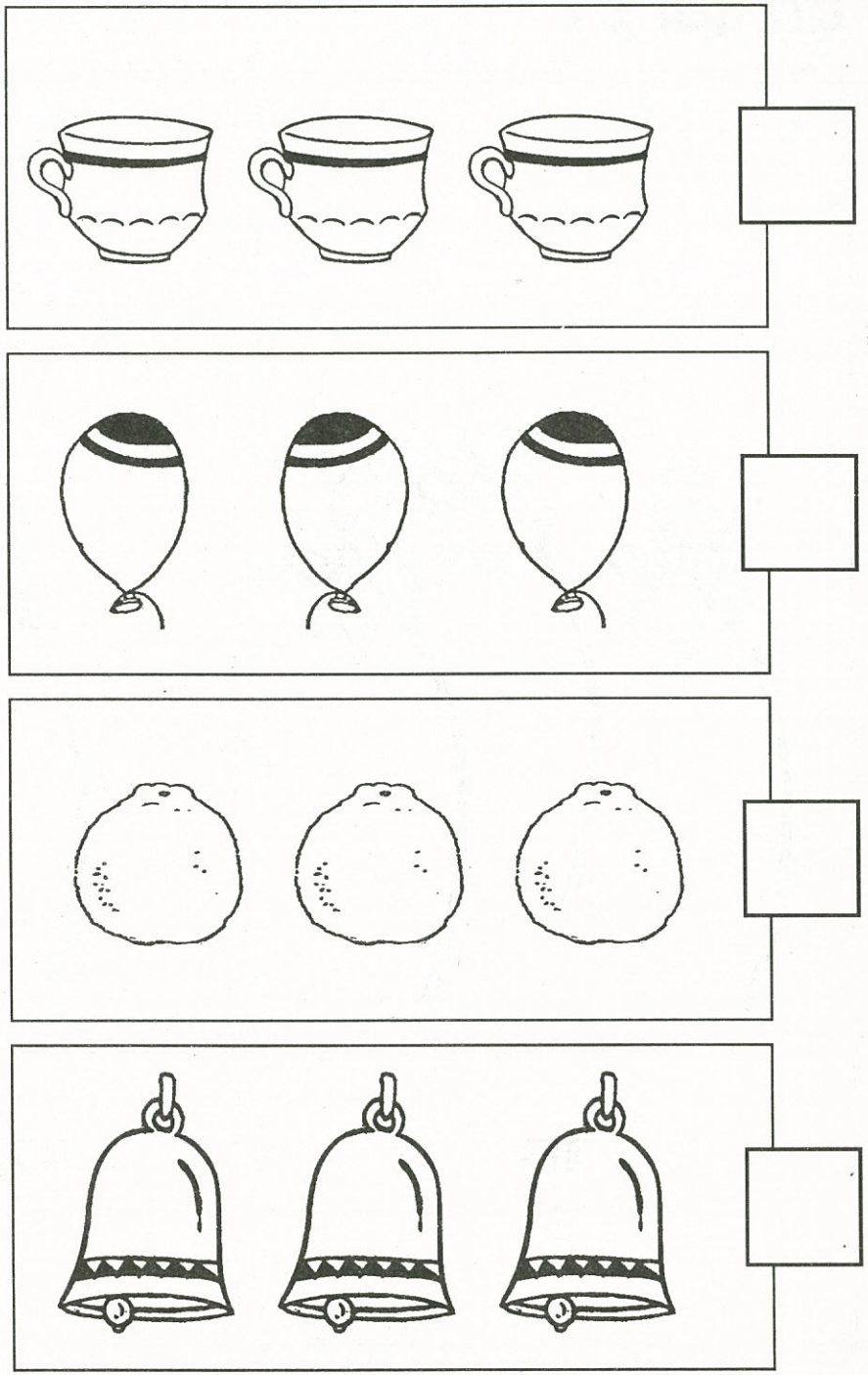

चार क्या है ?

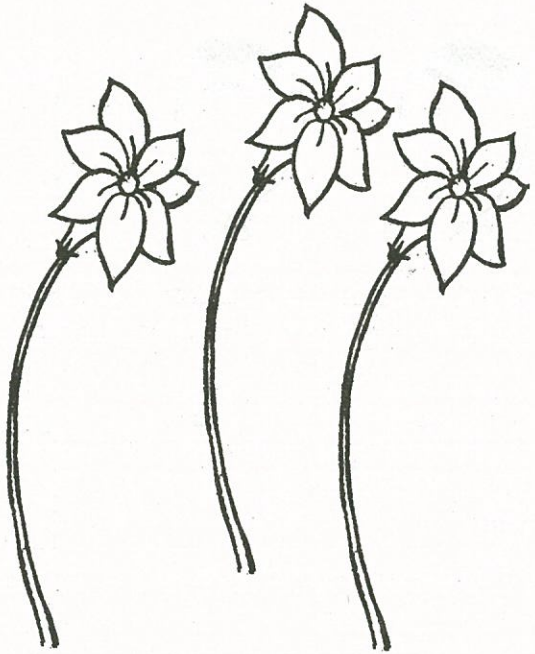

तीन
3

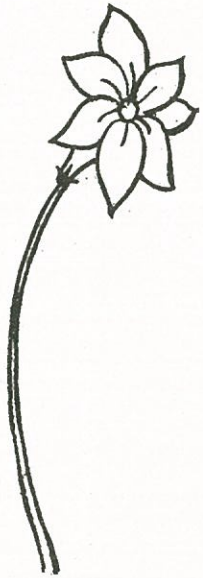

एक
1

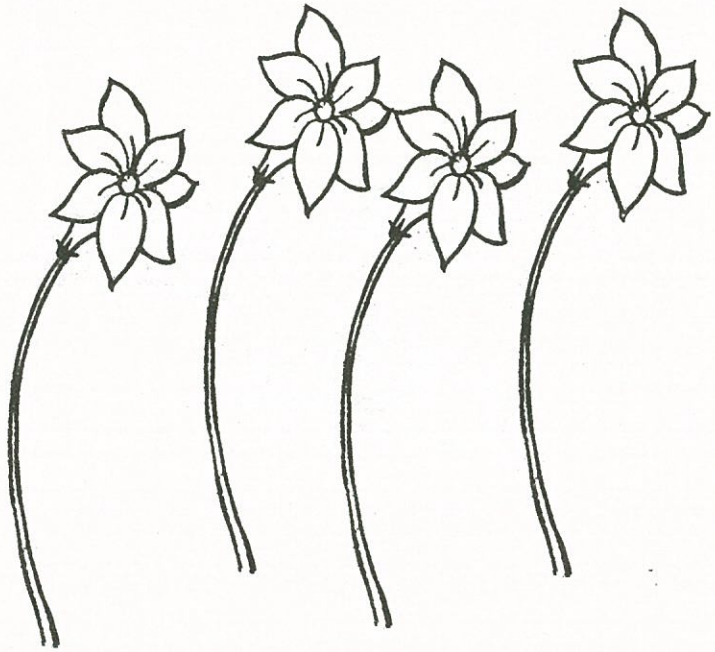

यह चार है।

चार
4

4 के समूह को टिक करें :-

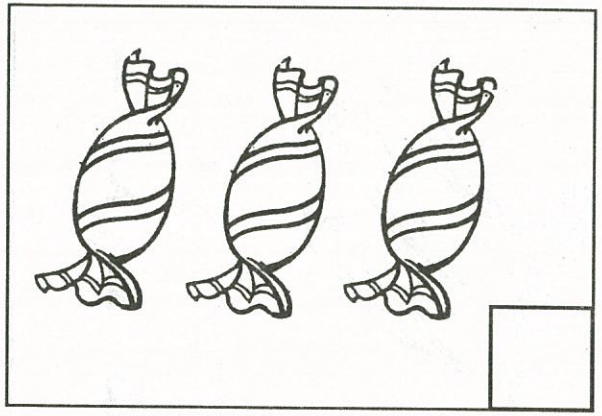

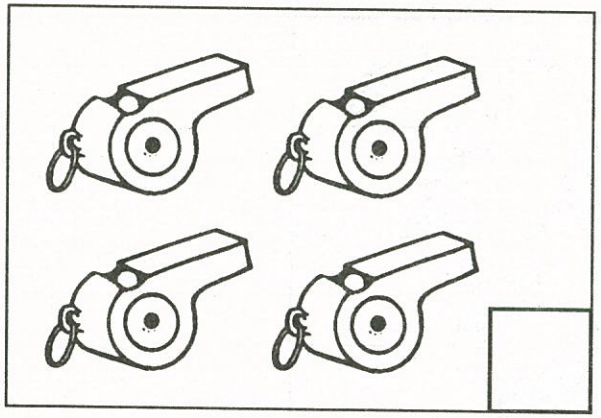

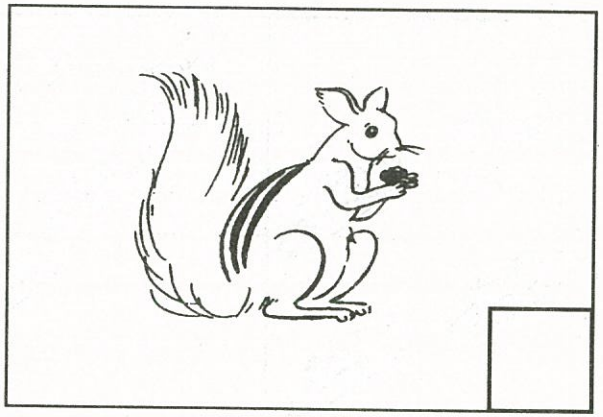

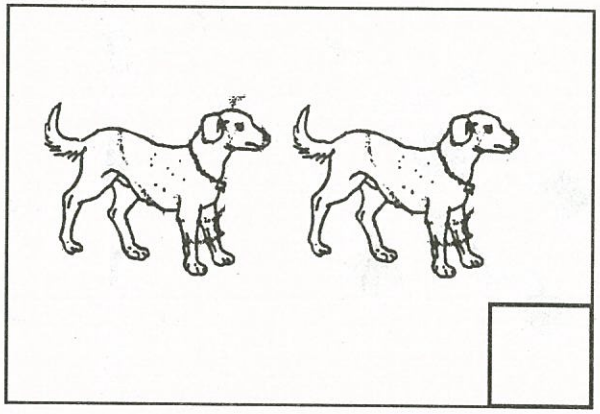

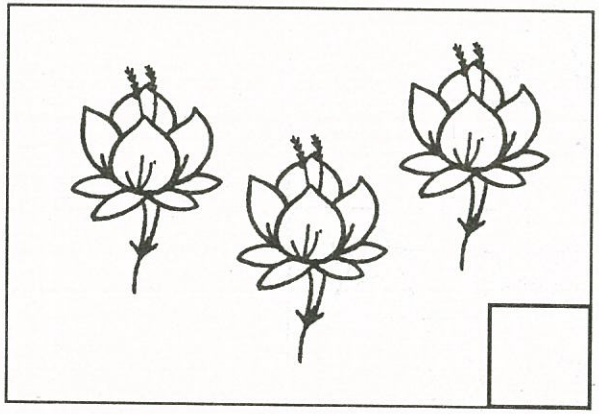

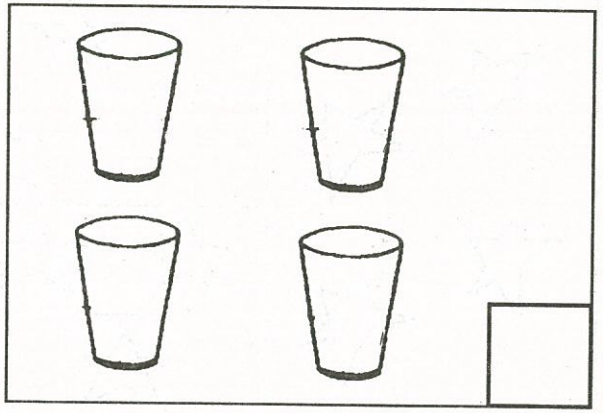

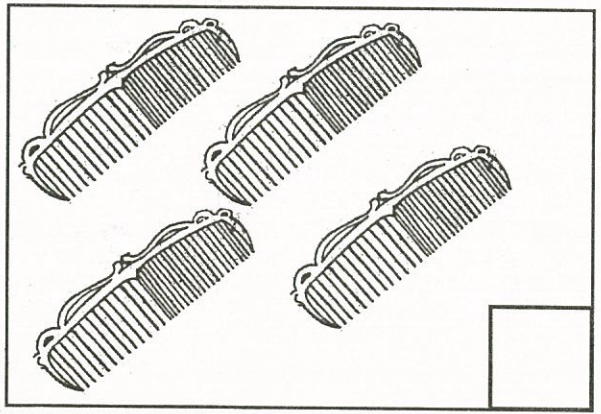

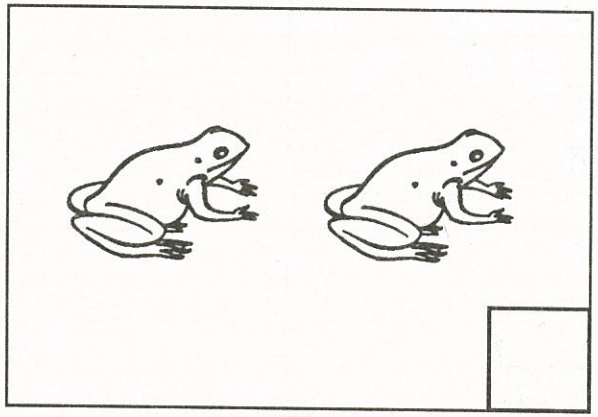

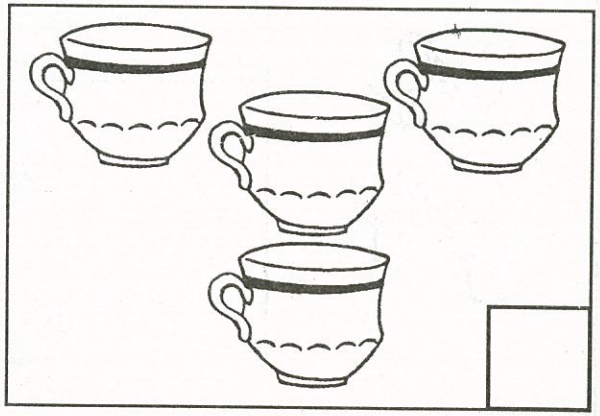

चार को जोड़ें :-

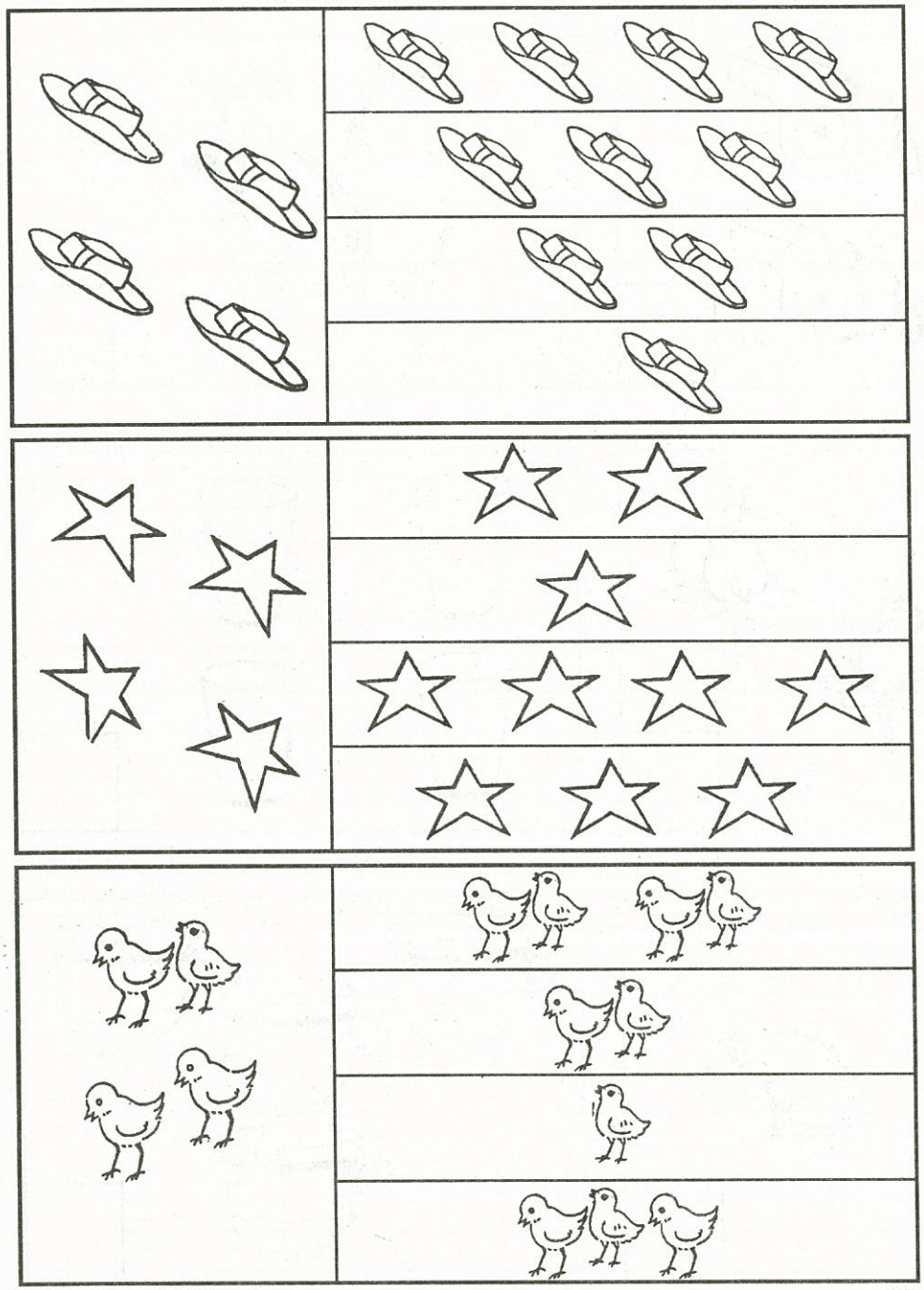

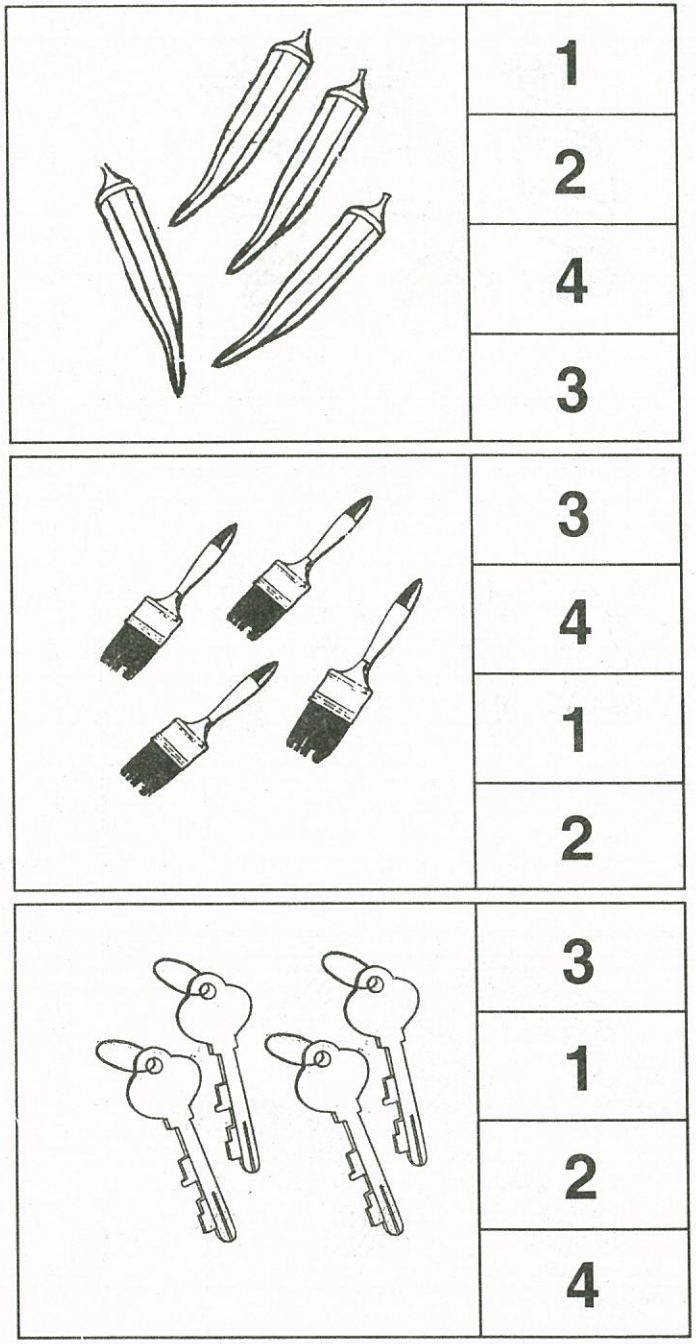

4 गिनें और लिखें :-

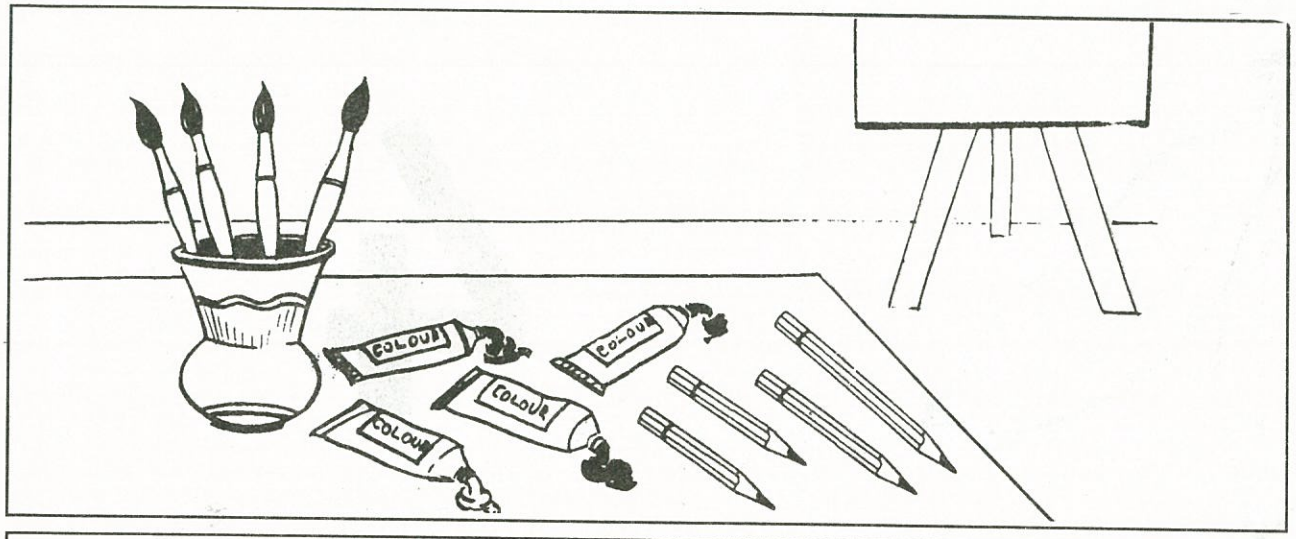

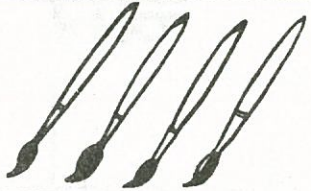

4

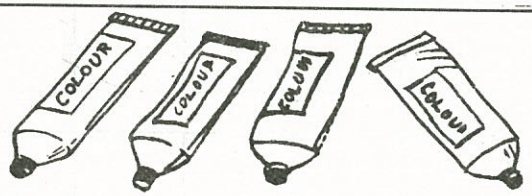

4

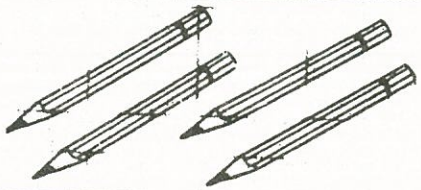

4

4

चार

4	4	4	4	4	4	4	4	4	4	4	4	4	4	4	4	4	4	4	4	4
4	4	4	4	4	4	4	4	4	4	4	4	4	4	4	4	4	4	4	4	4

4 बोलें और लिखें :-

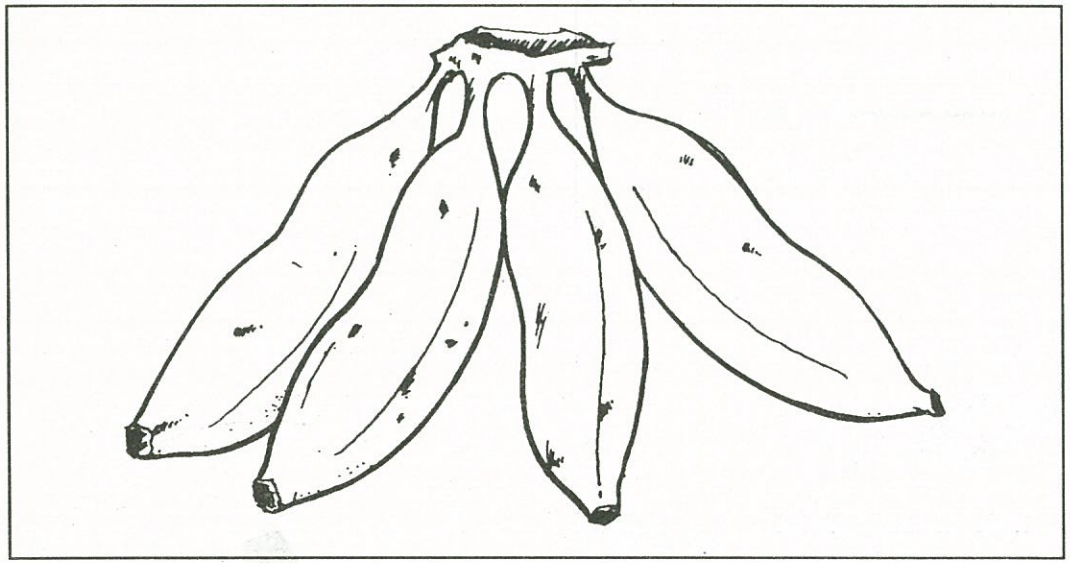

4

चार

4	4	4	4	4	4	4	4	4	4	4	4	4	4	4	4	4

पांच क्या है ?

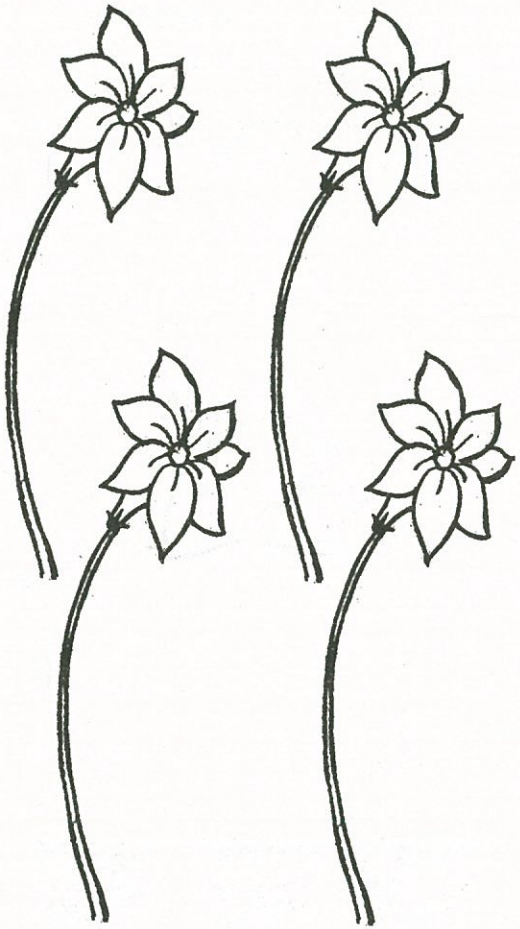

चार
4

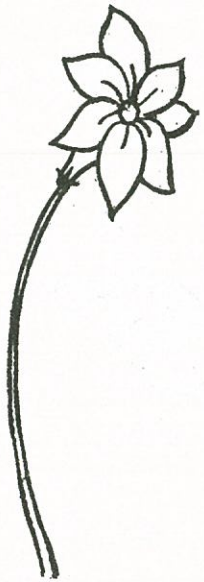

एक
1

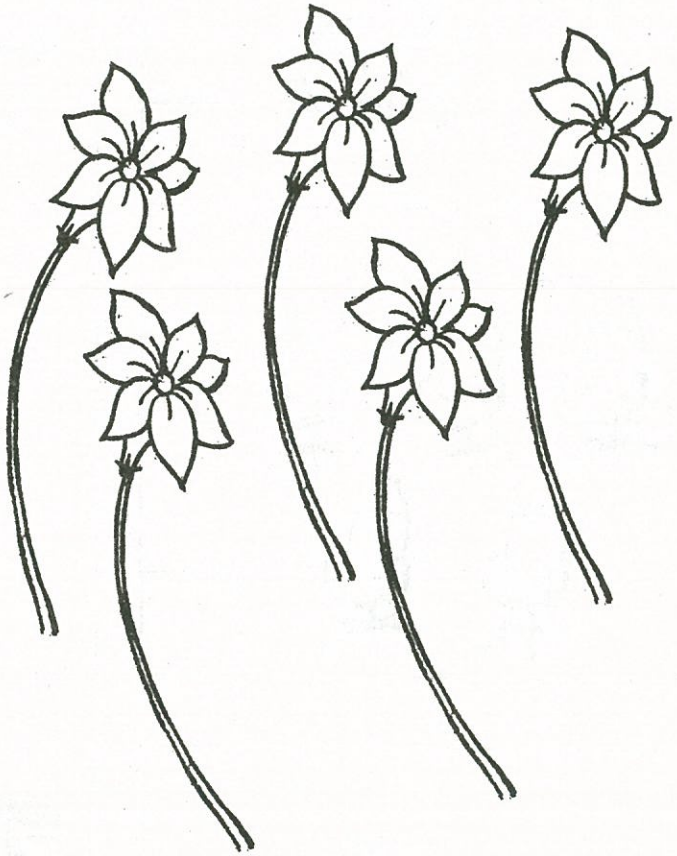

यह पांच है।

पांच
5

5 के समूह को टिक करें :-

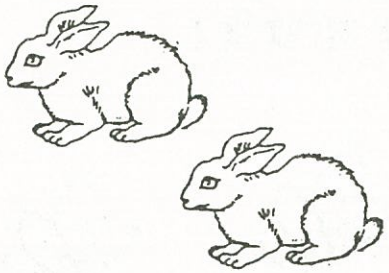

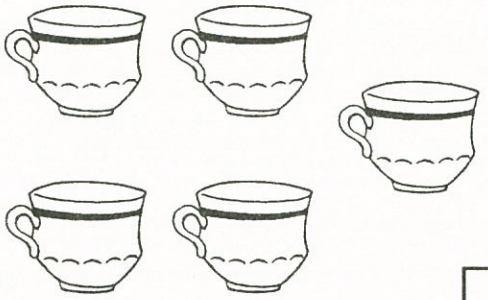

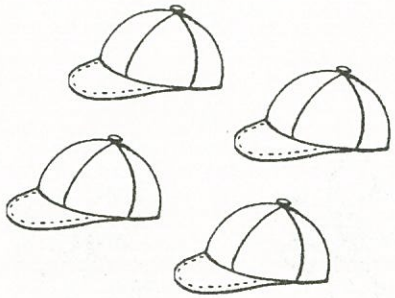

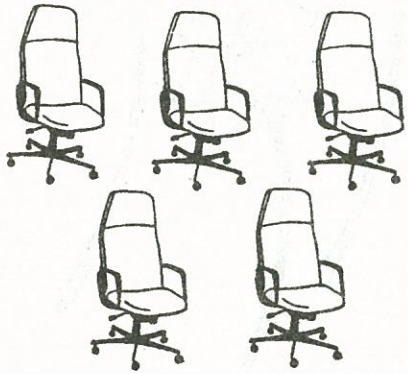

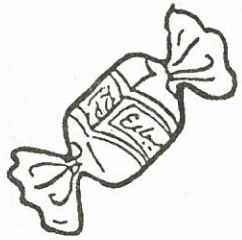

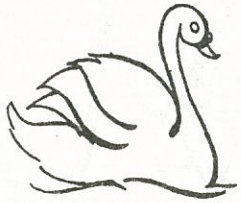

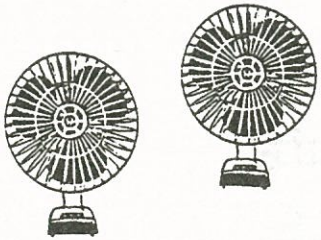

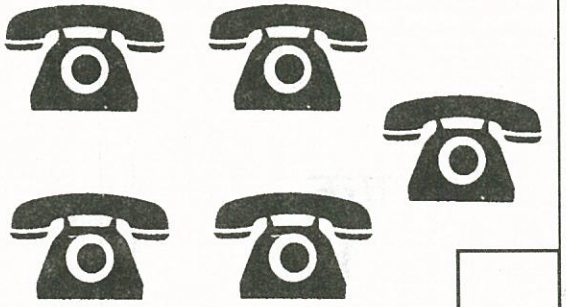

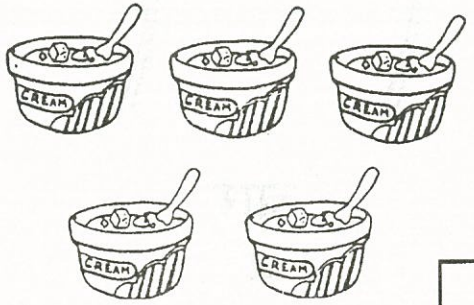

पांच को जोड़ें :-

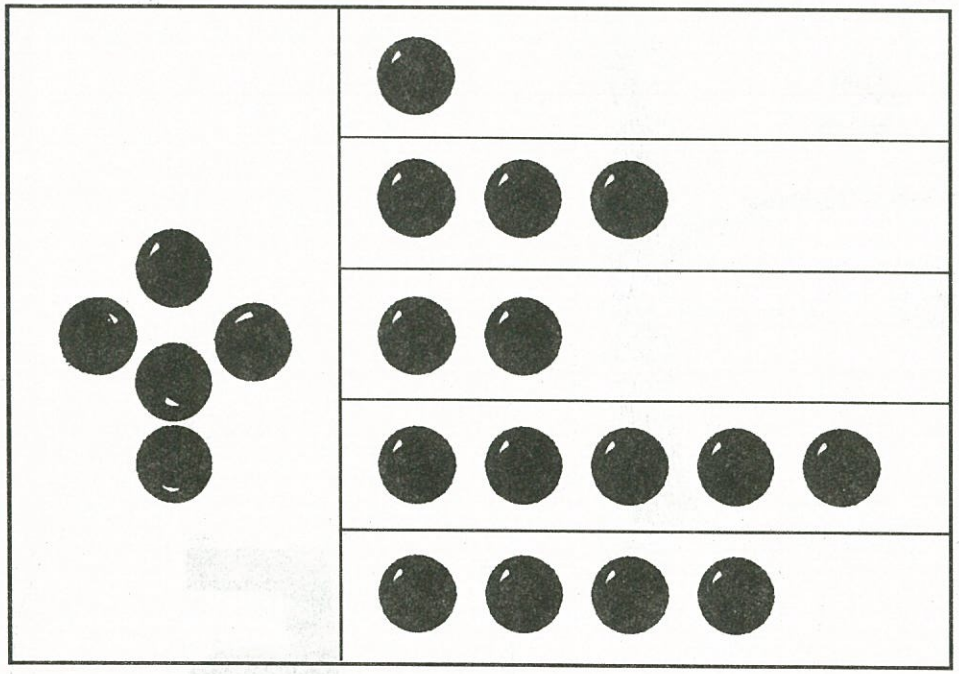

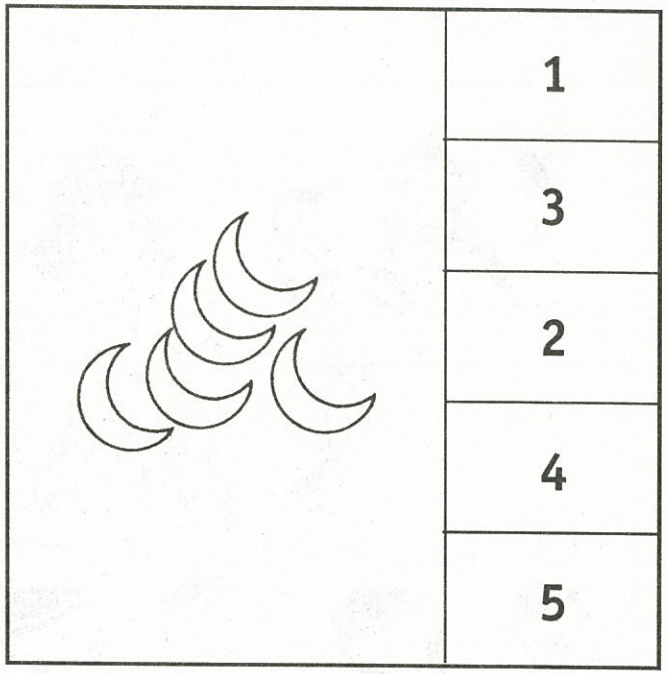

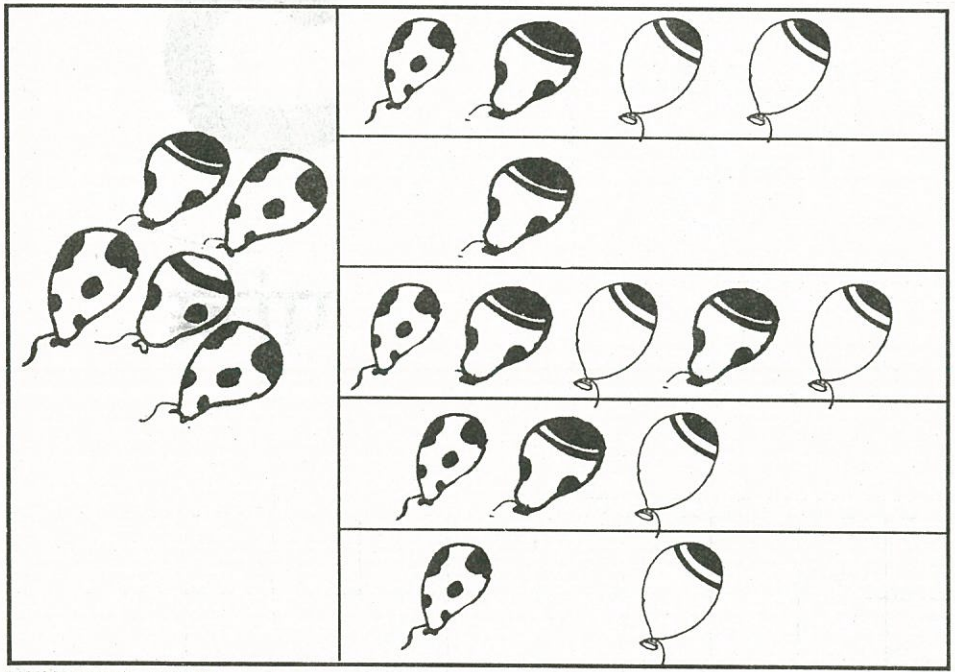

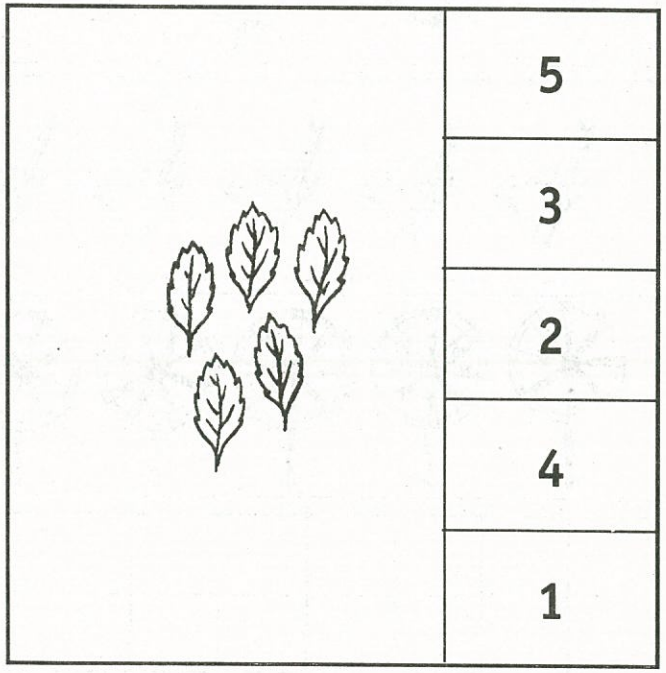

5 गिनें और लिखें :-

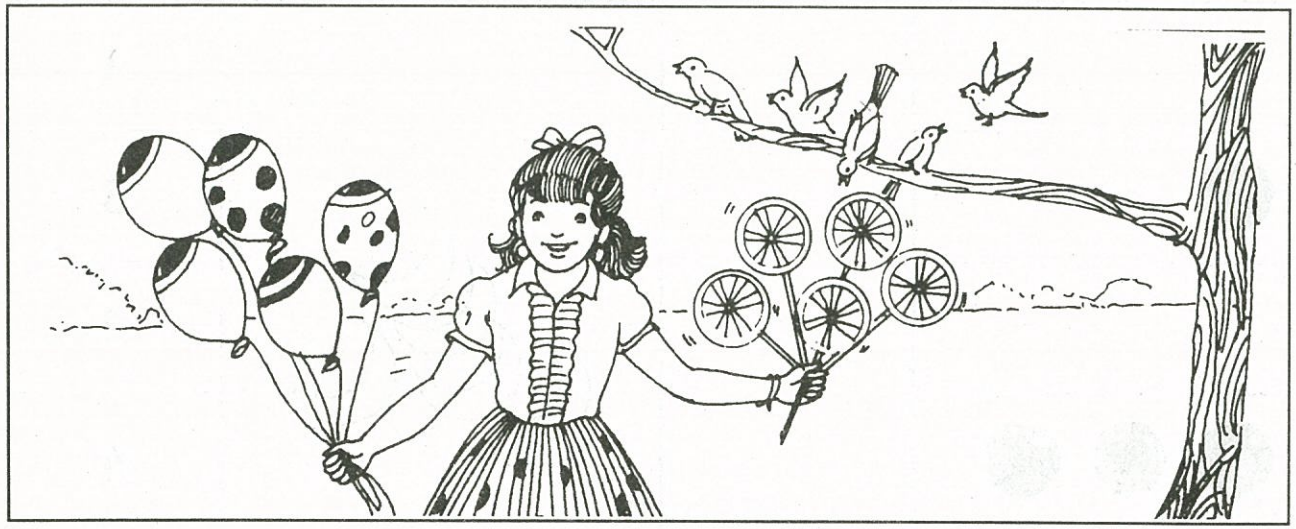

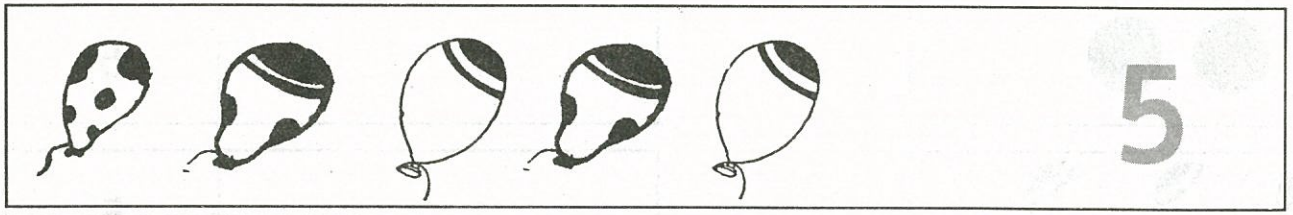

5

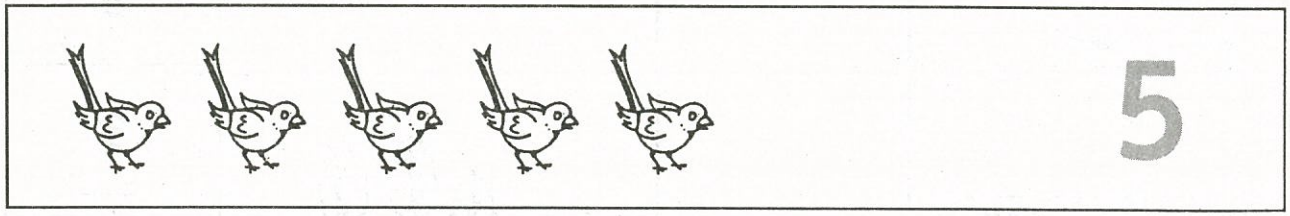

5

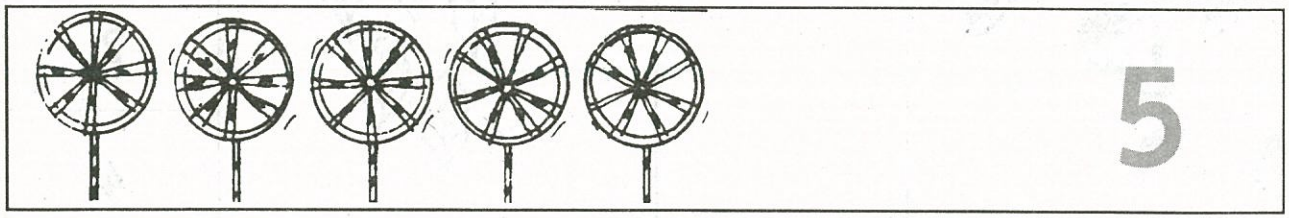

5

5

पांच

5	5	5	5	5	5	5	5	5	5	5	5	5	5	5	5	5	5	5	5	5
5	5	5	5	5	5	5	5	5	5	5	5	5	5	5	5	5	5	5	5	5

5 बोलो और लिखो :-

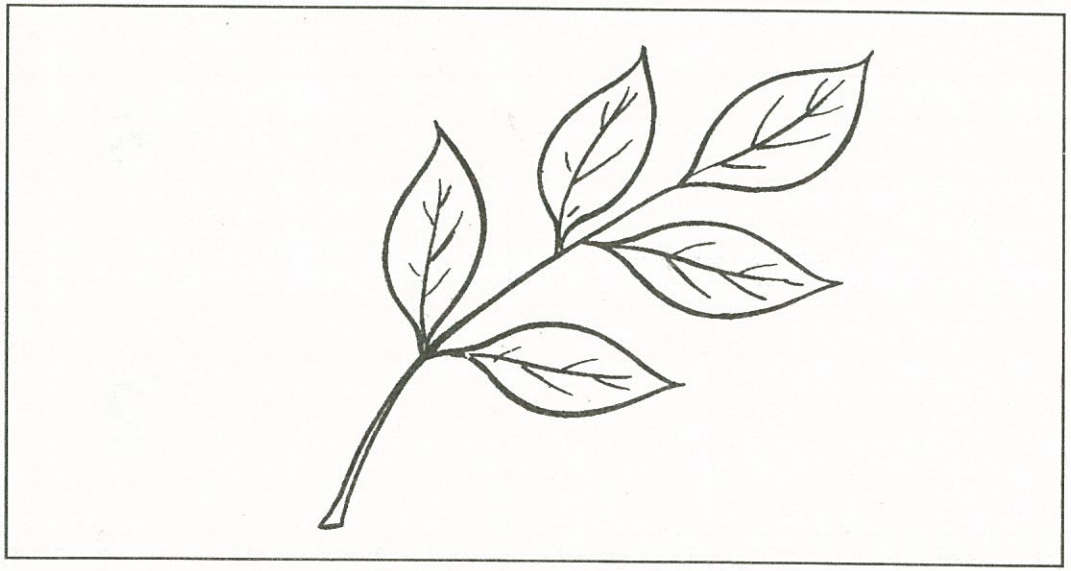

5

पांच

5	5	5	5	5	5	5	5	5	5	5	5	5	5	5	5	5

वस्तुओं को सही नम्बर से जोड़ें :-

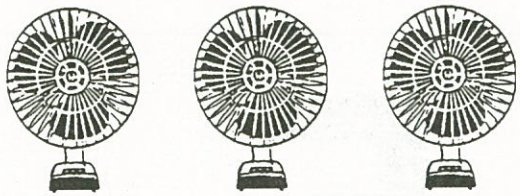

5

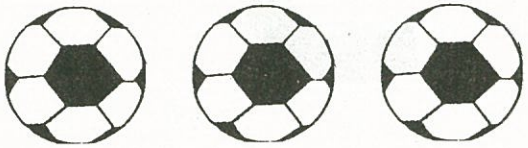

2

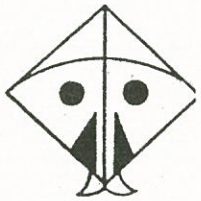

3

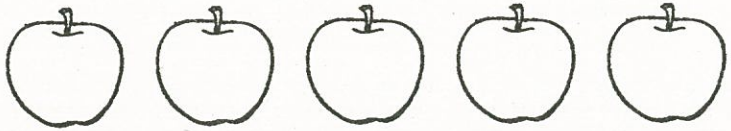

4

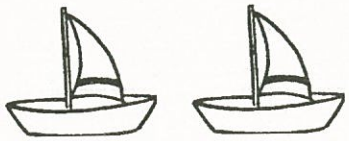

1

नम्बर को वस्तुओं से जोड़ें :-

2

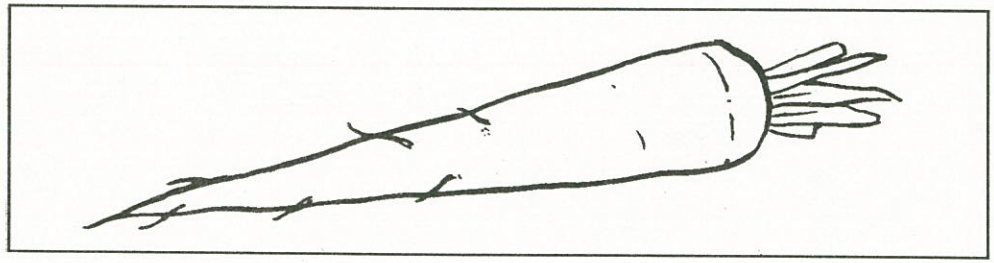

5

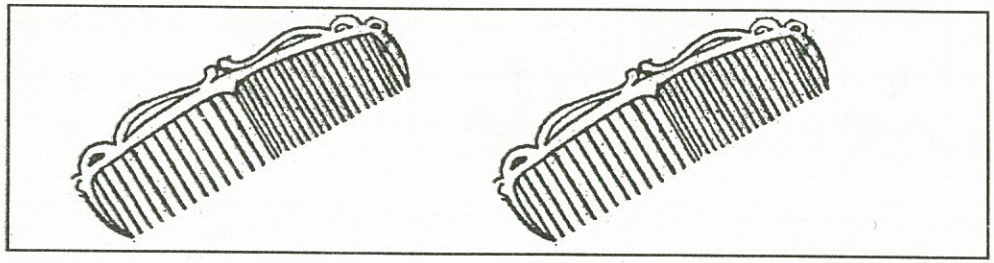

3

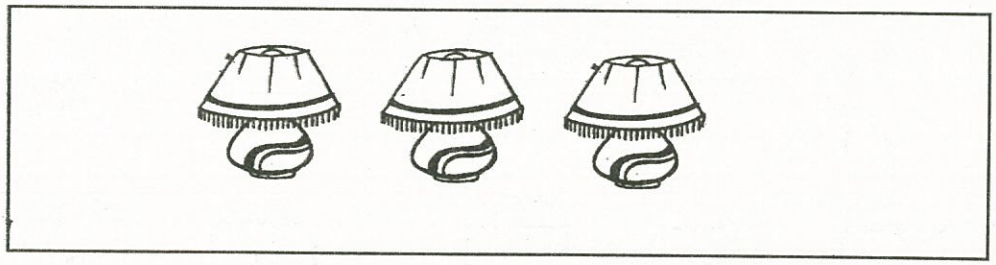

1

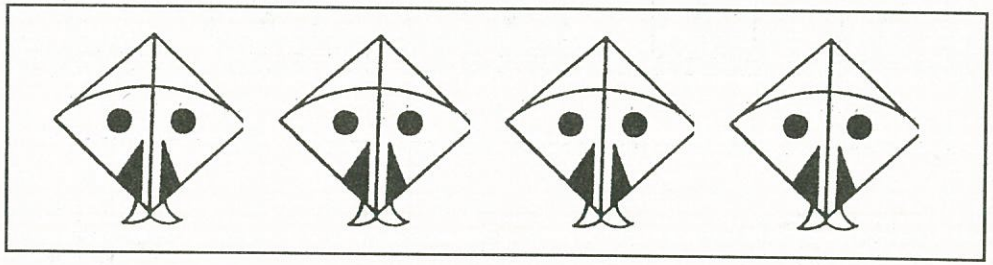

4

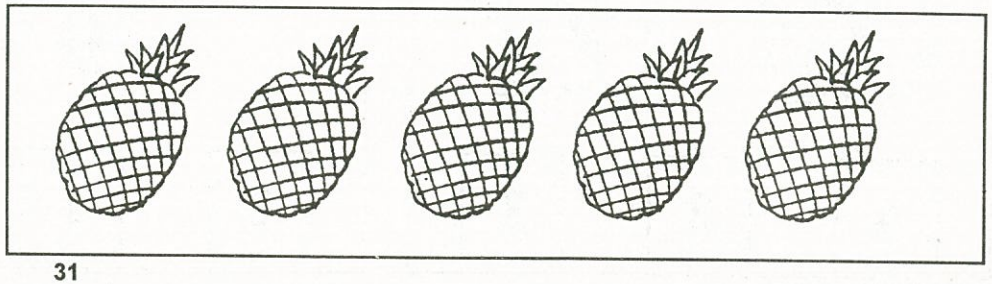

सही नम्बर पर गोला बनाएं :-

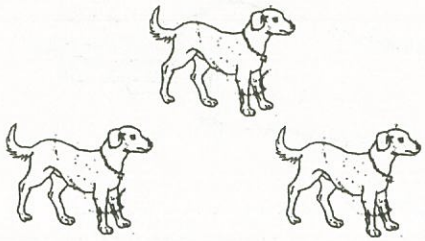

4 2 3

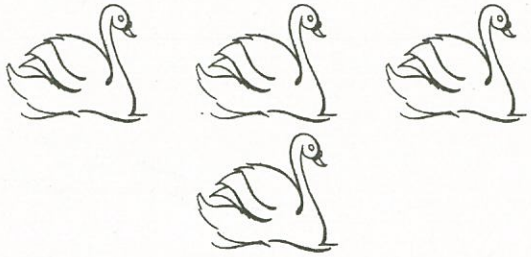

5 3 4

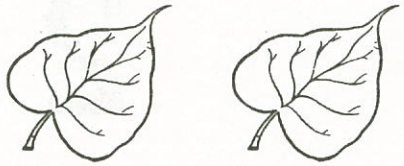

1 3 2

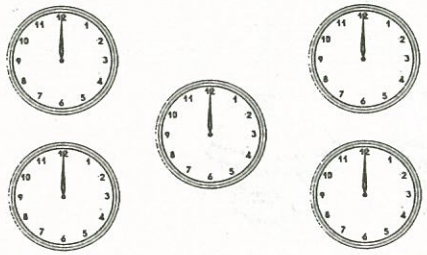

5 3 4

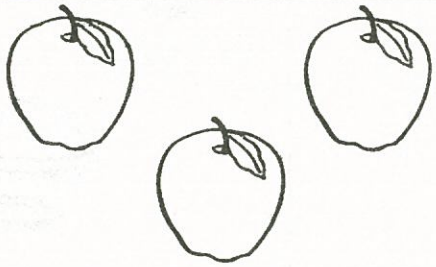

2 3 4

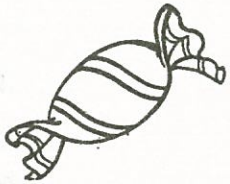

3 2 1

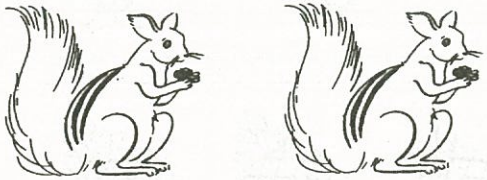

4 2 3

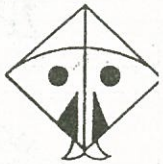

2 1 3

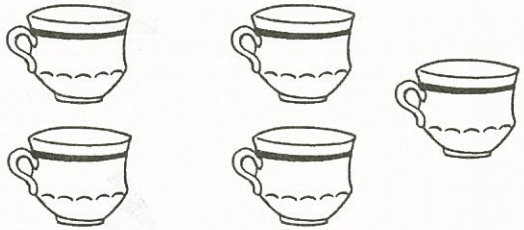

5 4 3

सही नम्बर पर गोला बनाएं :-

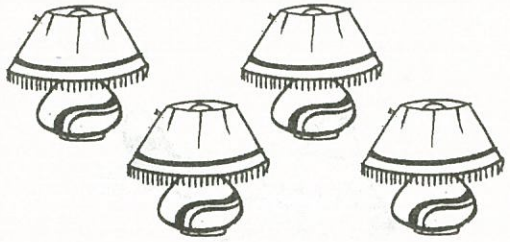

2 3 4

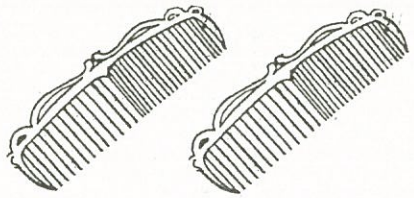

3 2 1

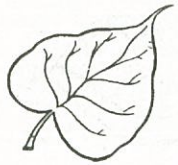

2 3 1

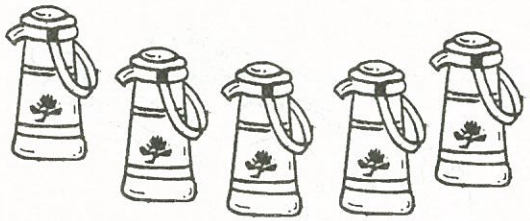

4 5 3

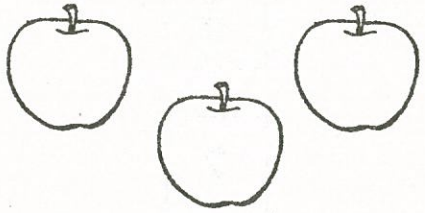

3 2 1

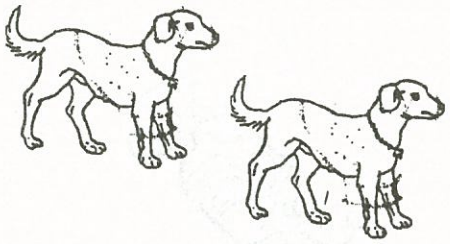

1 3 2

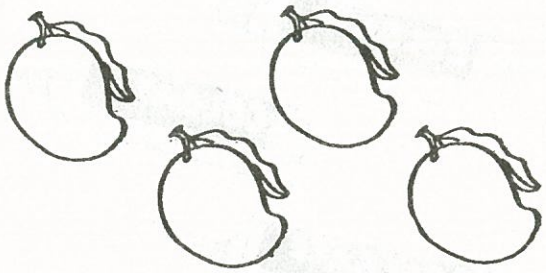

5 4 3

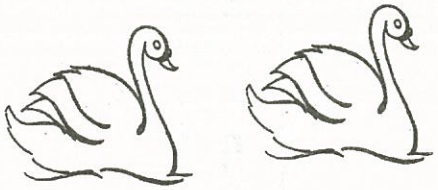

1 3 2

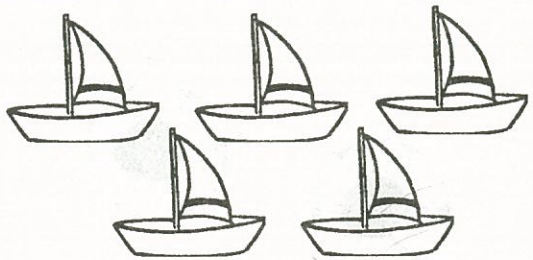

5 4 3

हर समूह को सही नम्बर से जोड़ें :-

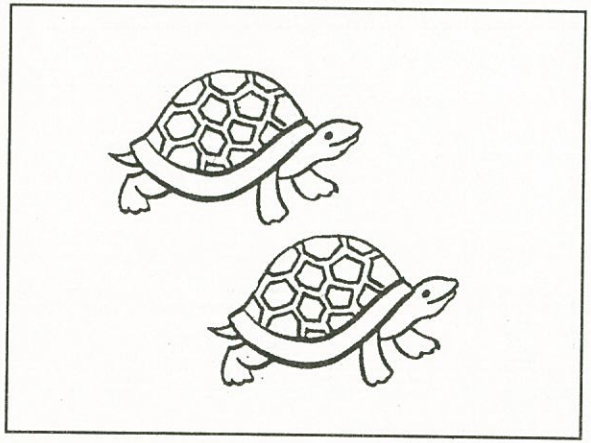

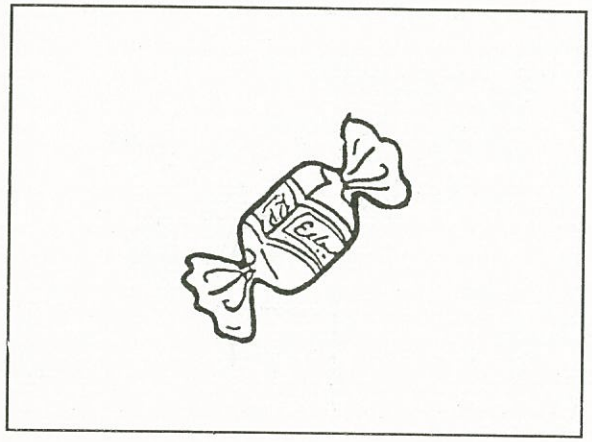

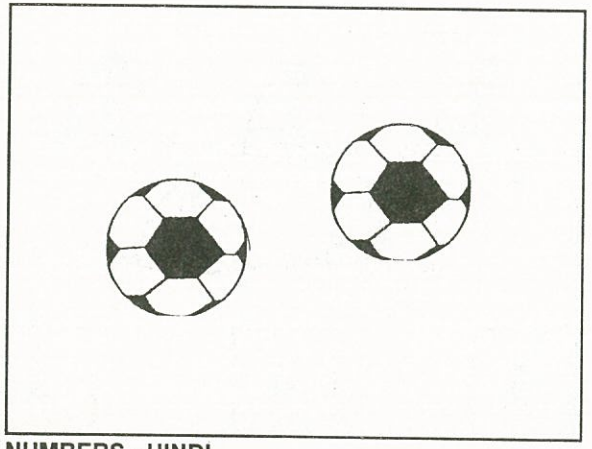

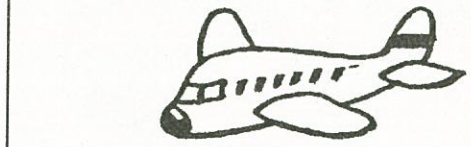

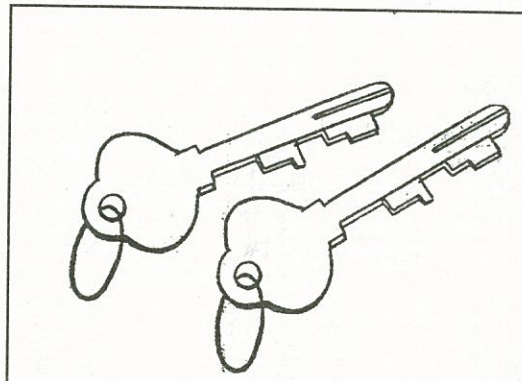

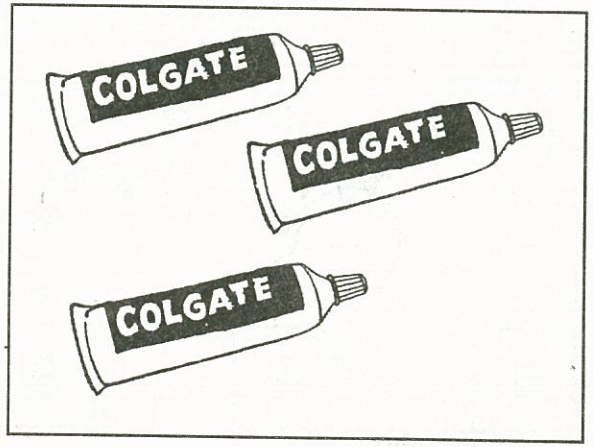

4

1

2

3

2

1

3

5

2

हर समूह को सही नम्बर से जोड़ें :-

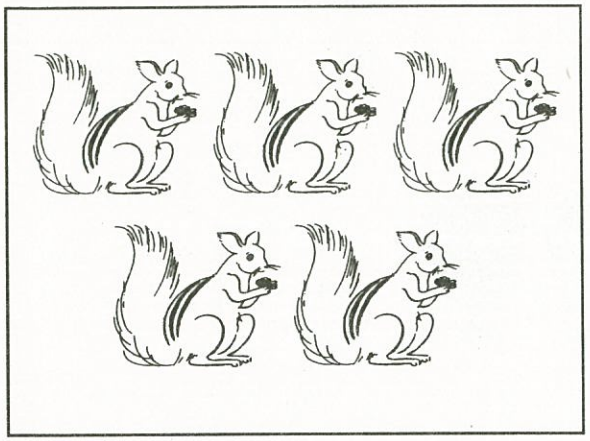

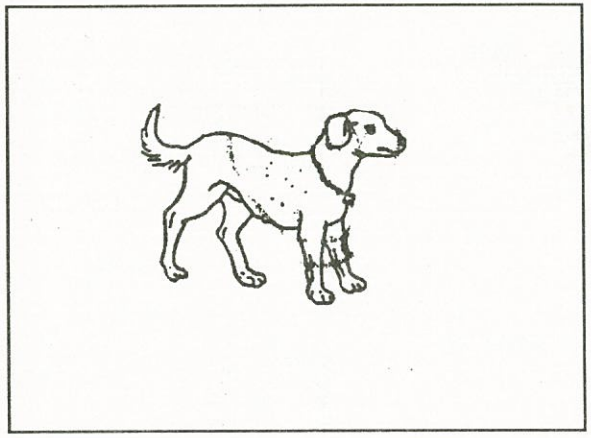

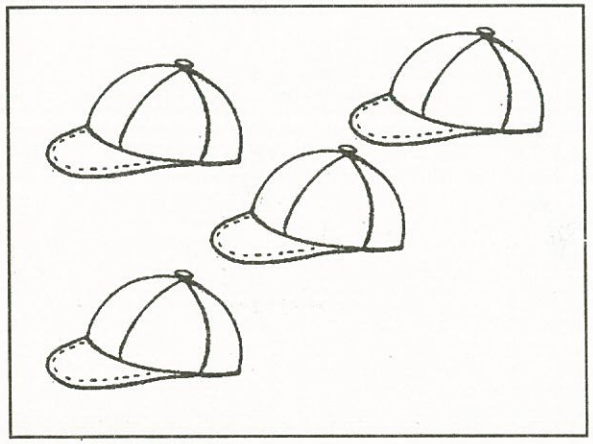

1

5

2

4

2

1

3

5

4

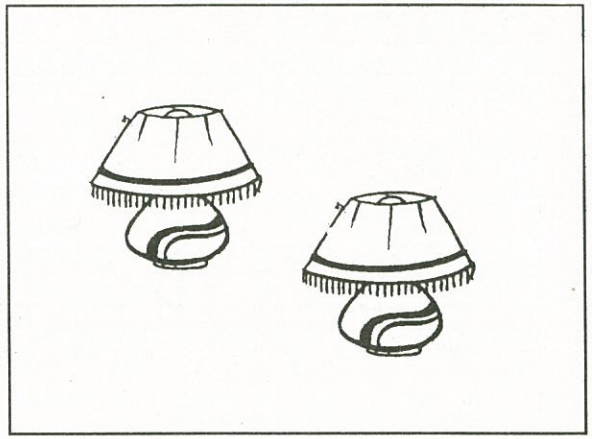

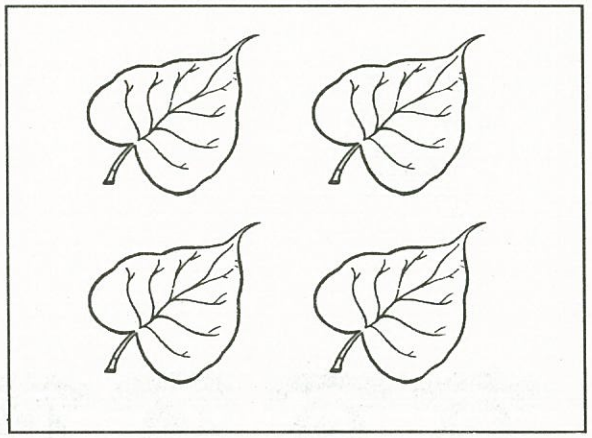

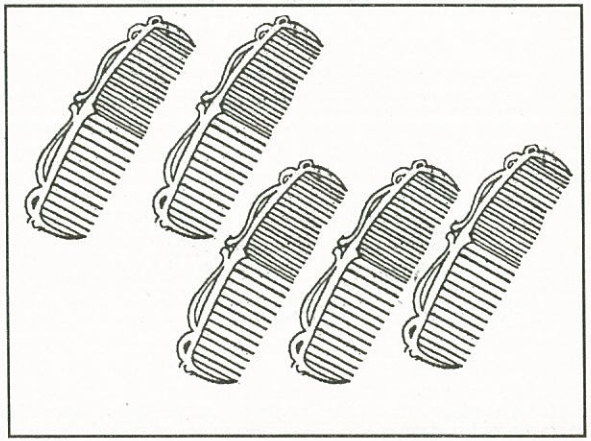

गिनें और लिखें :-

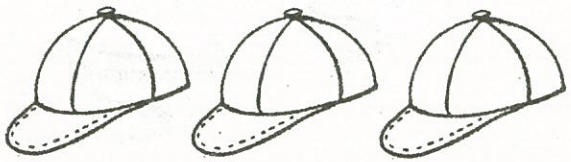

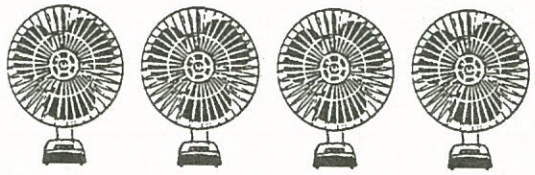

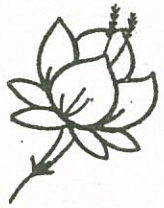

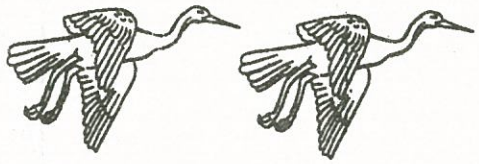

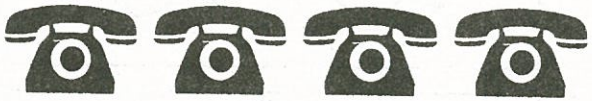

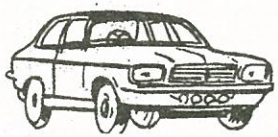

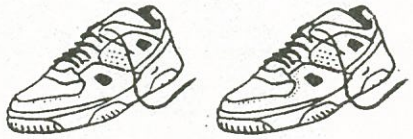

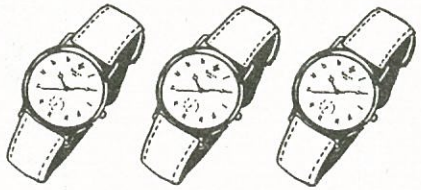

गिनें और लिखें :-

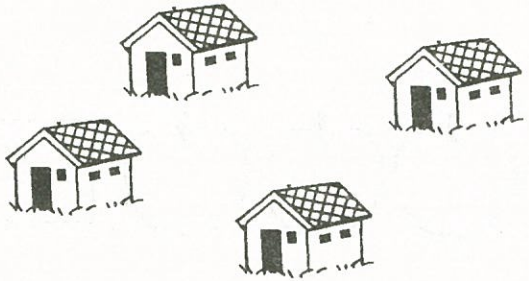

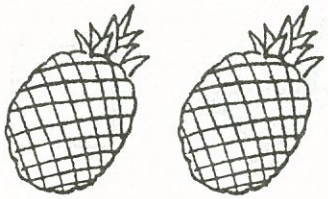

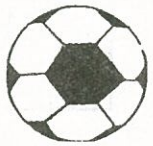

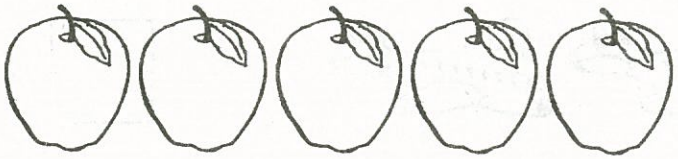

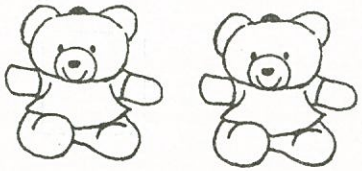

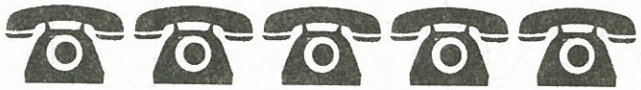

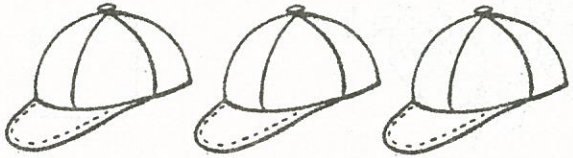

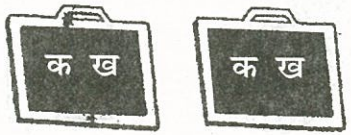

गिनें और लिखें :-

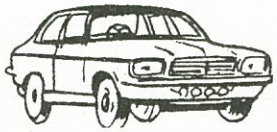

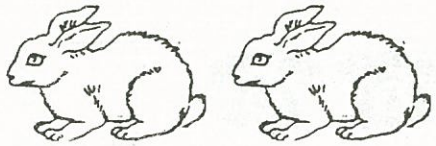

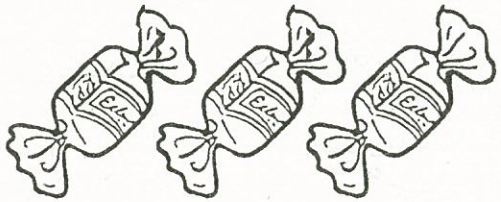

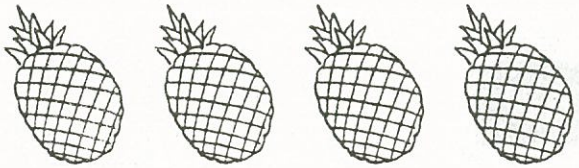

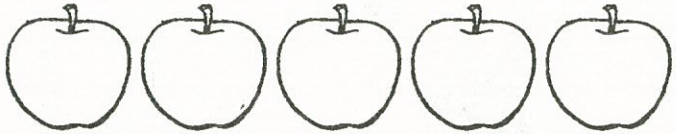

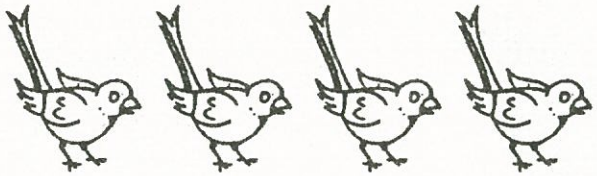

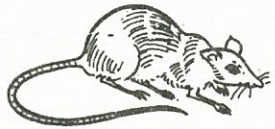

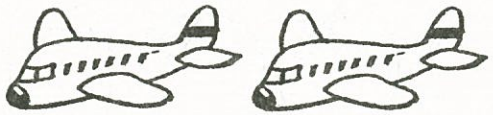

गिनें और लिखें :-

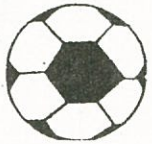	1																
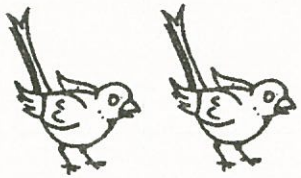	2																
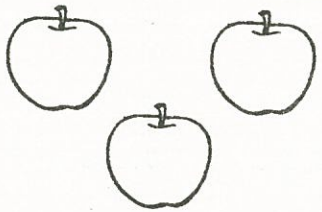	3																
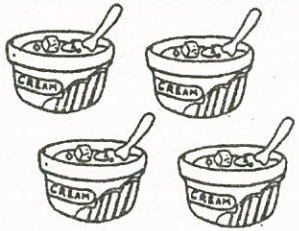	4																
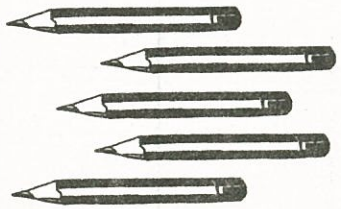	5																

नम्बरों की नकल करें :-

1	2	3	4	5

1	2	3	4	5

बोलें और लिखें :-

1																		

2																		

3																		

4																		

5																		

छः क्या है ?

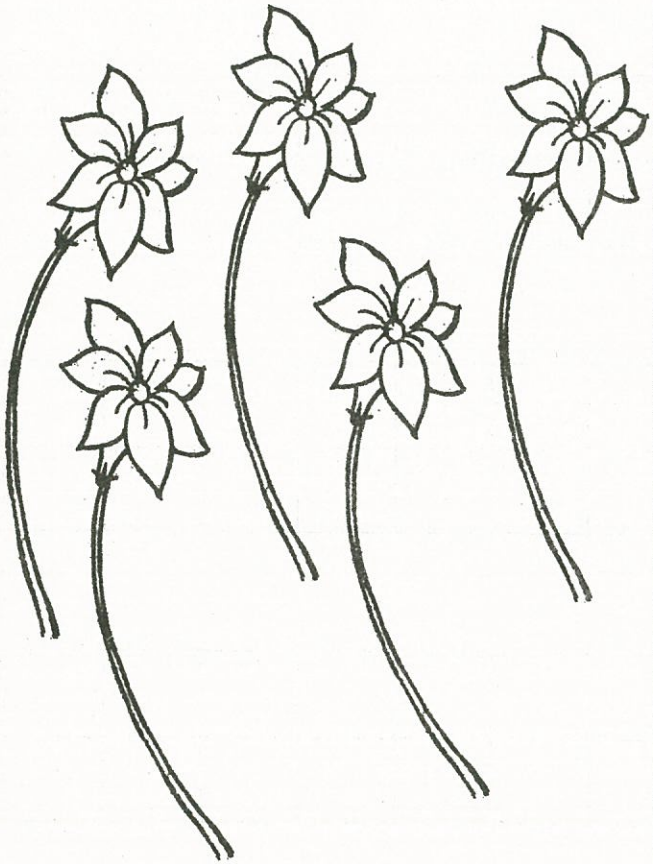

पांच
5

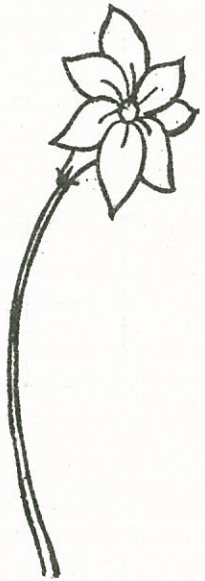

एक
1

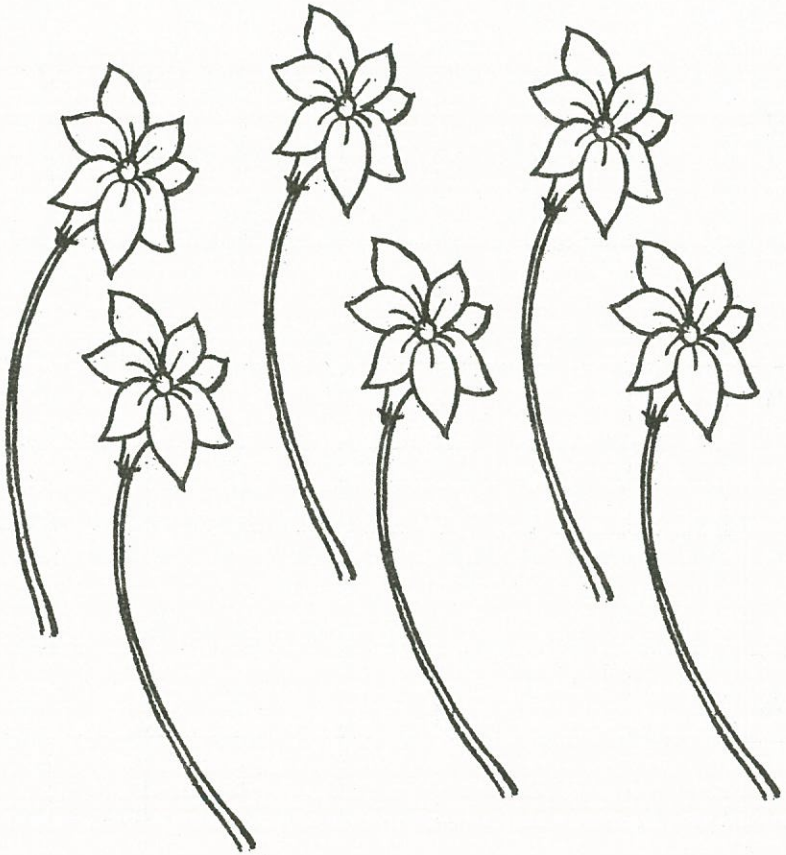

यह छः है।

छः
6

गिनें और लिखें :-

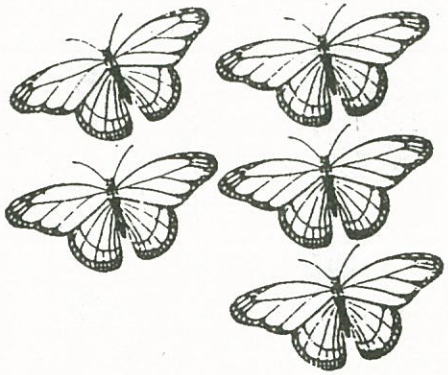

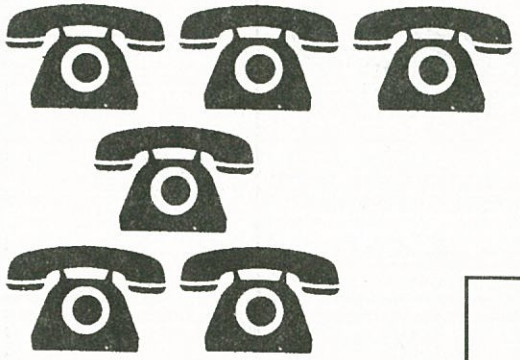

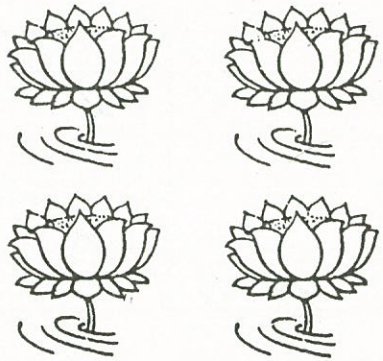

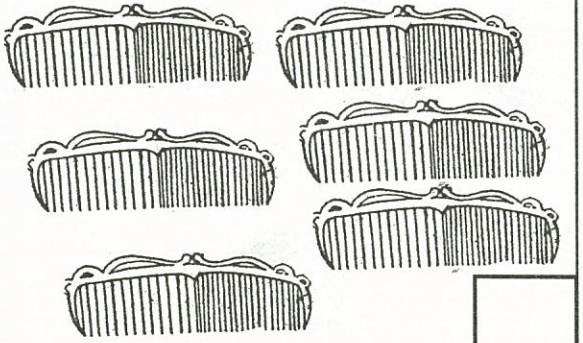

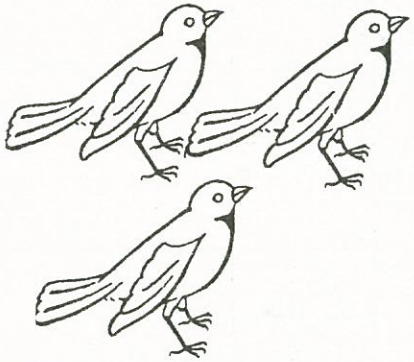

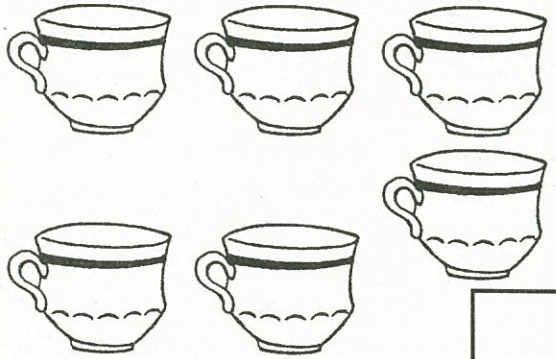

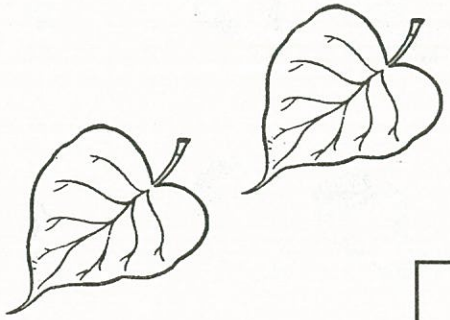

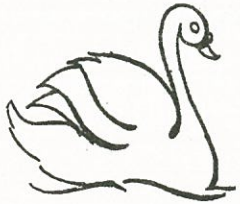

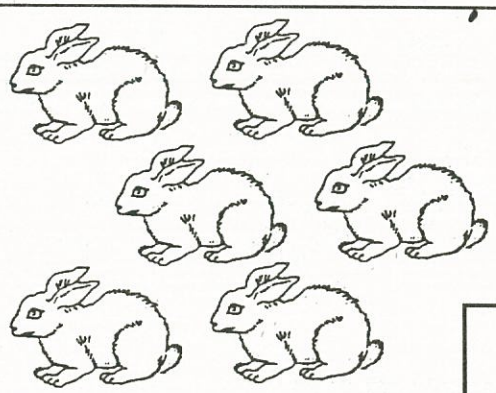

छः को जोड़ें :-

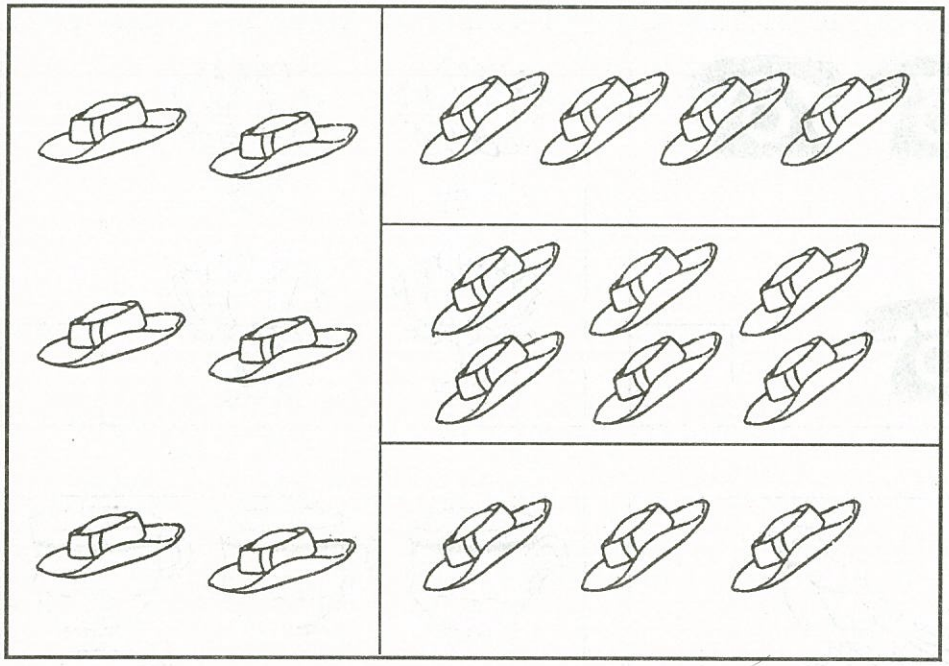

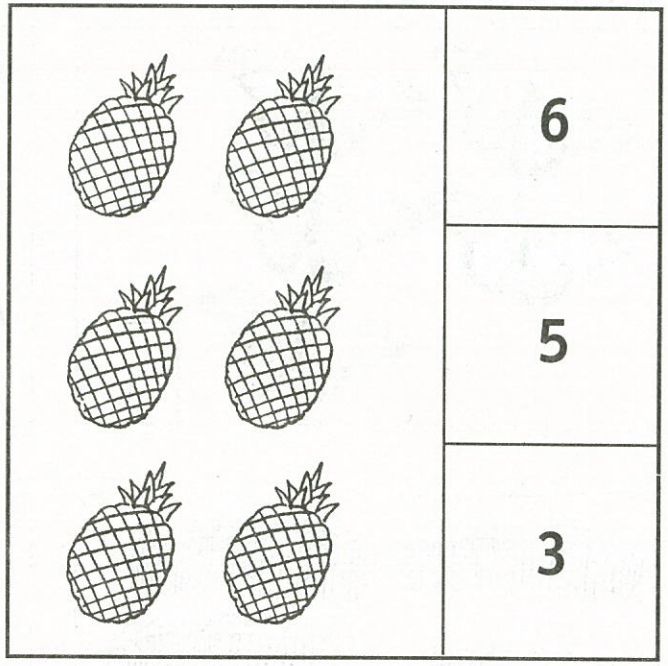

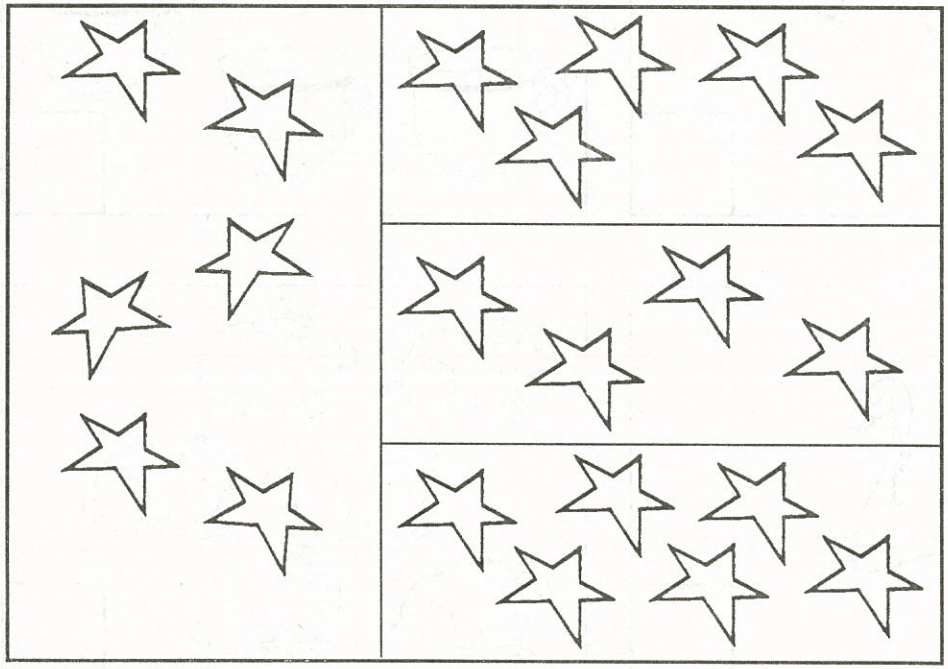

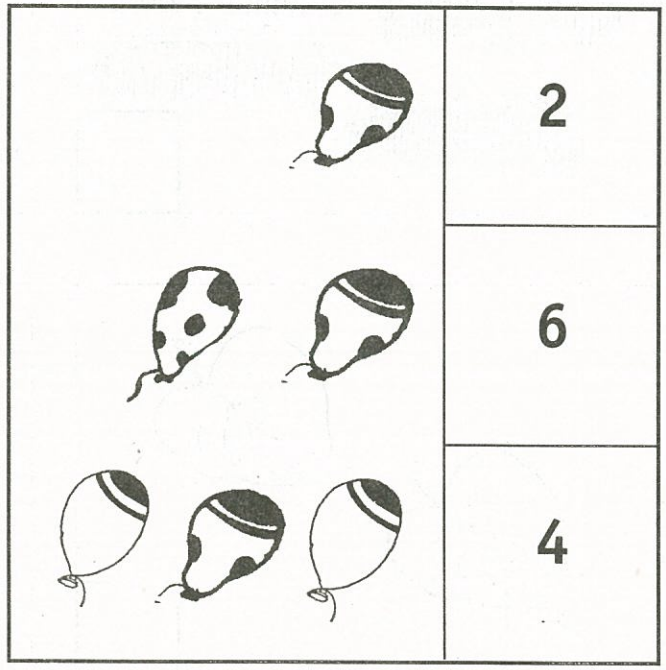

6 गिनें और लिखें :-

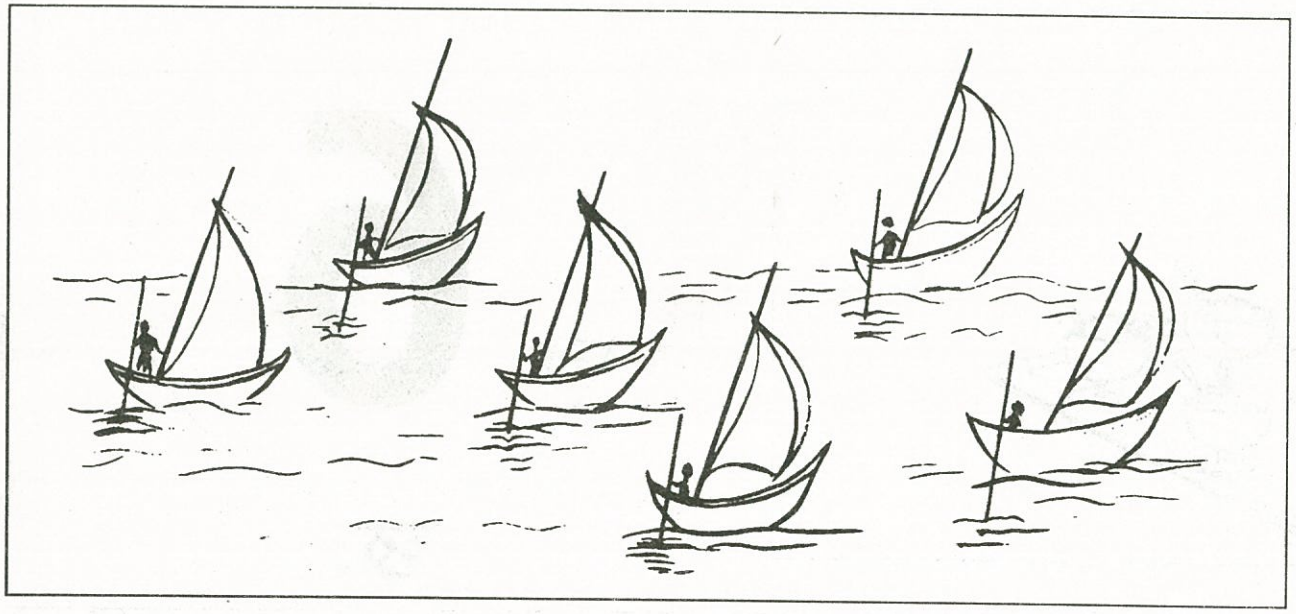

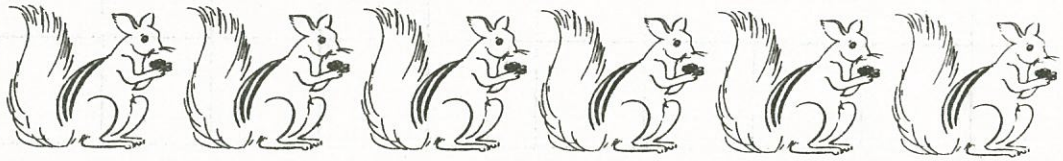

6

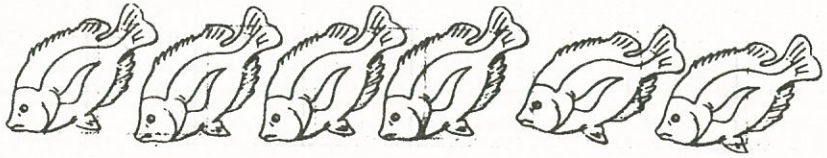

6

6

छः

6	6	6	6	6	6	6	6	6	6	6	6	6	6	6	6	6	6	6	6	6
6	6	6	6	6	6	6	6	6	6	6	6	6	6	6	6	6	6	6	6	6

6 बोलें और लिखें :-

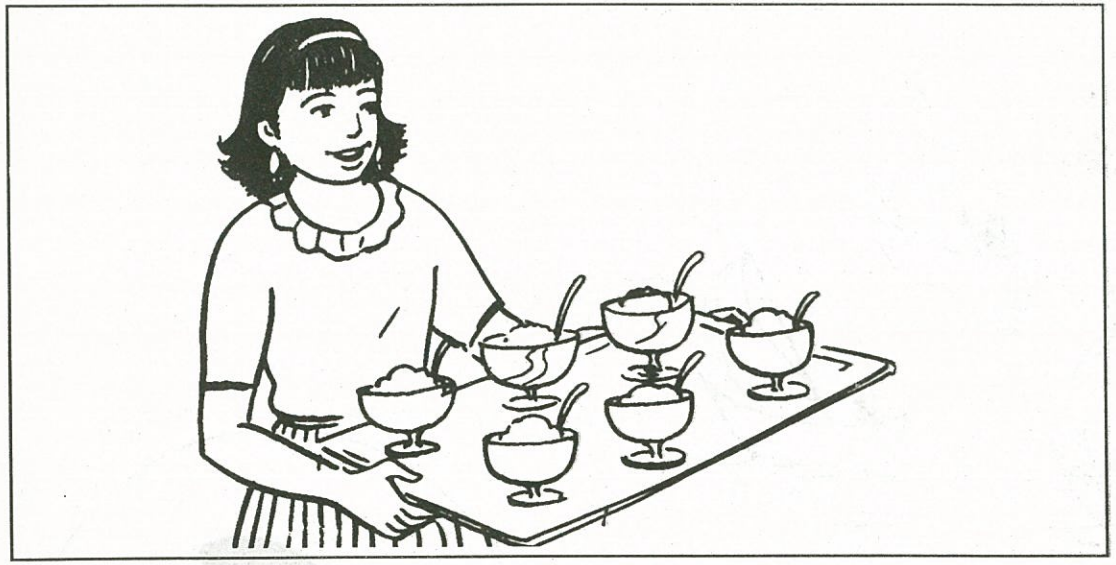

6

छः

6	6	6	6	6	6	6	6	6	6	6	6	6	6	6	6	6

सही नम्बर पर गोला बनाएं :-

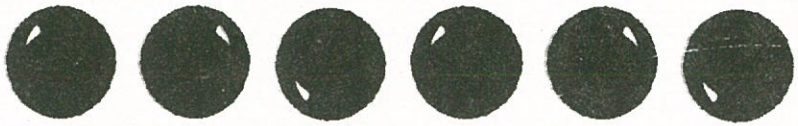	3 5 6 2
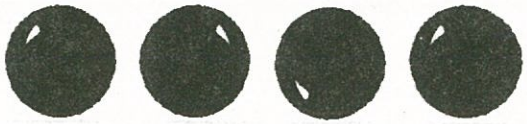	2 4 5 1
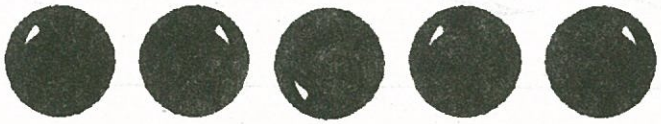	5 3 2 4
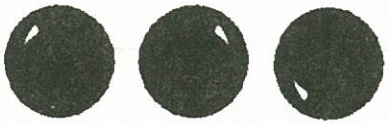	2 3 4 6
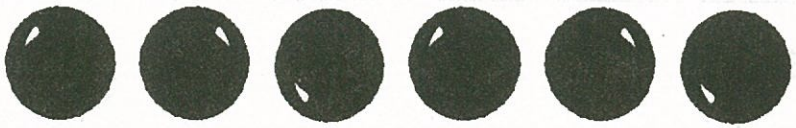	6 5 4 3

नम्बर को वस्तुओं से जोड़ें :-

5	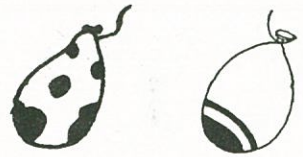
6	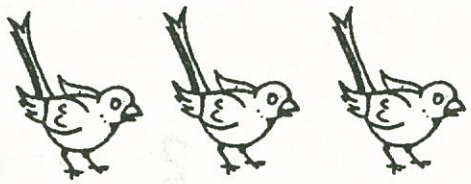
4	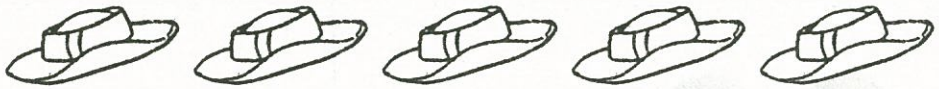
2	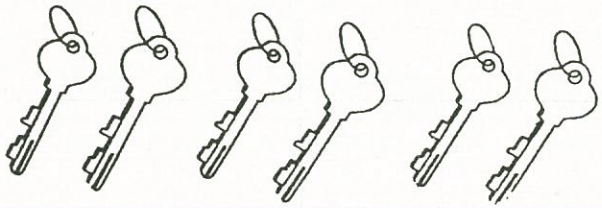
3	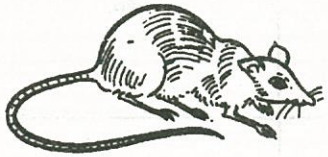
1	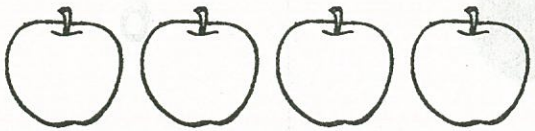

हर समूह को सही नम्बर से जोड़ें :-

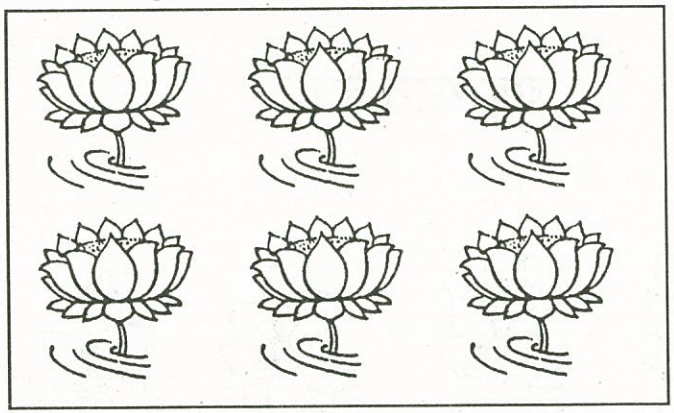

2
6
3

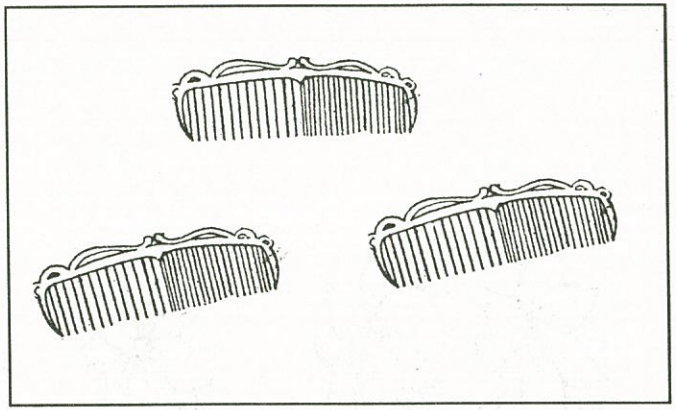

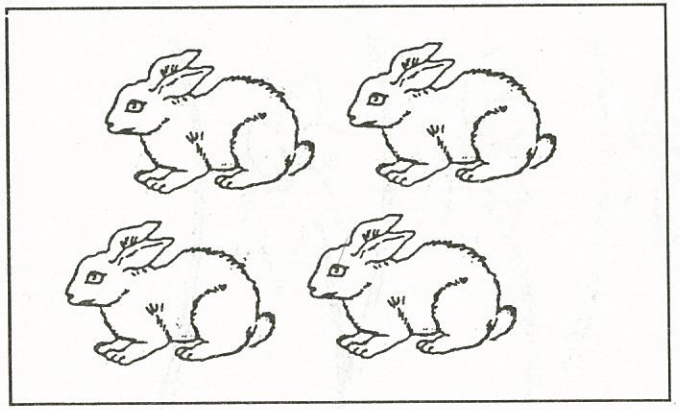

4
3
5

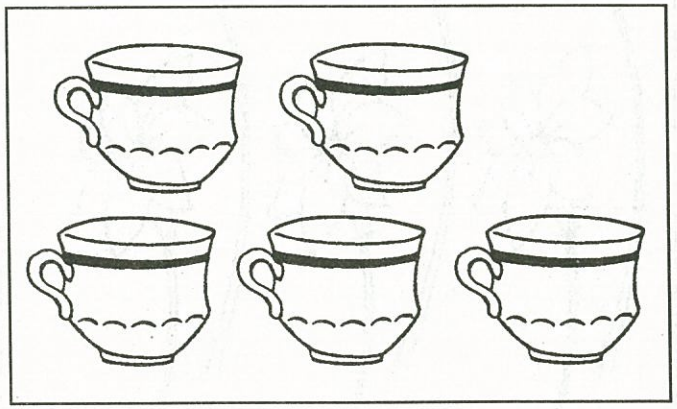

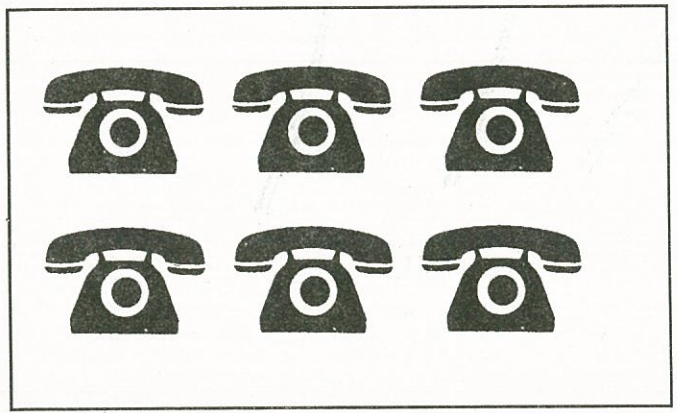

6
2
3

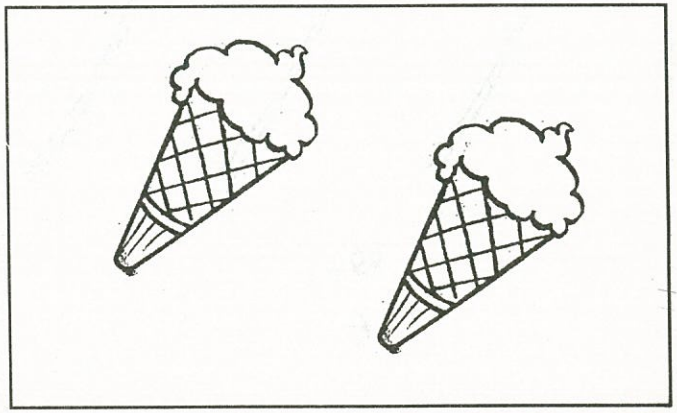

सात क्या है ?

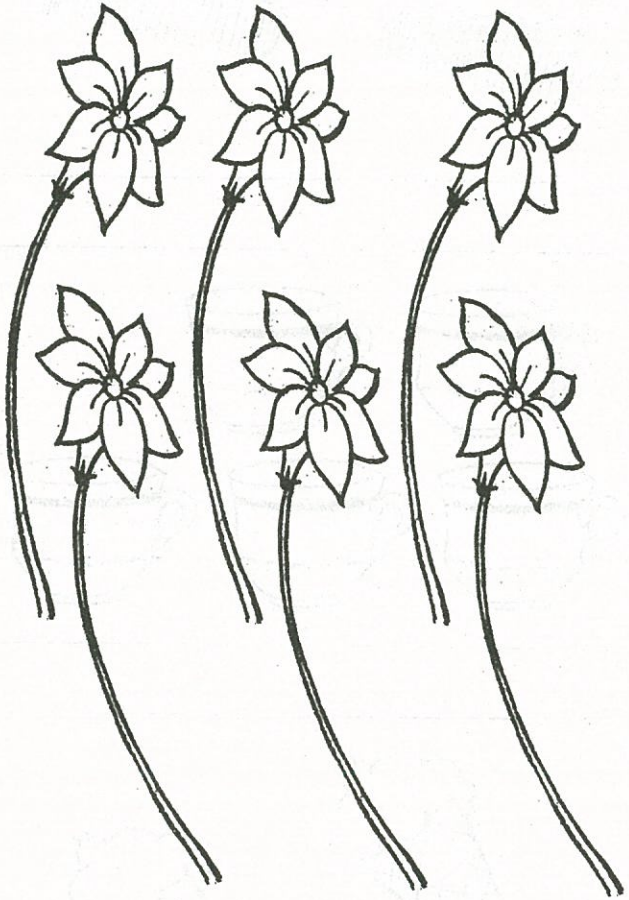

छः
6

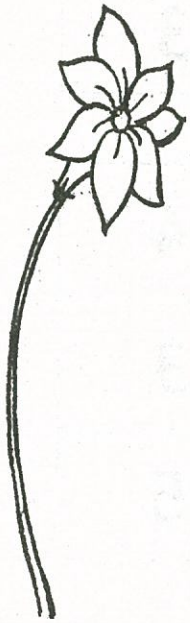

एक
1

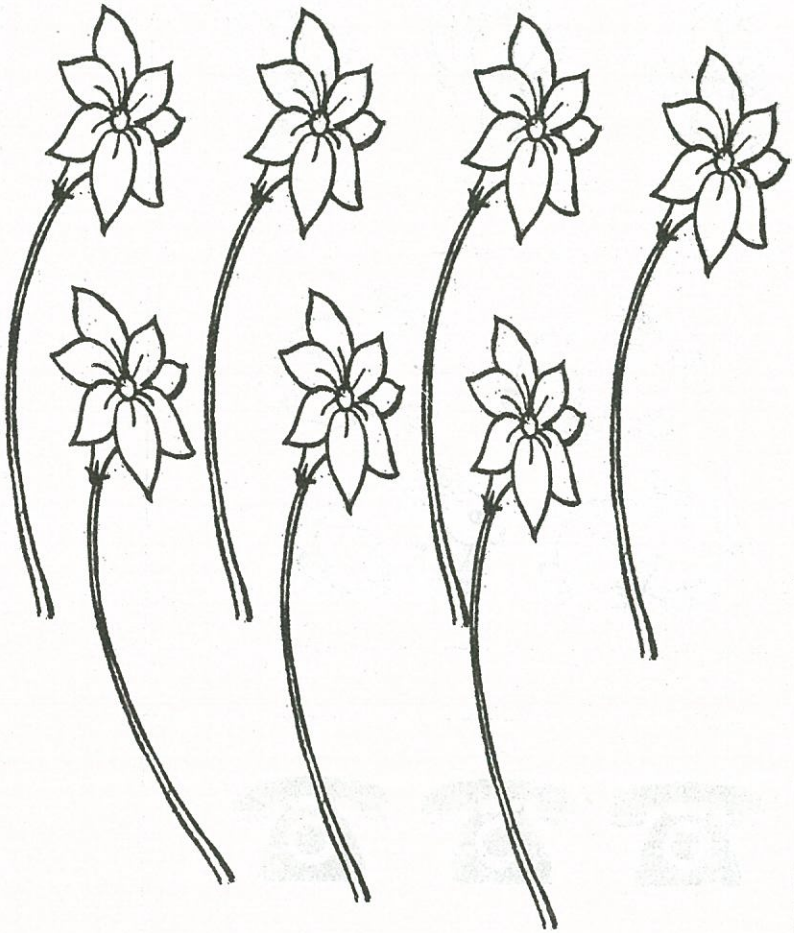

यह सात है।

सात
7

सात के समूह को टिक करें :-

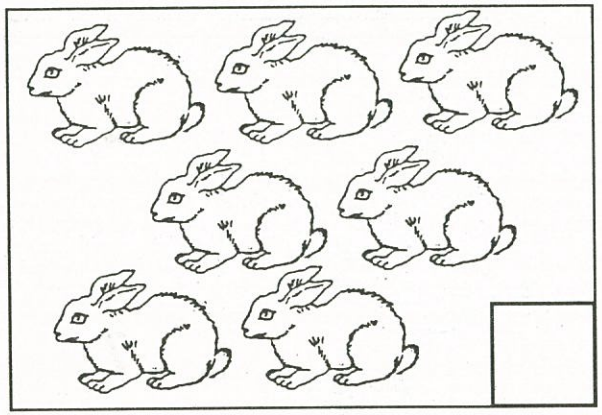

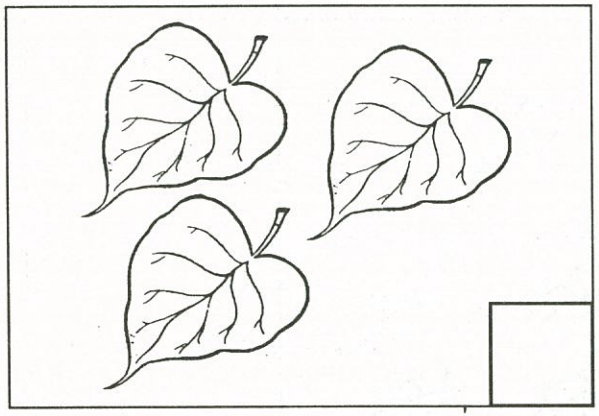

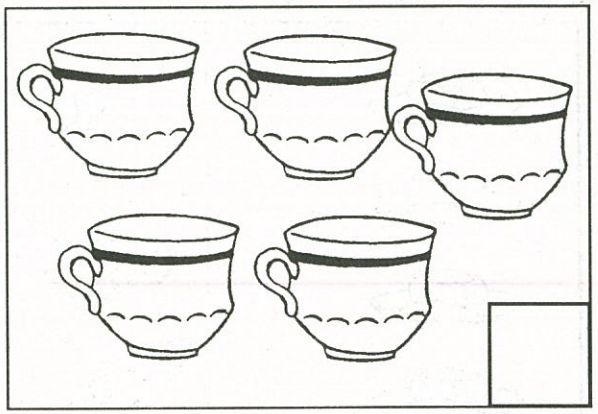

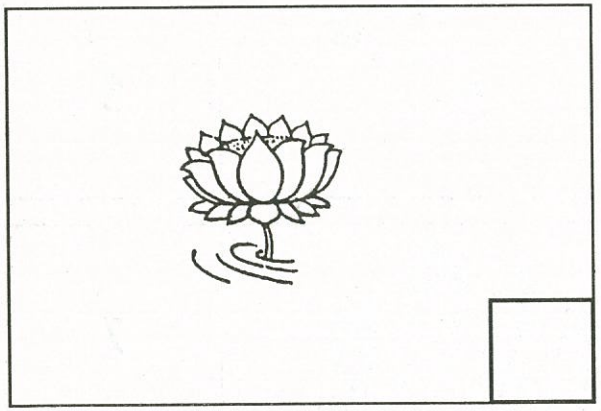

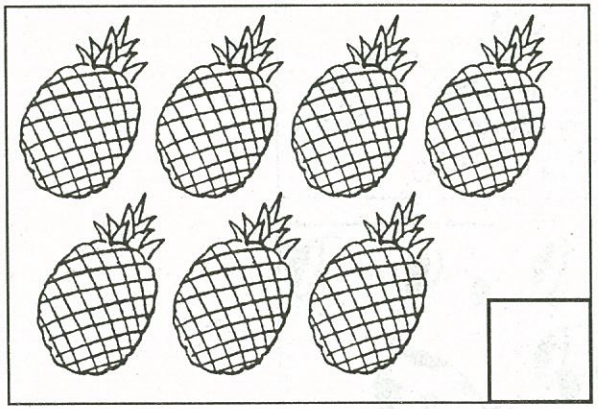

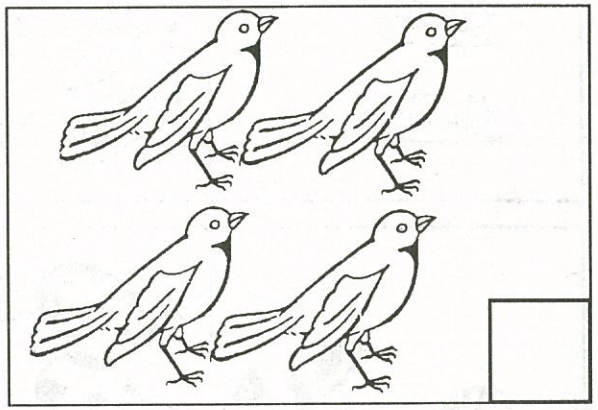

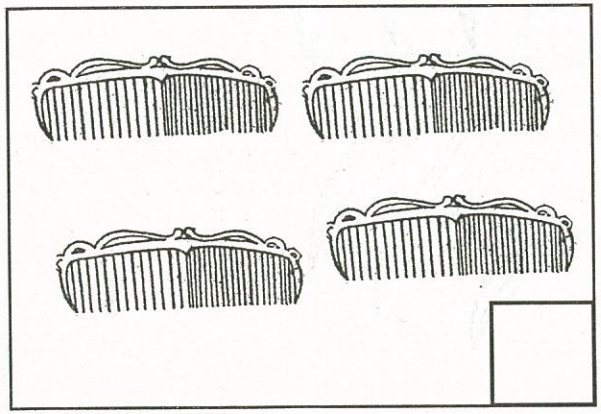

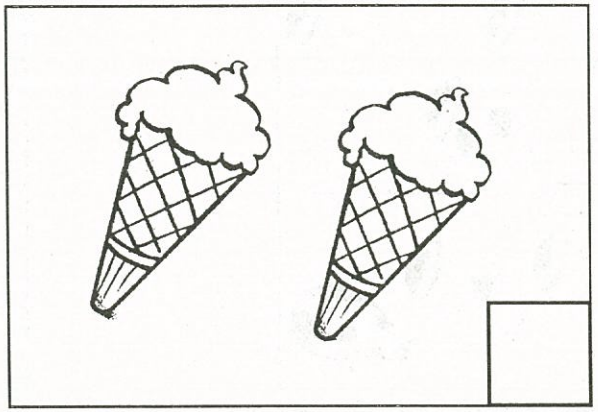

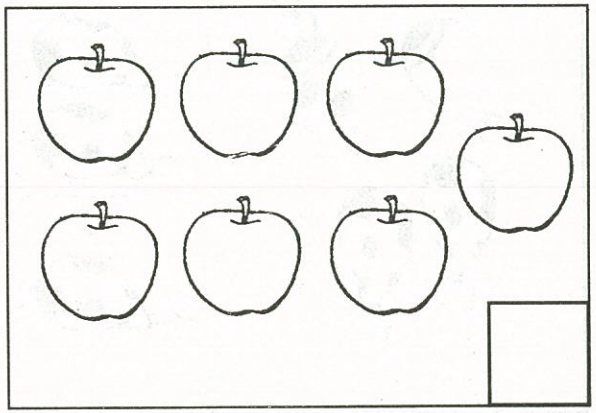

सात को जोड़ें :-

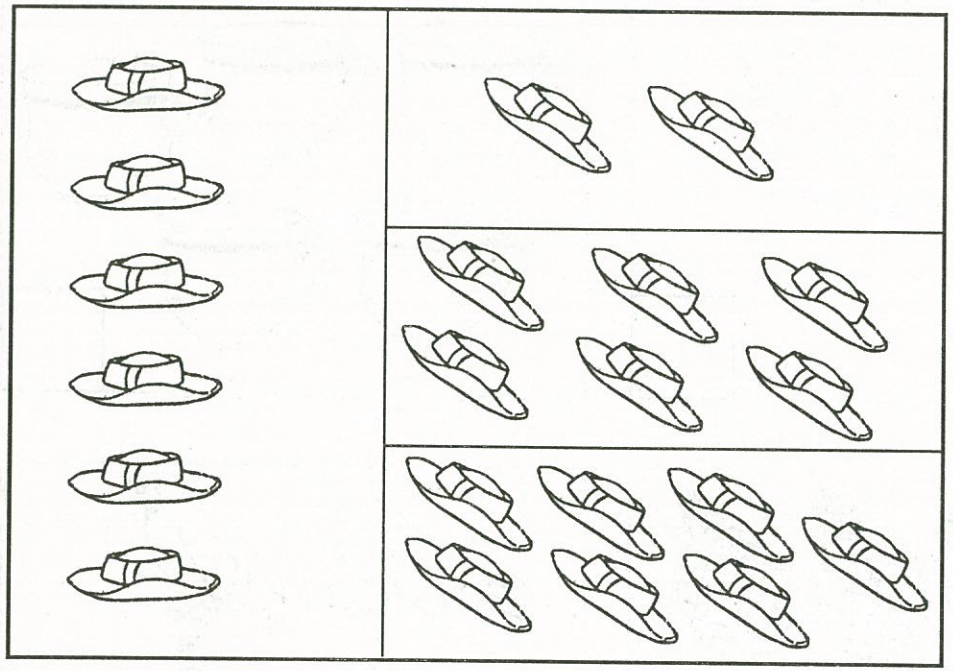

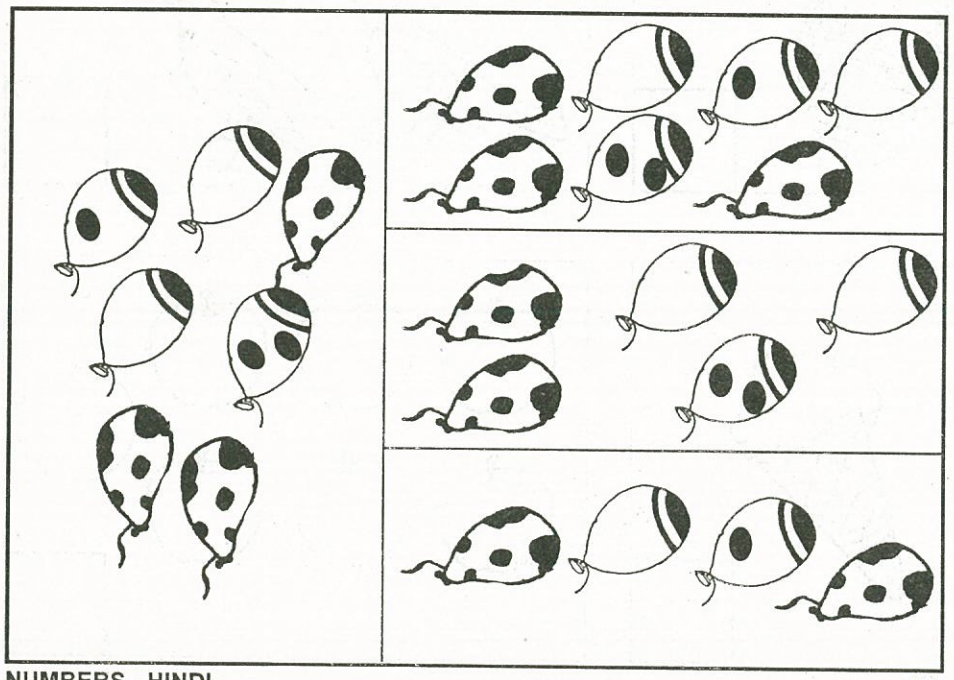

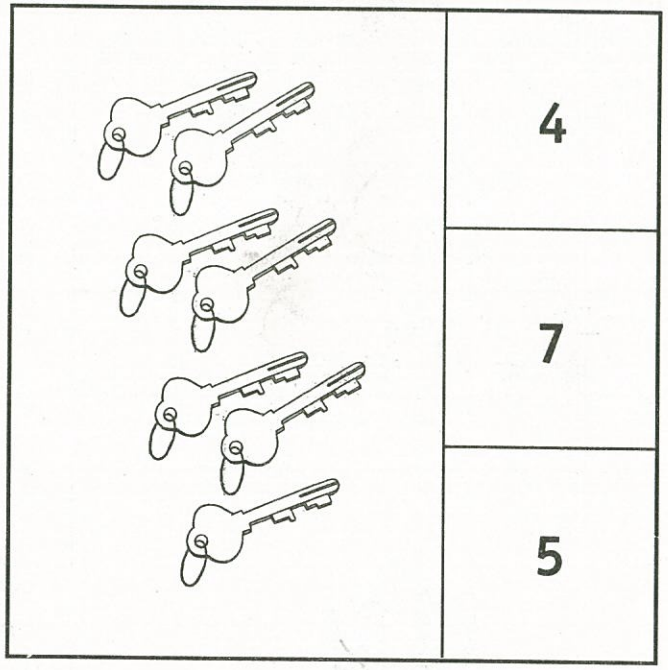

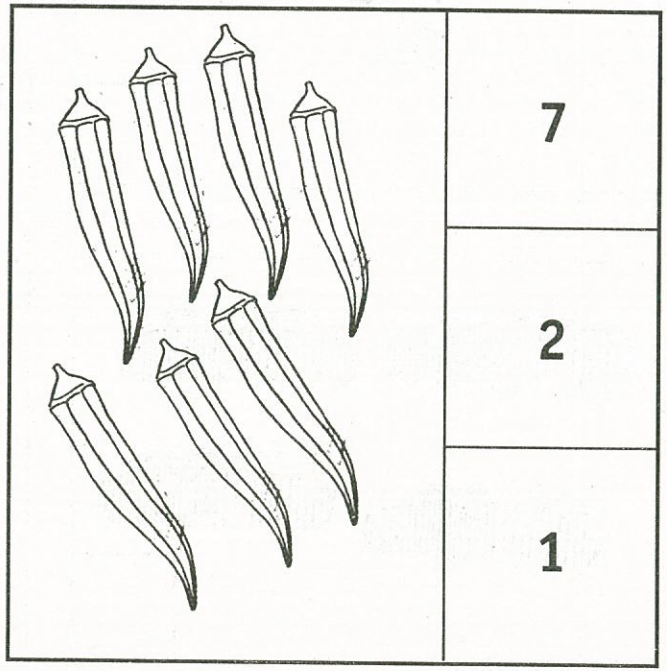

7 गिनें और लिखें :-

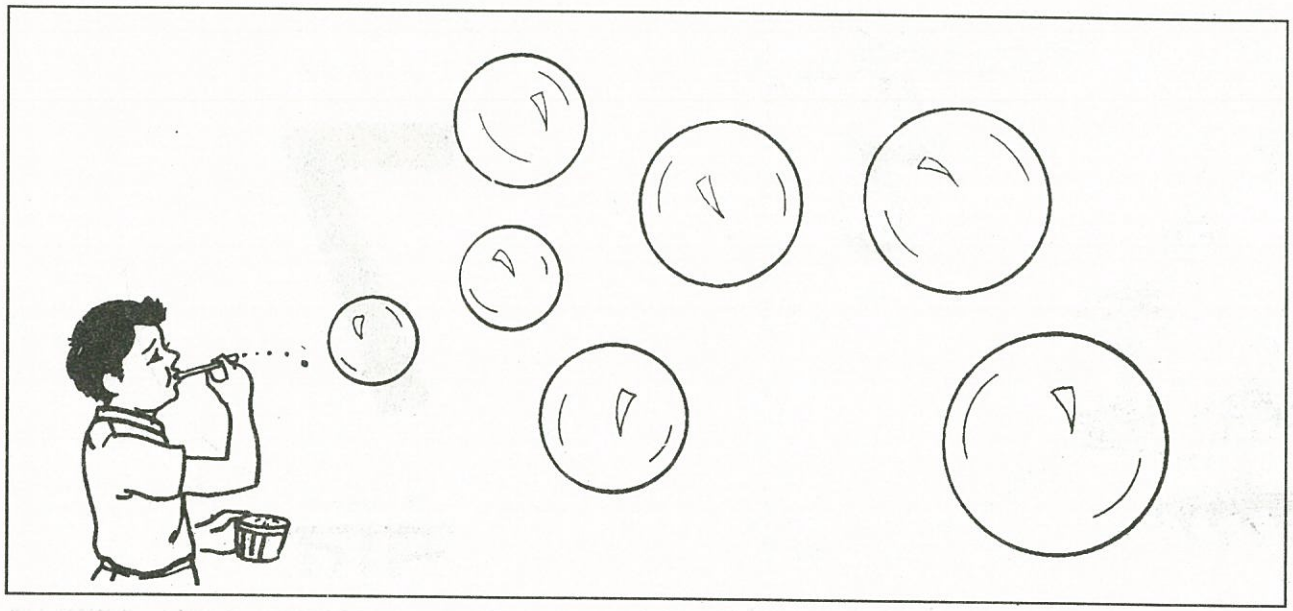

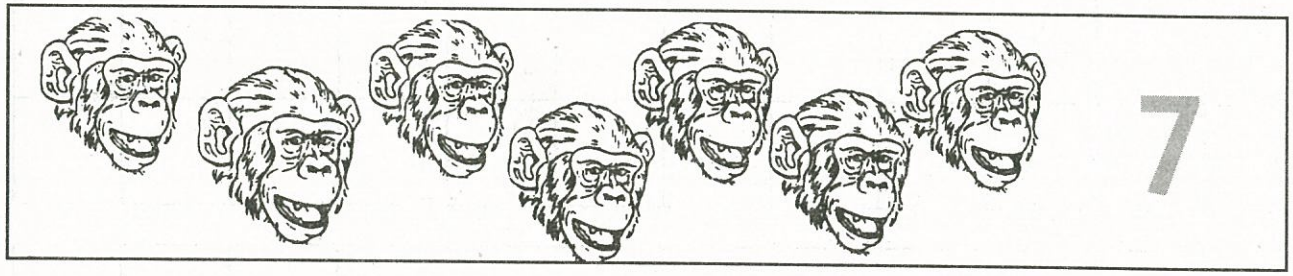

7

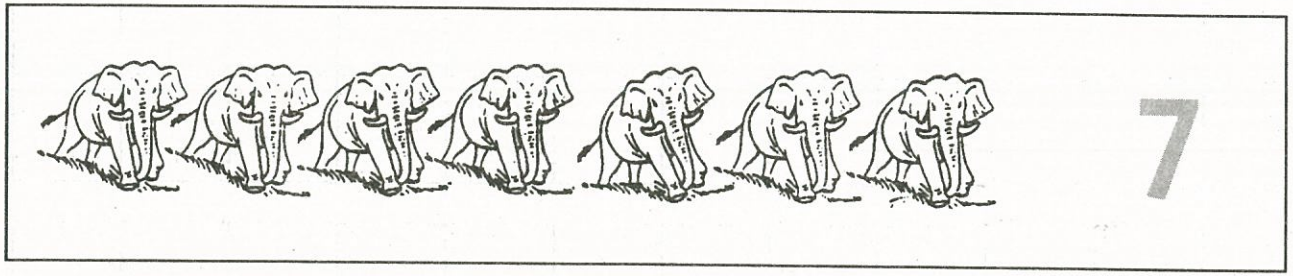

7

7

सात

7	7	7	7	7	7	7	7	7	7	7	7	7	7	7	7	7	7	7	7	7
7	7	7	7	7	7	7	7	7	7	7	7	7	7	7	7	7	7	7	7	7

7 बोलें और लिखें :-

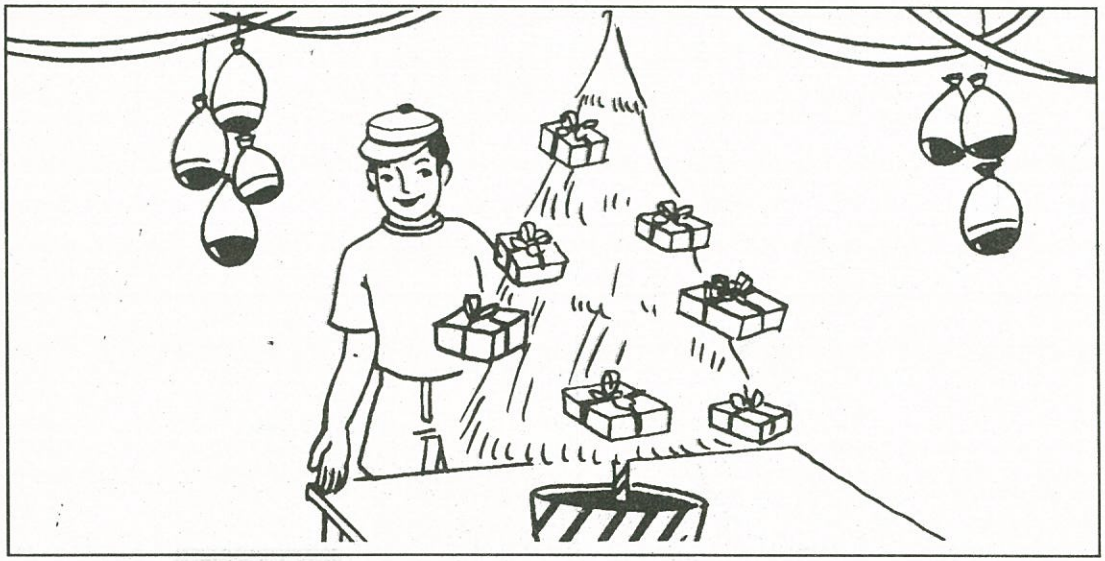

7

सात

7	7	7	7	7	7	7	7	7	7	7	7	7	7	7	7	7

सही नम्बर पर गोला बनाएं :-

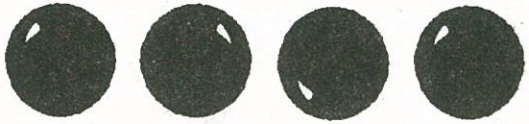	3	4	2
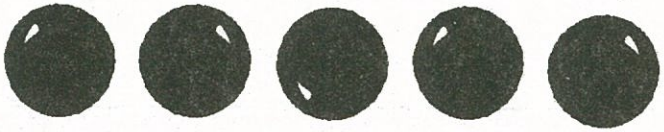	5	6	3
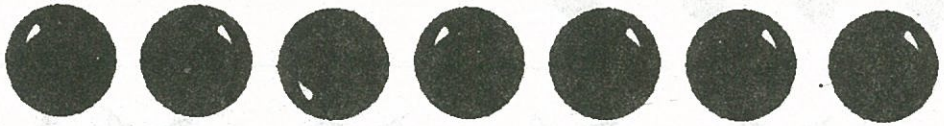	7	4	2
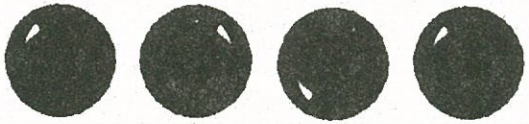	6	2	4
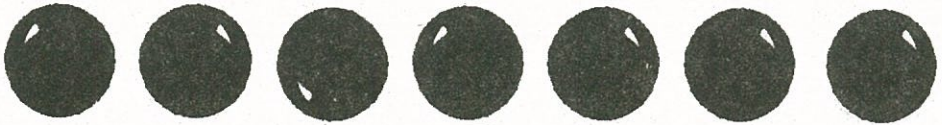	4	7	6

नम्बर को वस्तु से जोड़ें :-

6	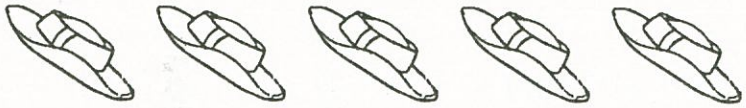
5	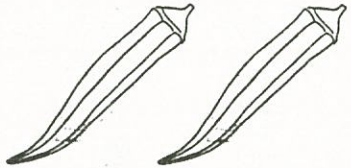
2	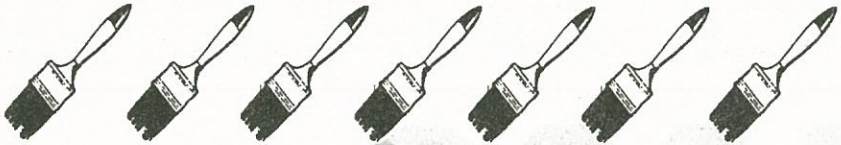
7	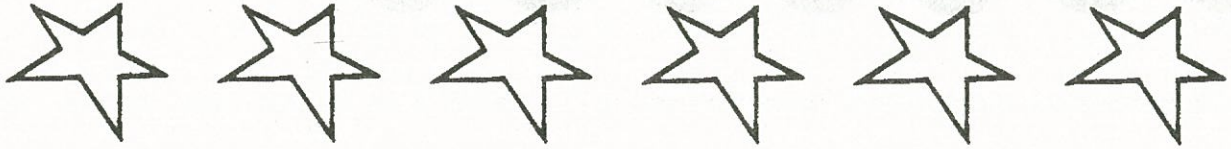
1	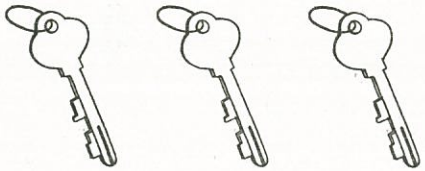
3	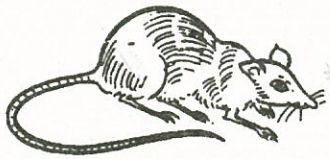

हर समूह को सही नम्बर से मिलाएं :-

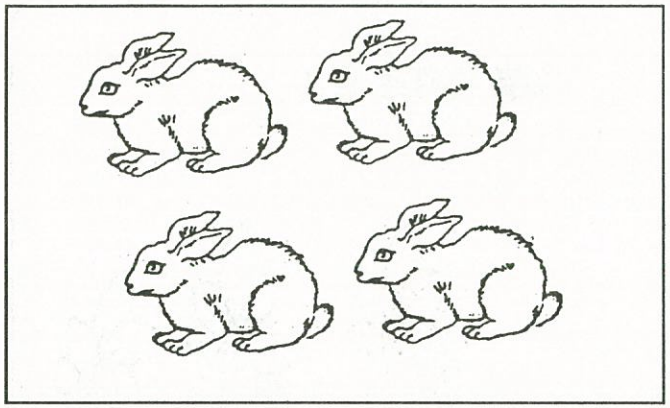

7
5
4

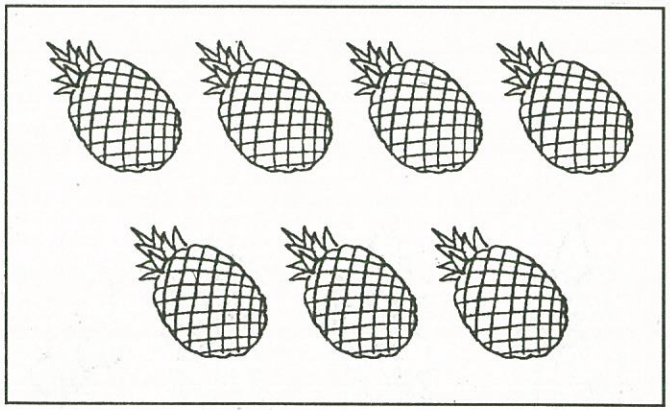

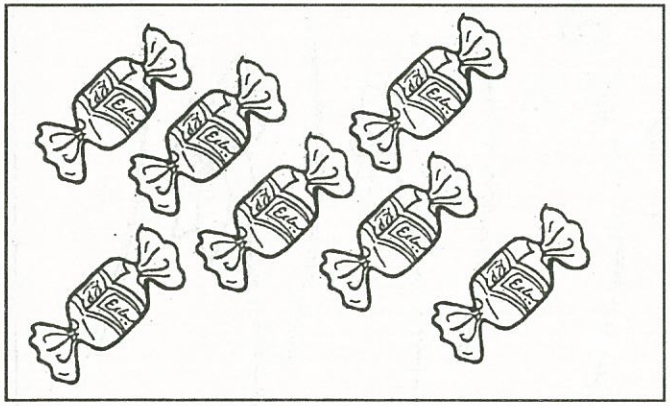

3
2
7

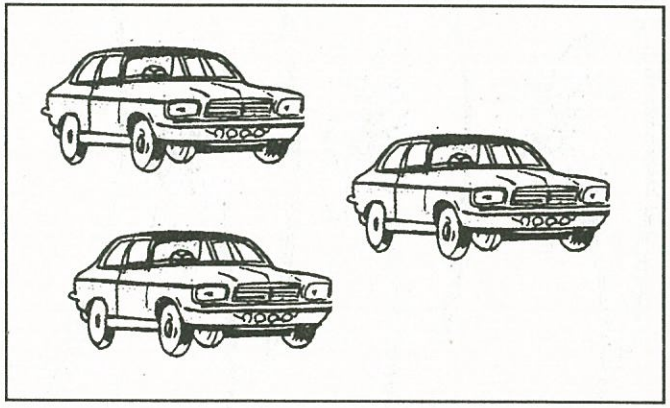

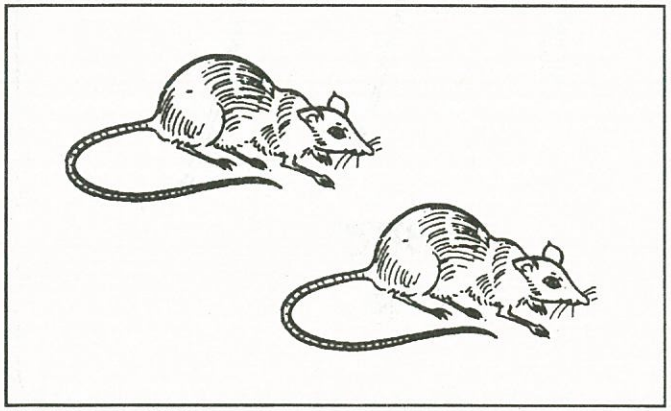

5
2
6

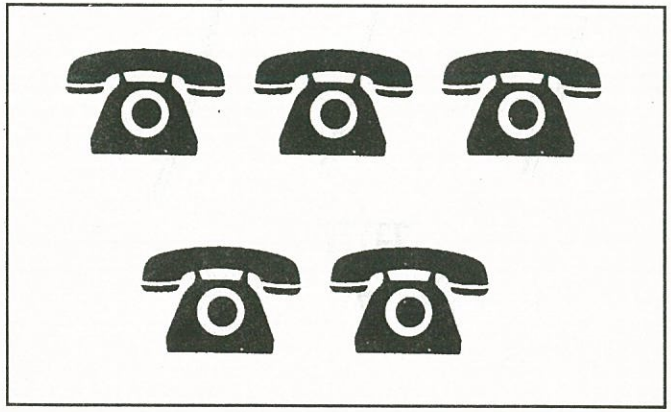

आठ क्या है ?

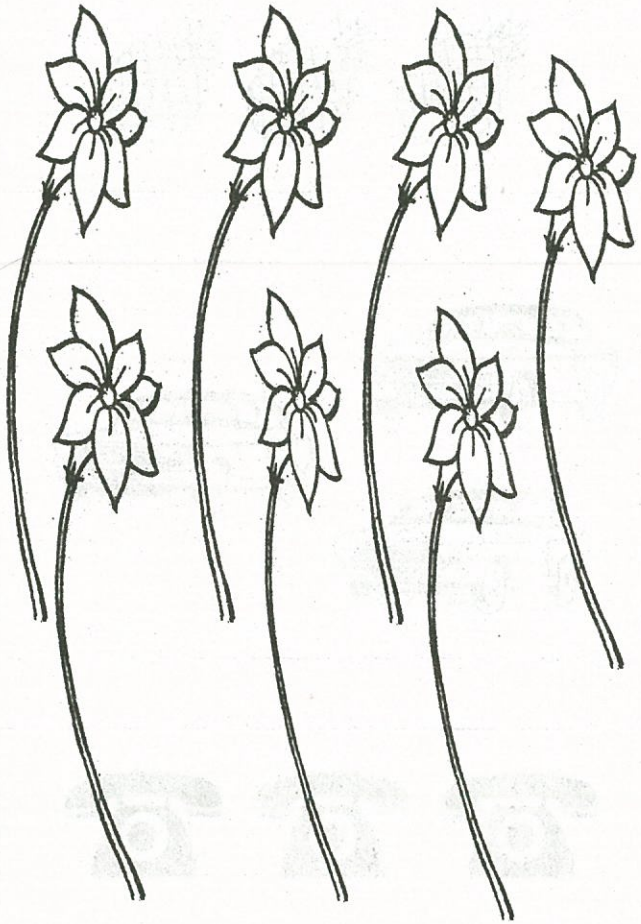

सात
7

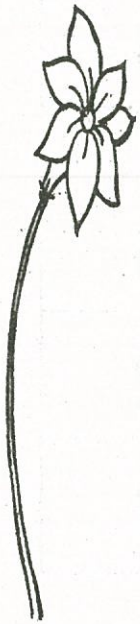

एक
1

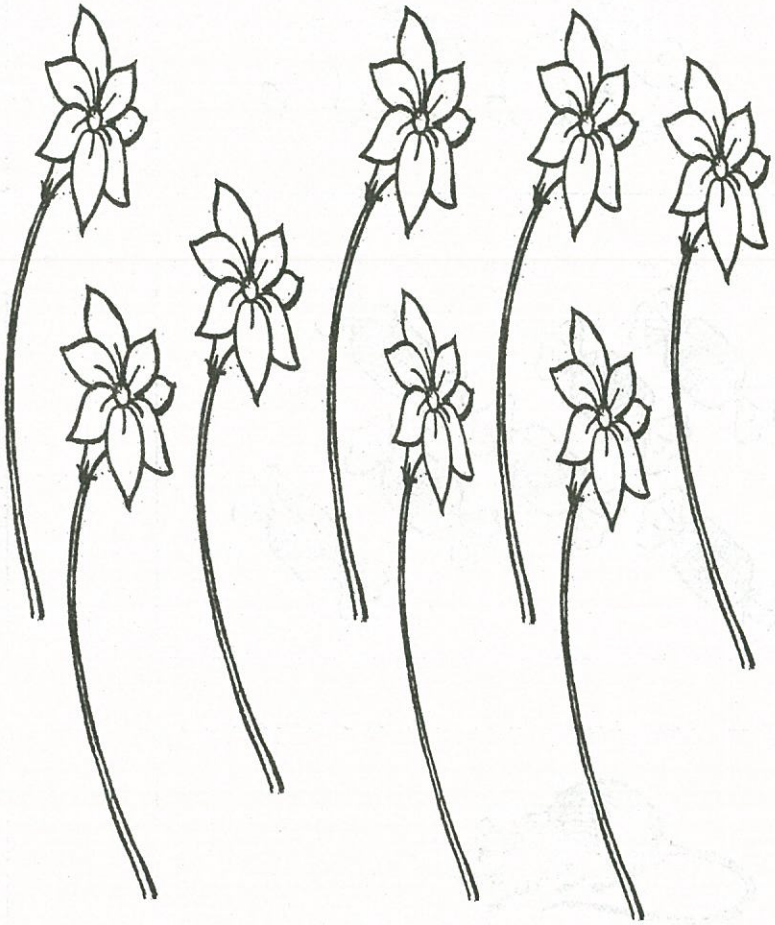

यह आठ है।

आठ
8

8 के समूह को टिक करें :-

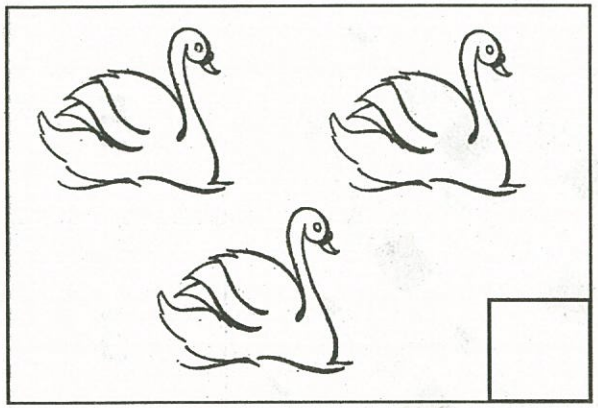

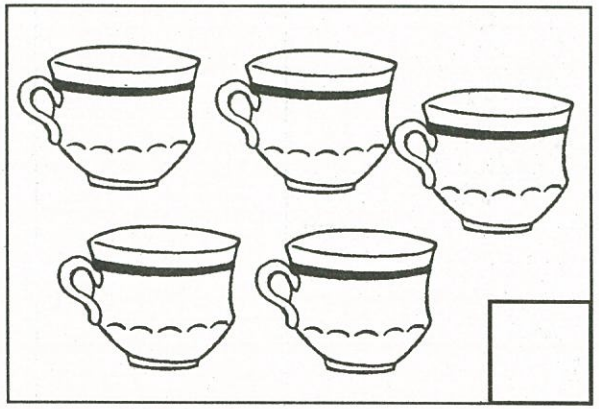

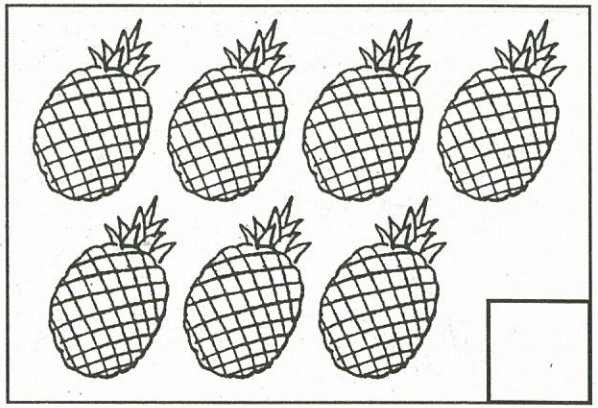

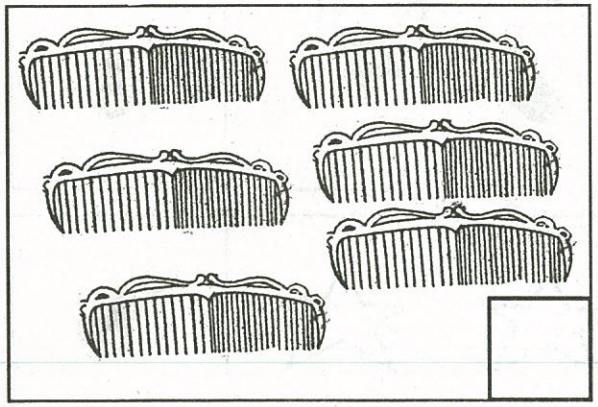

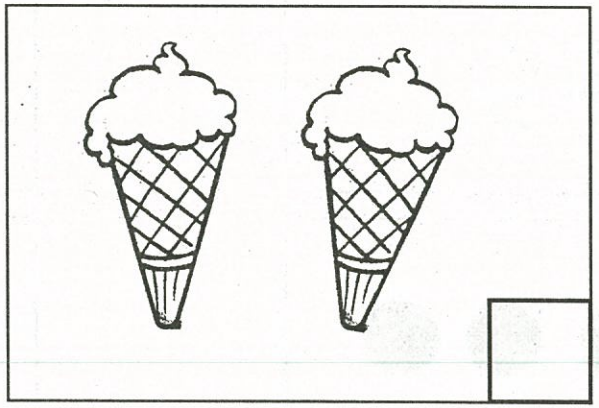

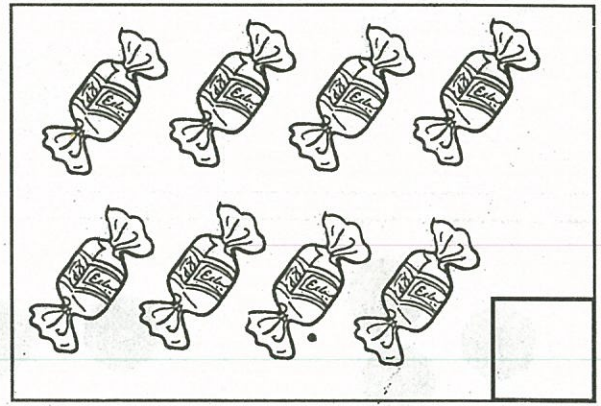

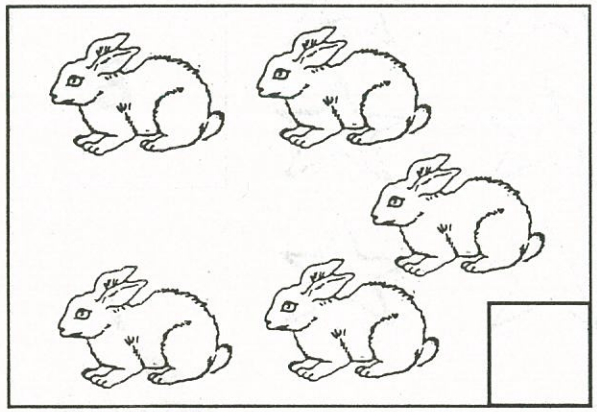

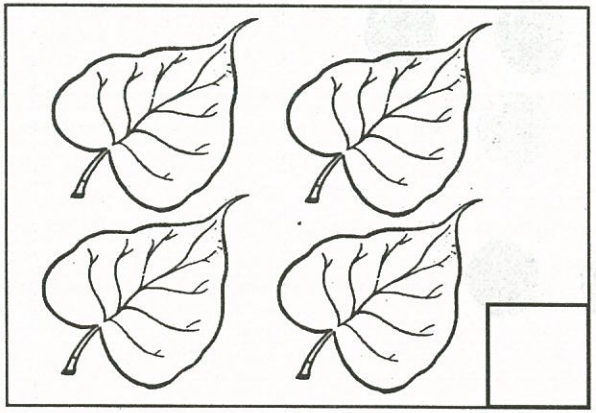

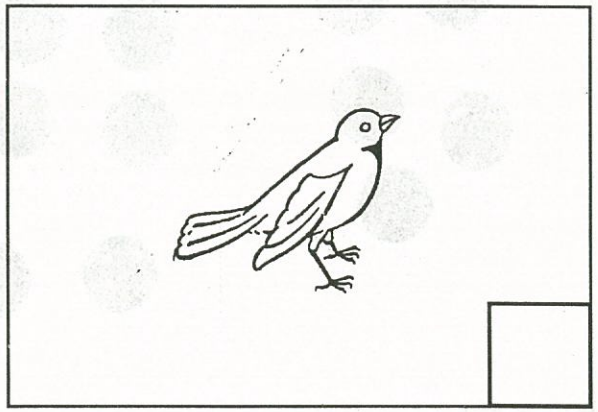

आठ को जोड़ें :-

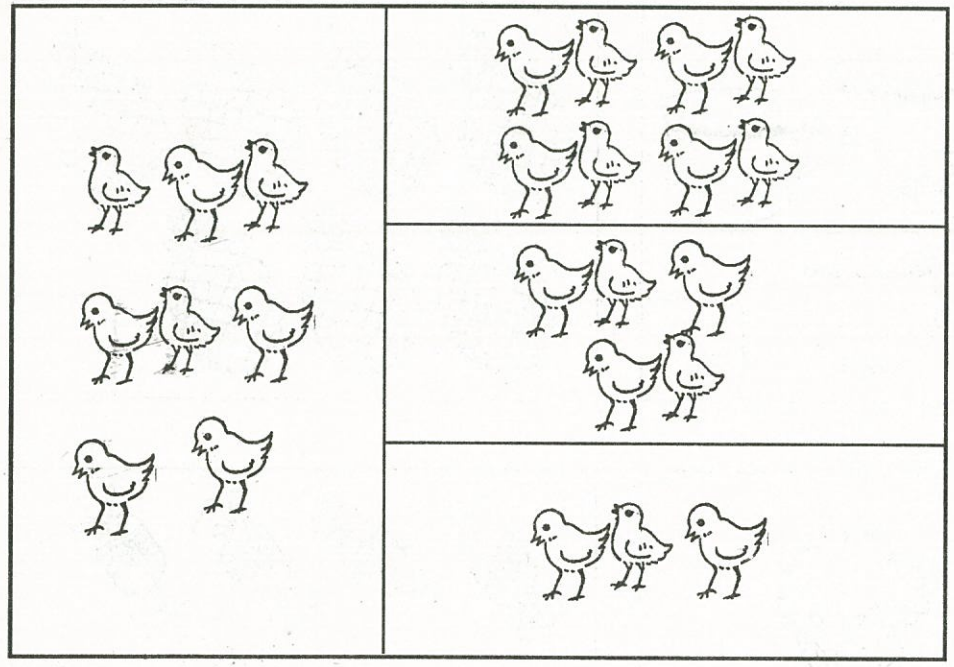

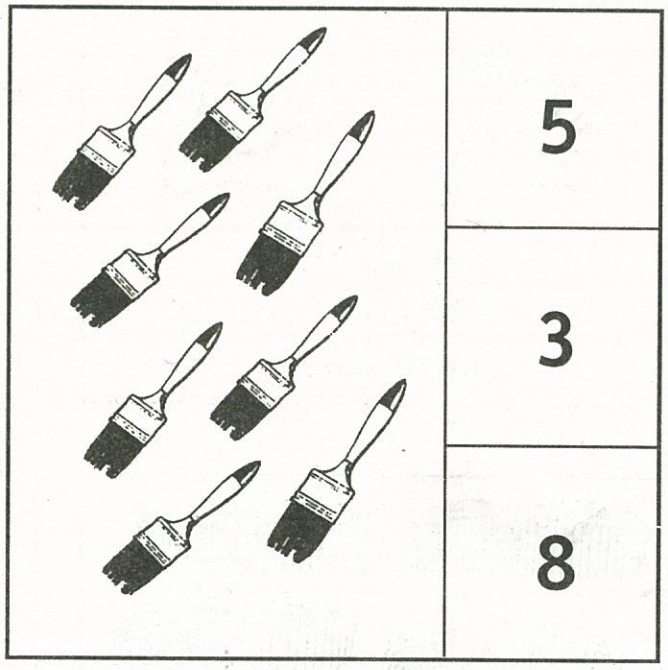

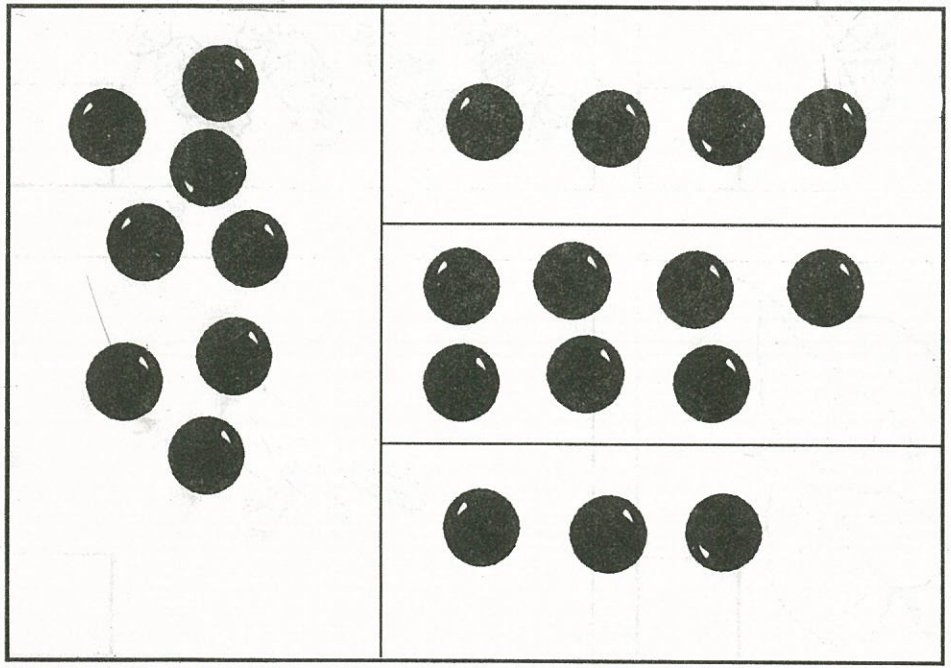

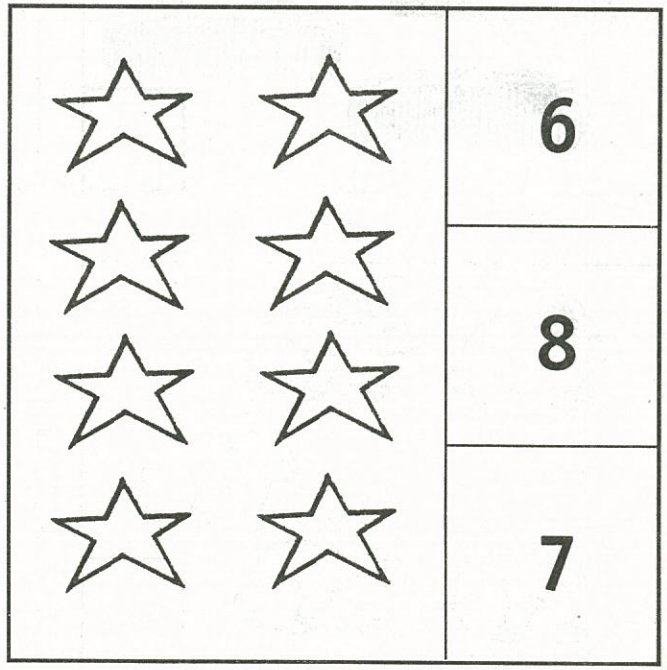

8 गिनें और लिखें :-

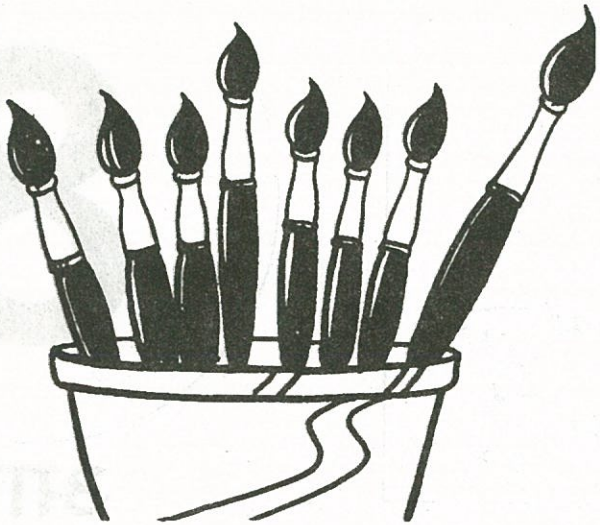

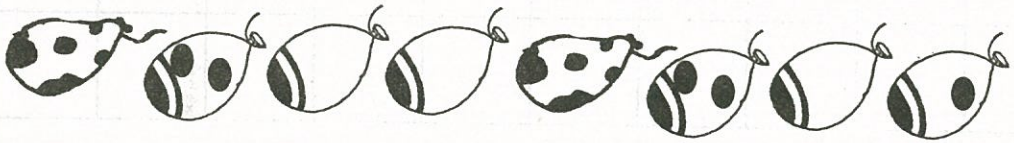

8

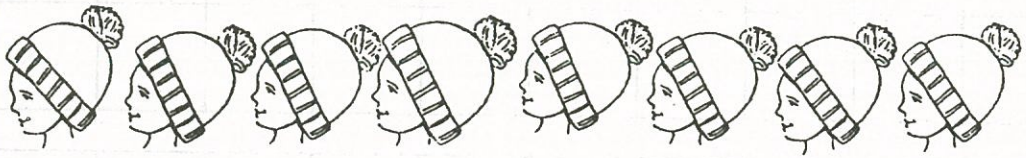

8

8

आठ

8	8	8	8	8	8	8	8	8	8	8	8	8	8	8	8	8	8	8	8
8	8	8	8	8	8	8	8	8	8	8	8	8	8	8	8	8	8	8	8

8 बोलें और लिखें :-

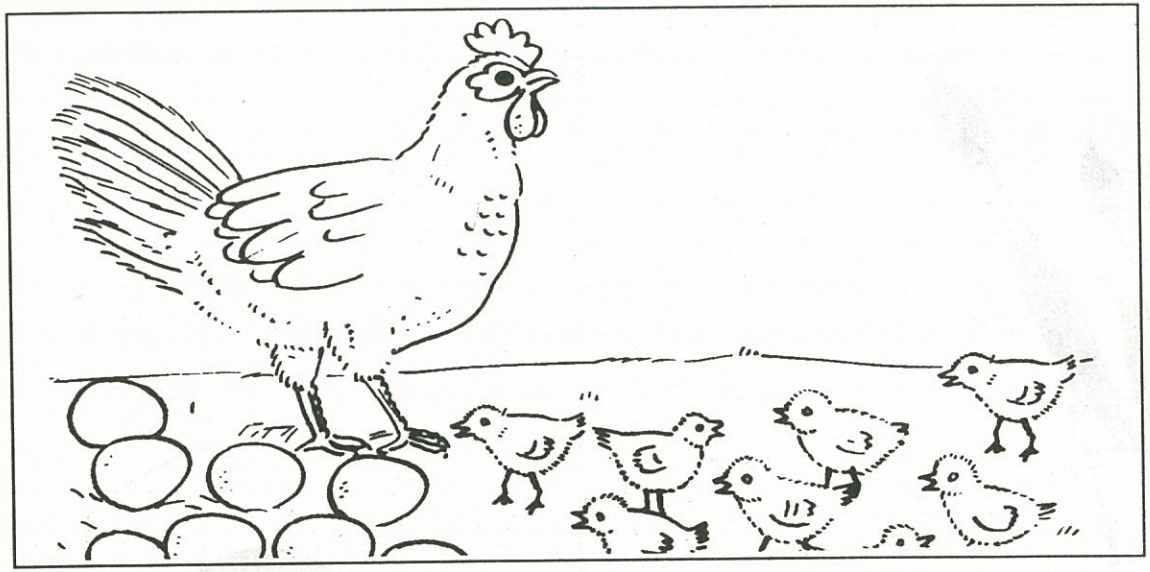

8

आठ

8	8	8	8	8	8	8	8	8	8	8	8	8	8	8	8	8

सही नम्बर पर गोला बनाएं :-

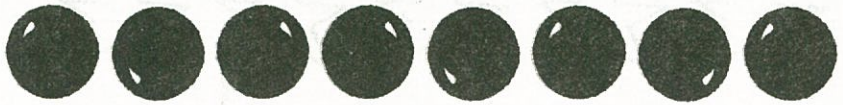	3	8	2
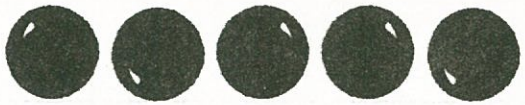	4	3	5
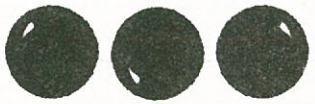	3	6	7
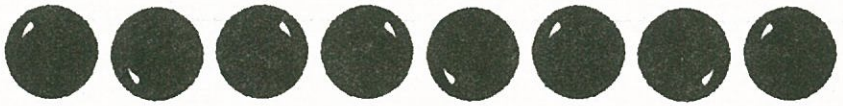	5	4	8
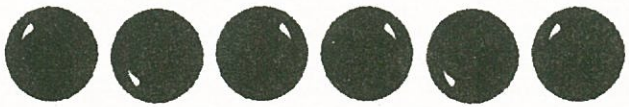	6	3	5

नम्बर को वस्तु से जोड़ें :-

3	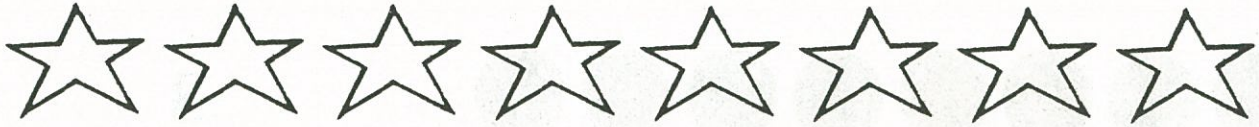
5	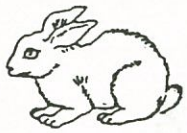
2	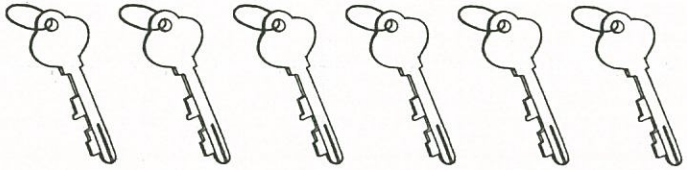
1	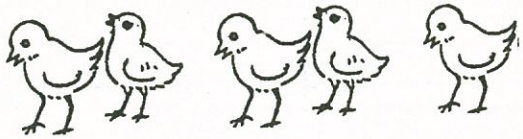
8	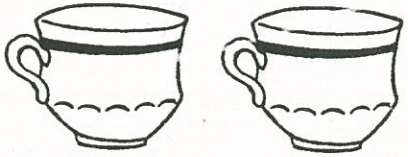
6	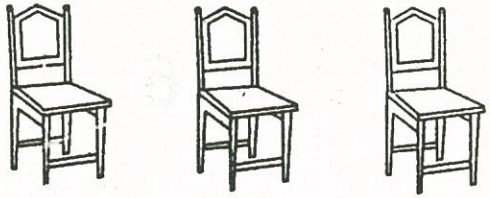

हर समूह को सही नम्बर से जोड़ें :-

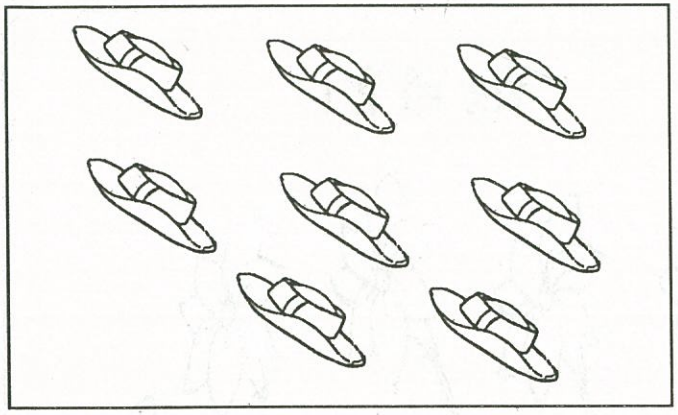

2
7
8

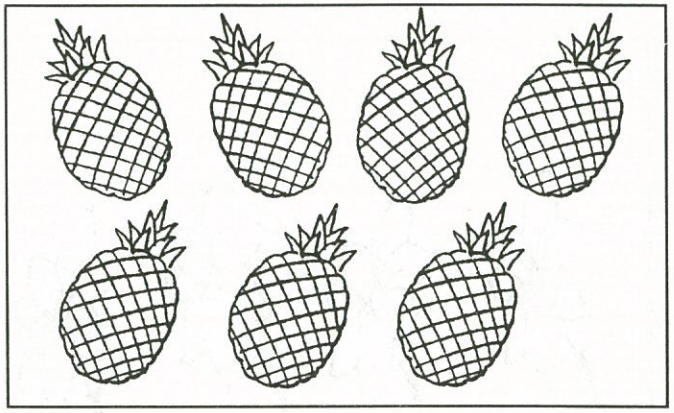

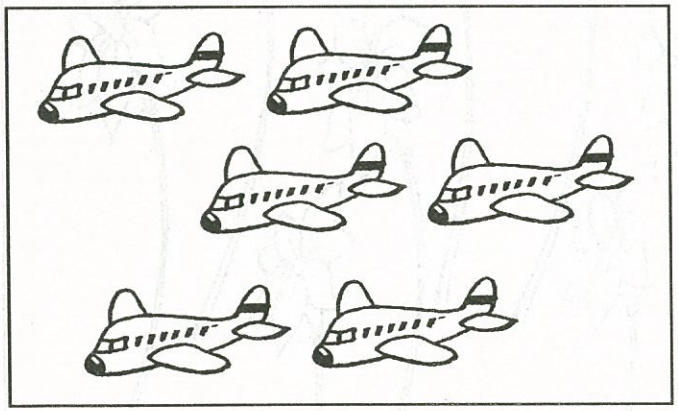

7
8
6

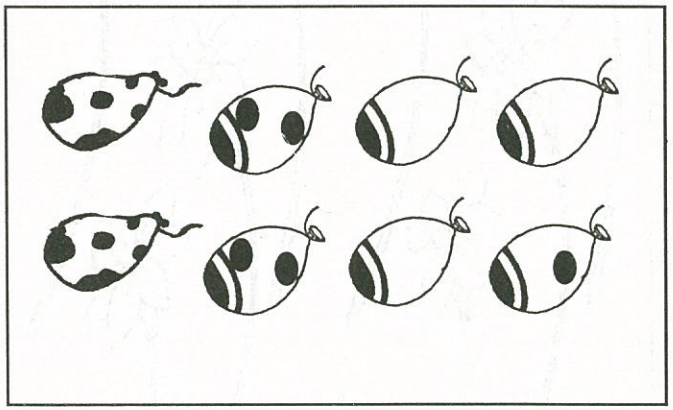

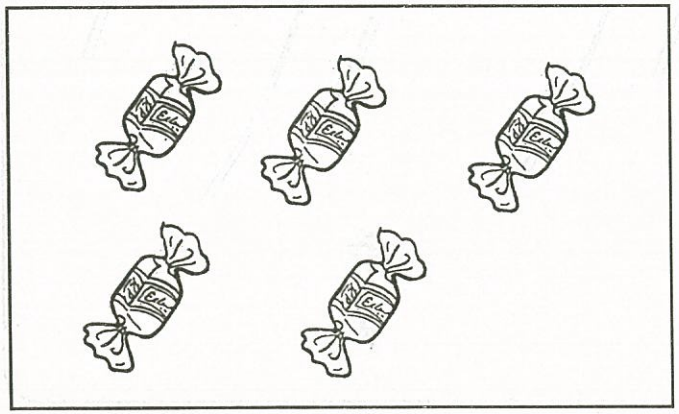

5
10
3

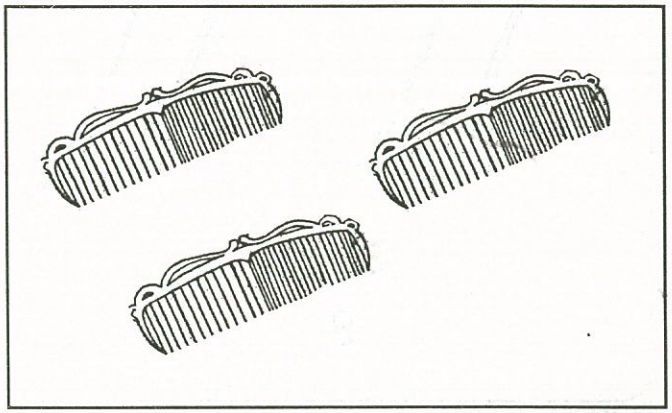

नौ क्या है ?

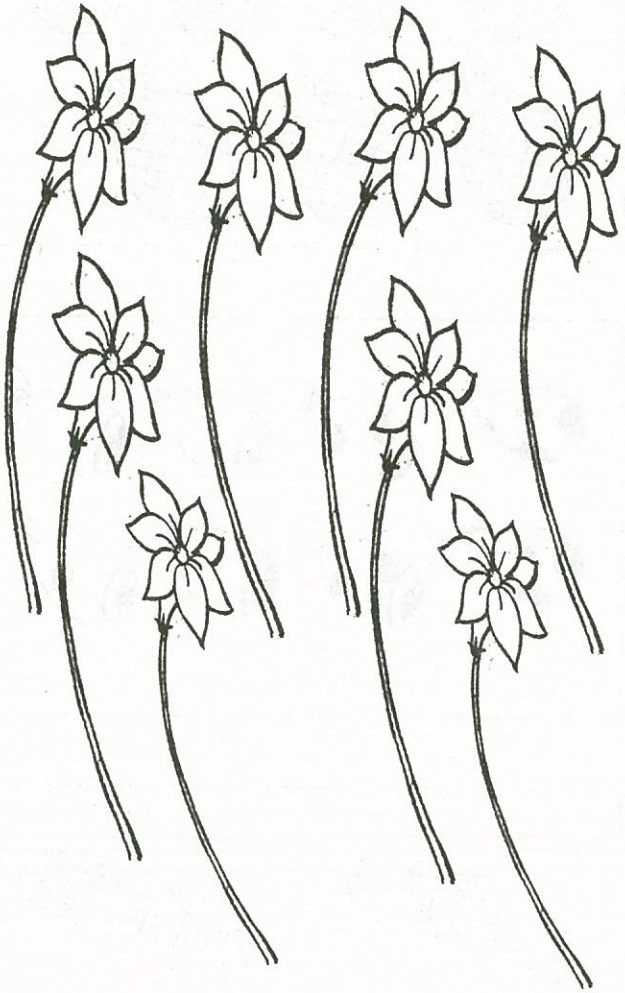

आठ
8

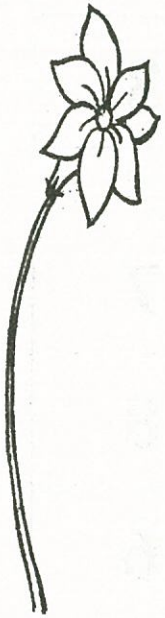

एक
1

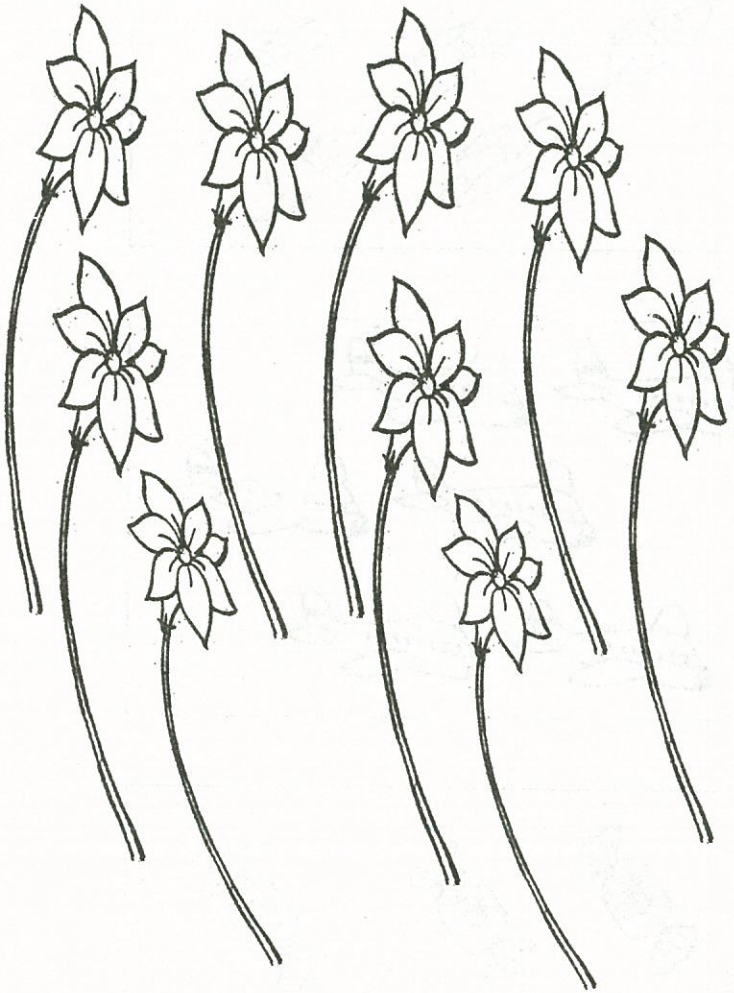

यह नौ है।

नौ
9

9 के समूह को टिक करें :-

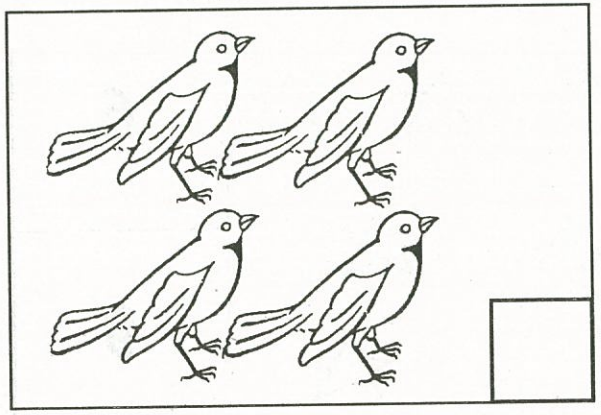

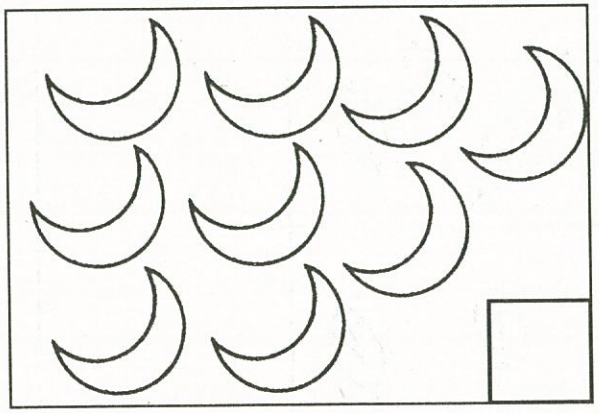

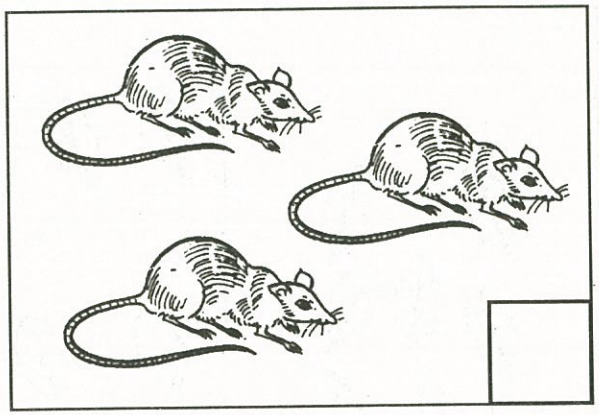

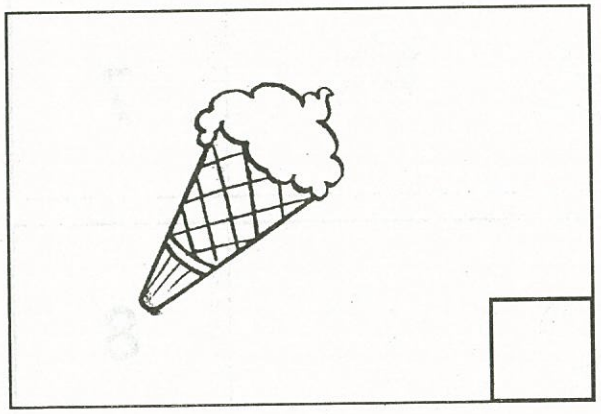

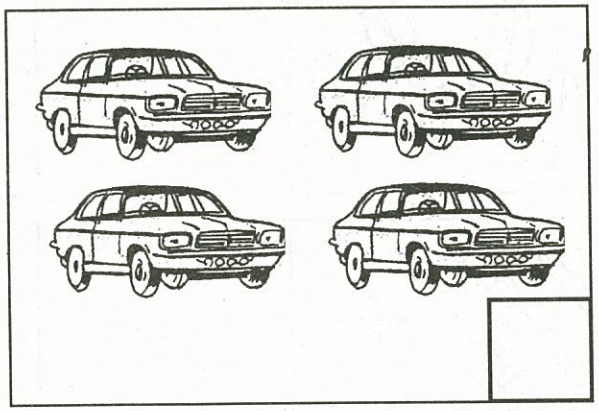

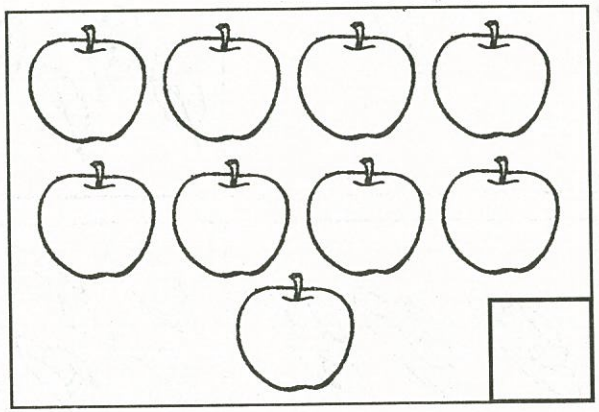

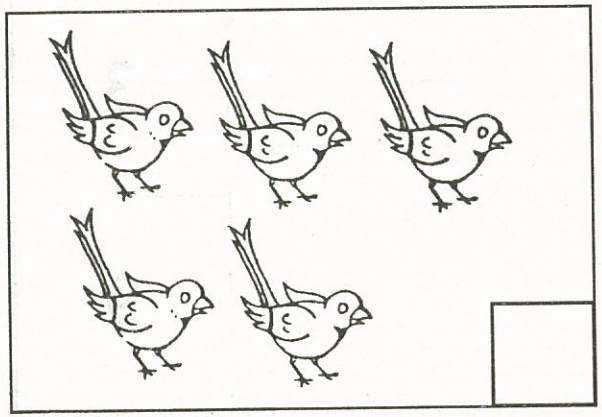

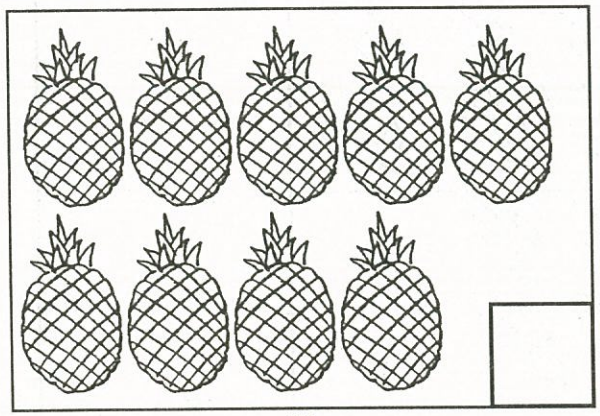

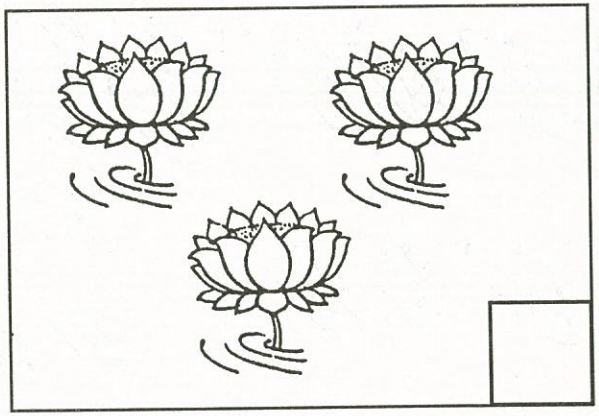

9 को मिलाएं :-

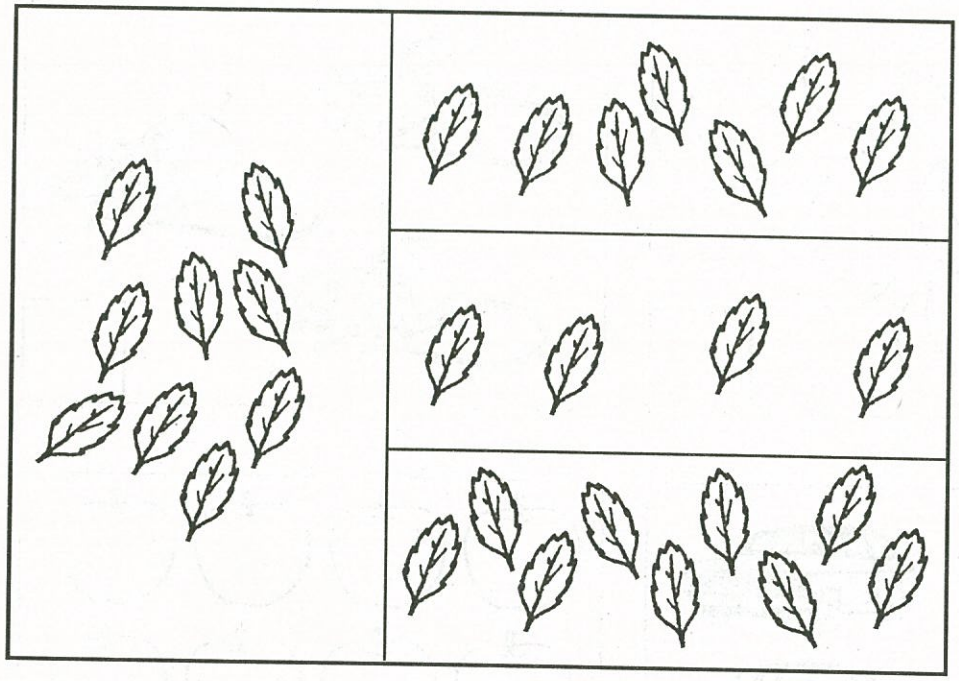

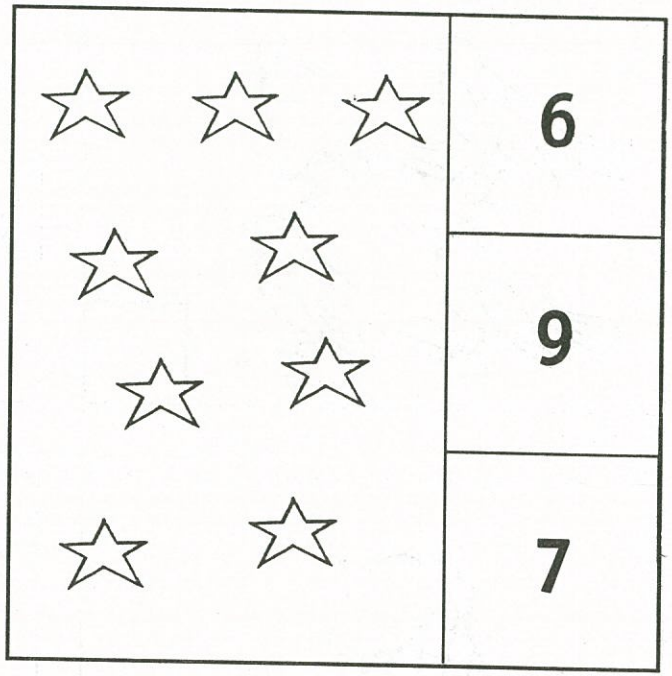

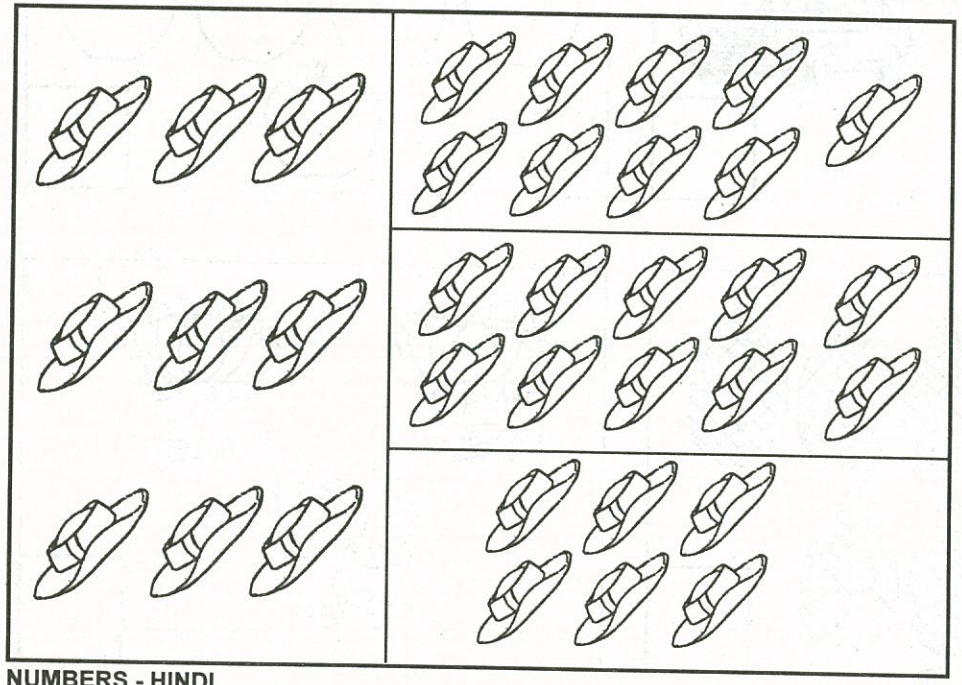

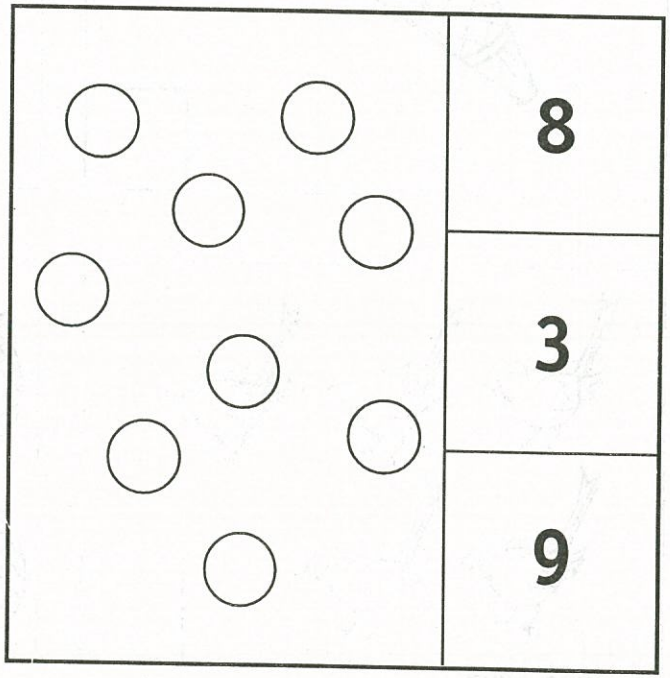

9 गिनें और लिखें :-

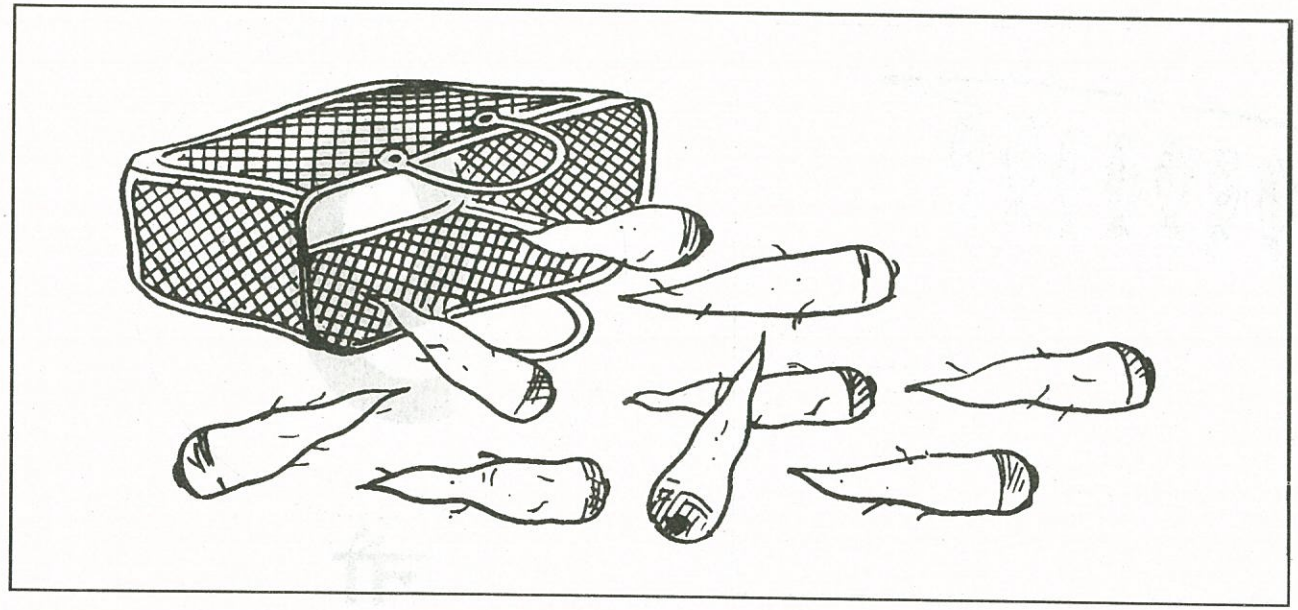

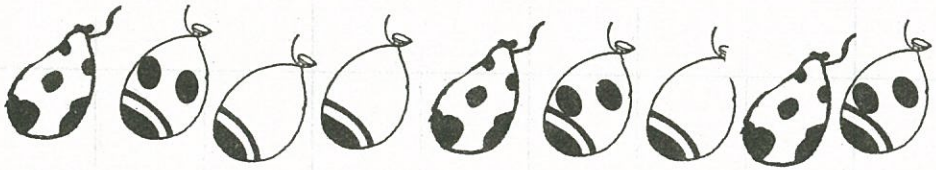

9

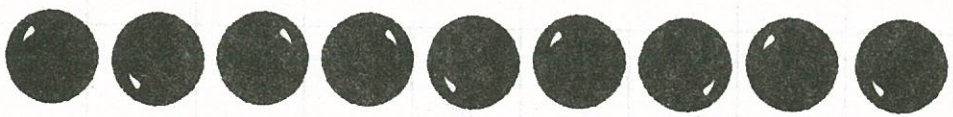

9

9

नौ

9	9	9	9	9	9	9	9	9	9	9	9	9	9	9	9	9	9	9	9	9
9	9	9	9	9	9	9	9	9	9	9	9	9	9	9	9	9	9	9	9	9

9 बोलें और लिखें :-

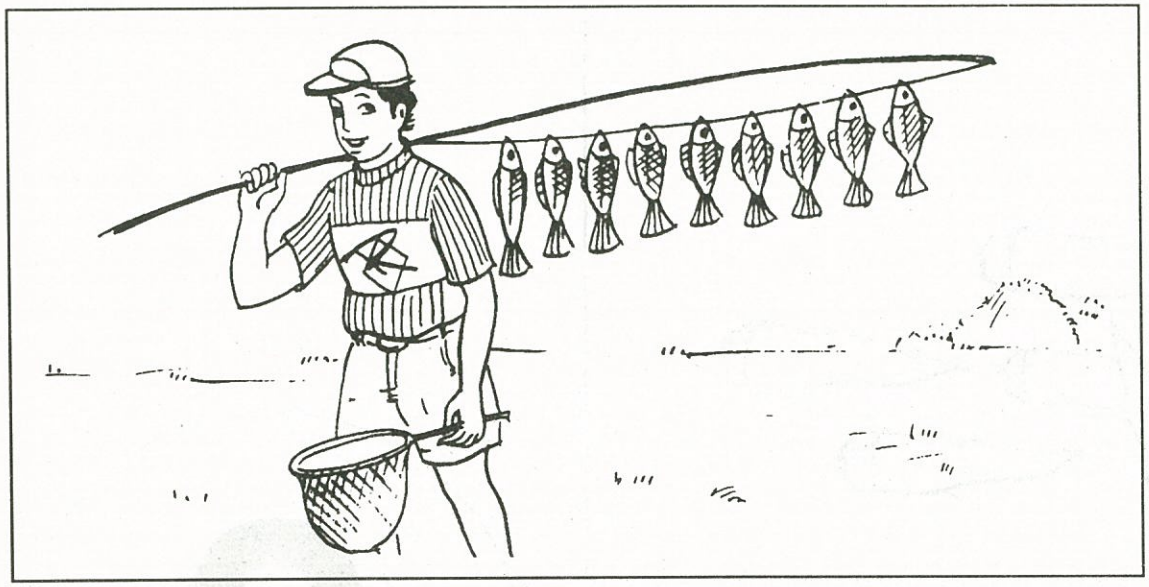

9

नौ

9	9	9	9	9	9	9	9	9	9	9	9	9	9	9	9	9

सही नम्बर पर गोला बनाएं :-

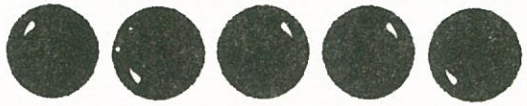	3	5	2
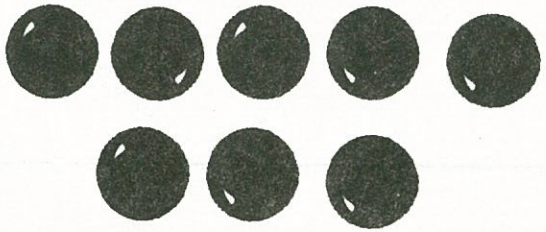	5	7	8
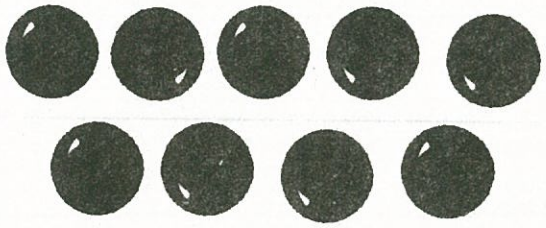	9	5	4
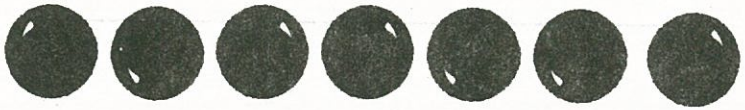	3	5	6
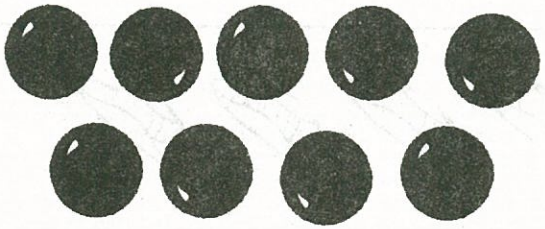	7	9	3

नम्बर को वस्तु से जोड़ें :-

7	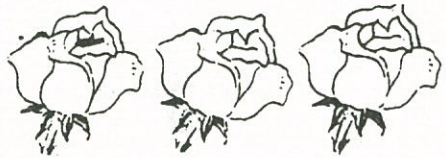
3	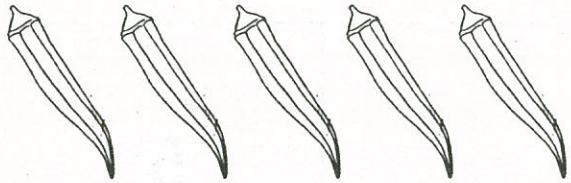
5	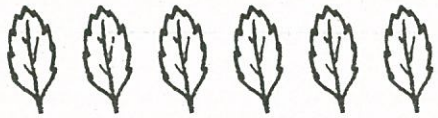
9	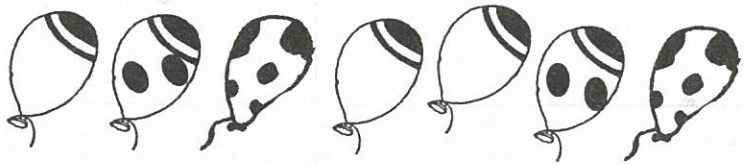
6	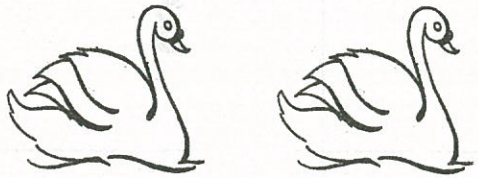
2	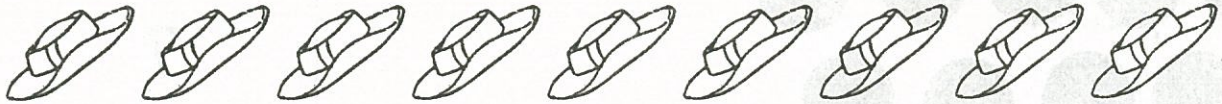

हर समूह को सही नम्बर से जोड़ें :-

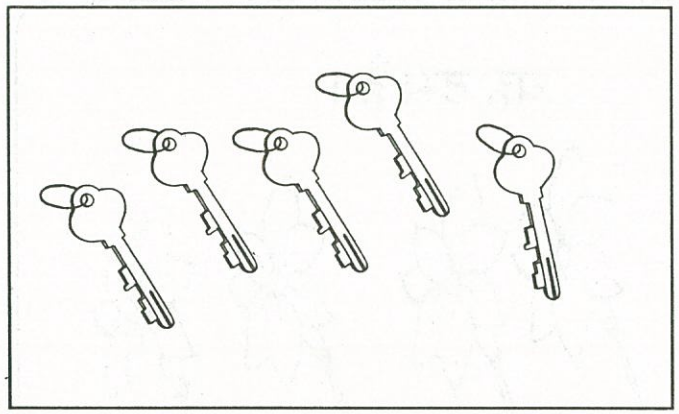

9
3
5

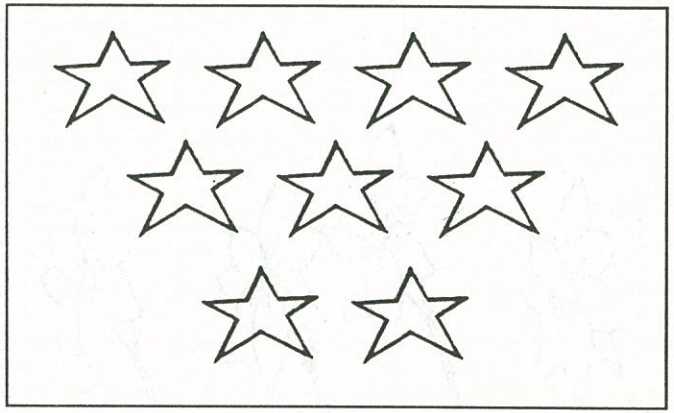

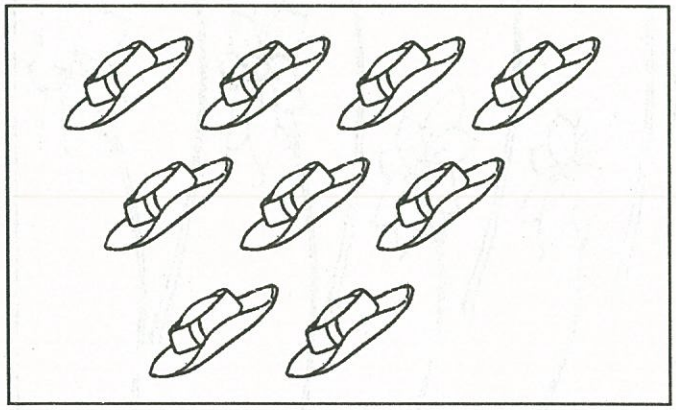

5
7
9

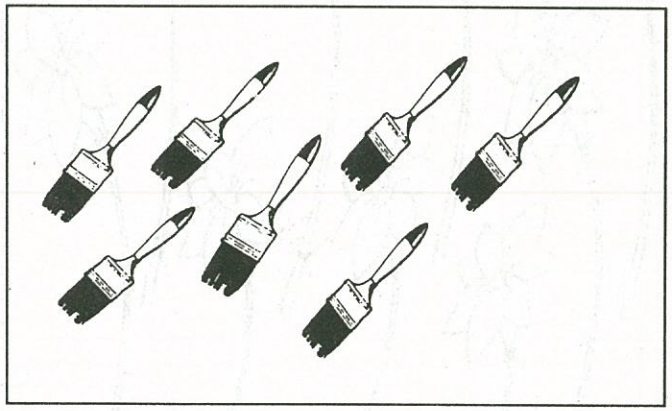

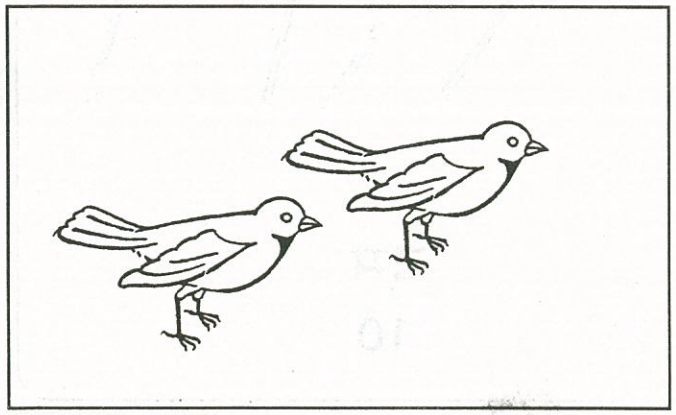

4
1
2

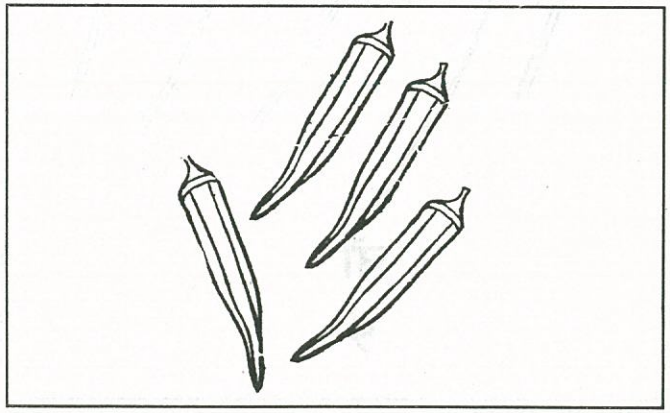

दस क्या है ?

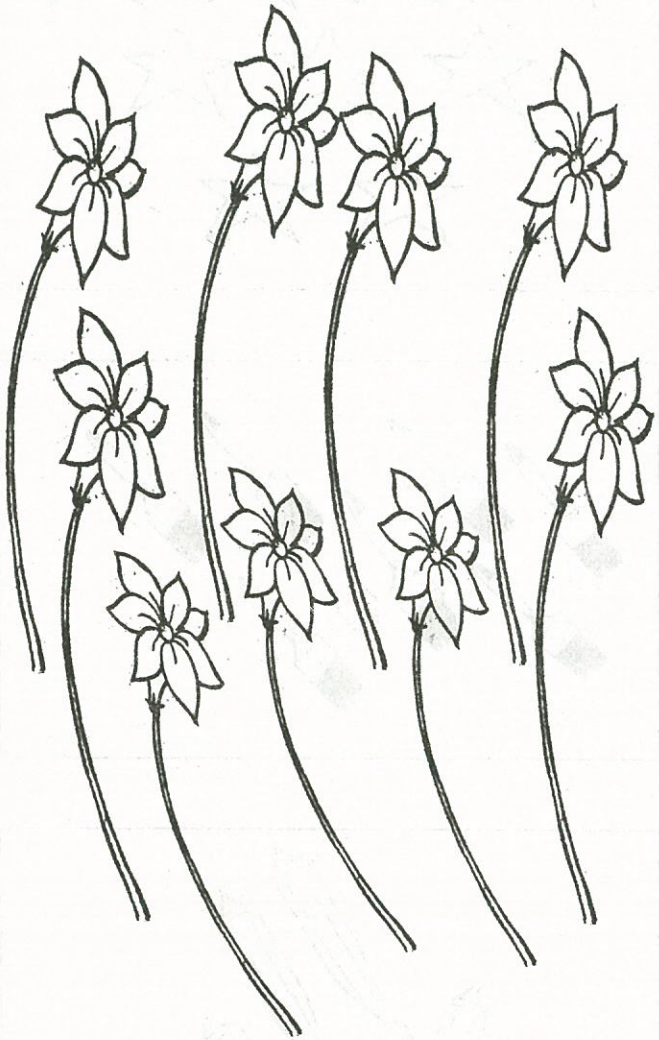

नौ
9

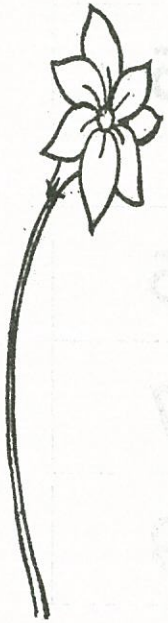

एक
1

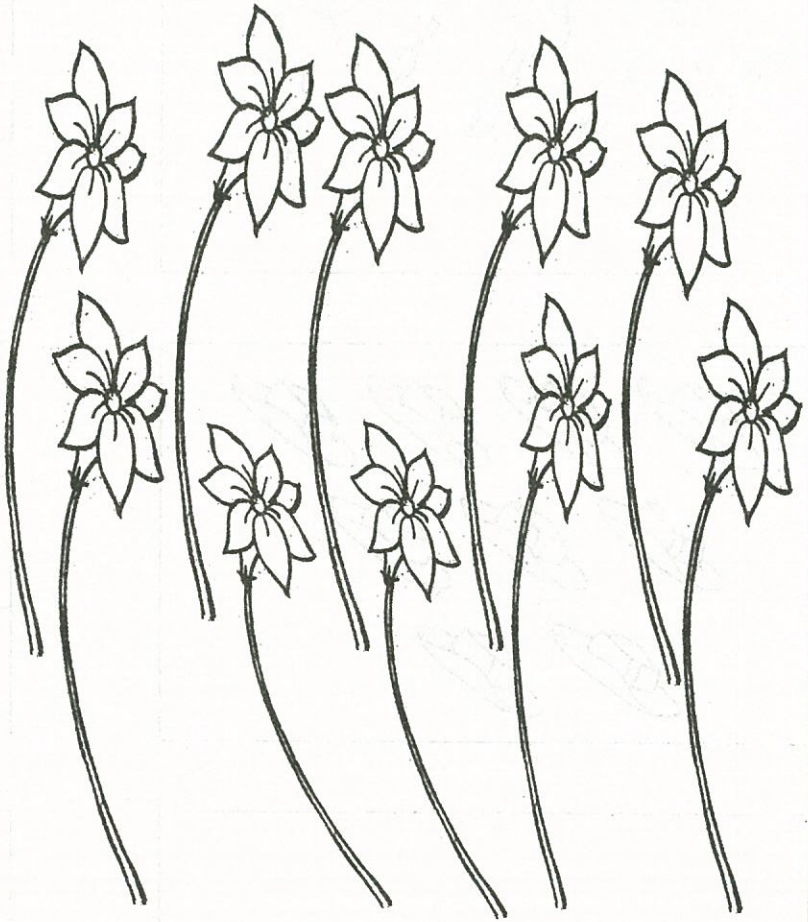

यह दस है।

दस
10

10 के समूह को टिक लगाएं :-

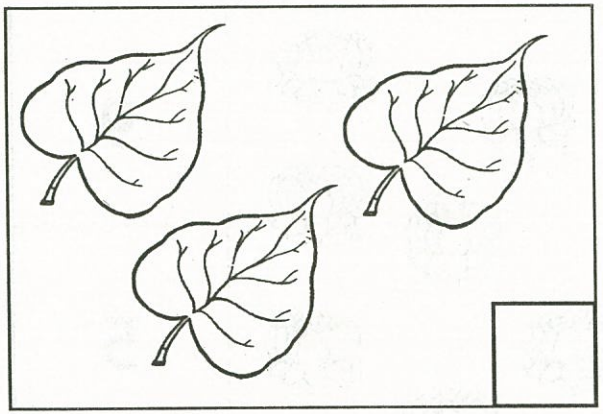

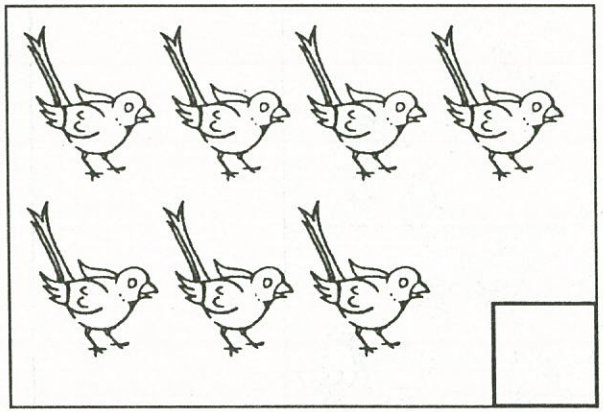

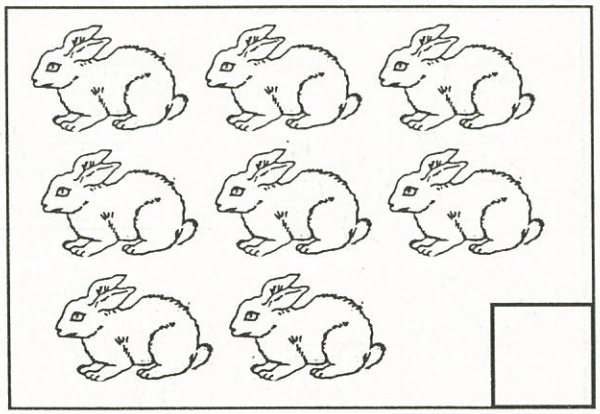

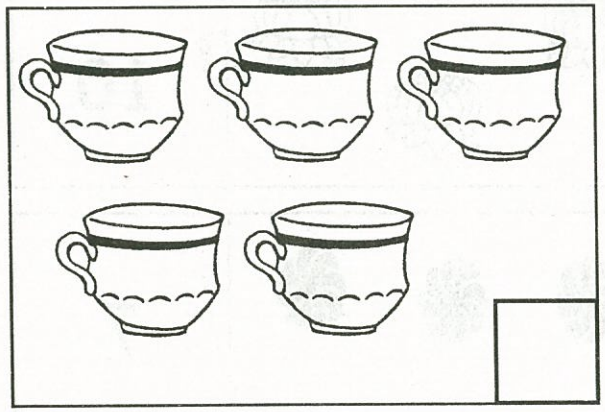

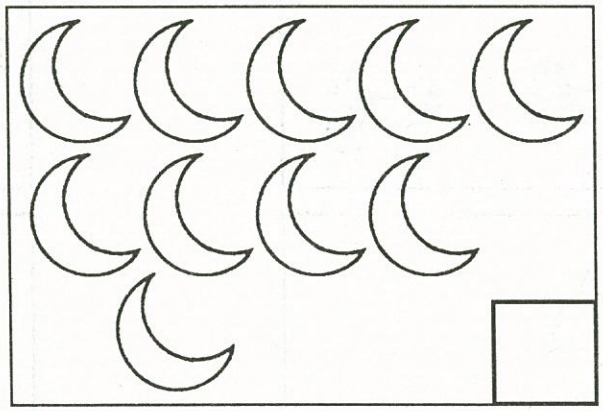

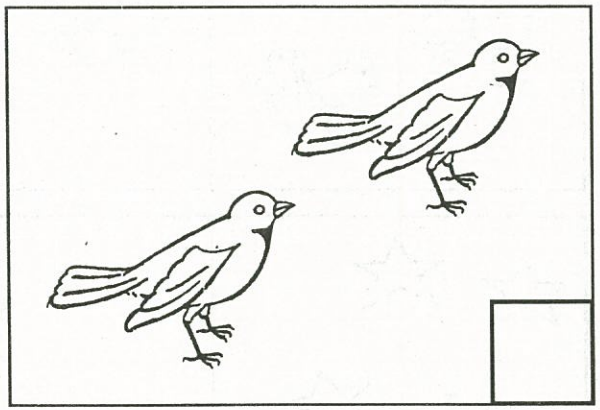

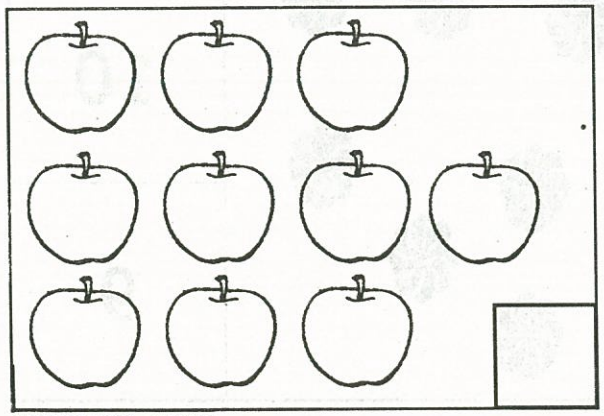

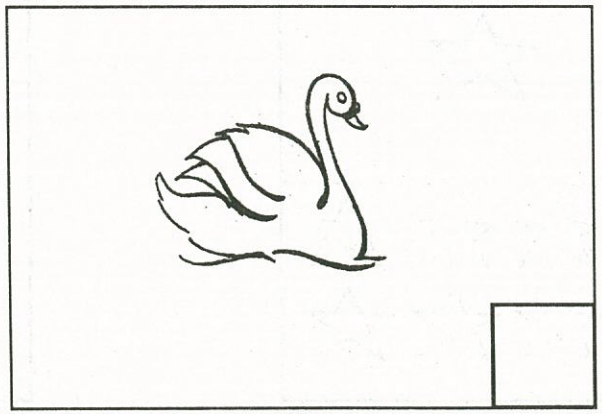

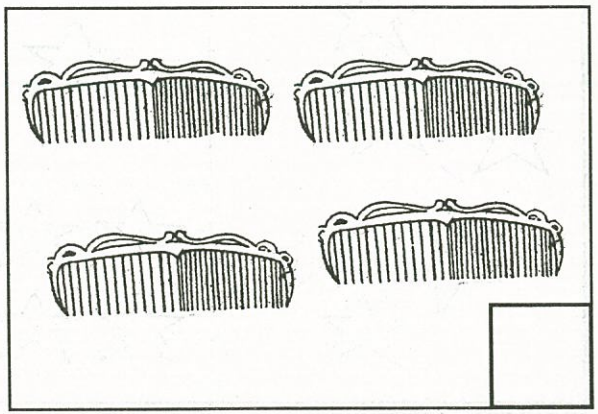

दस को जोड़ें :-

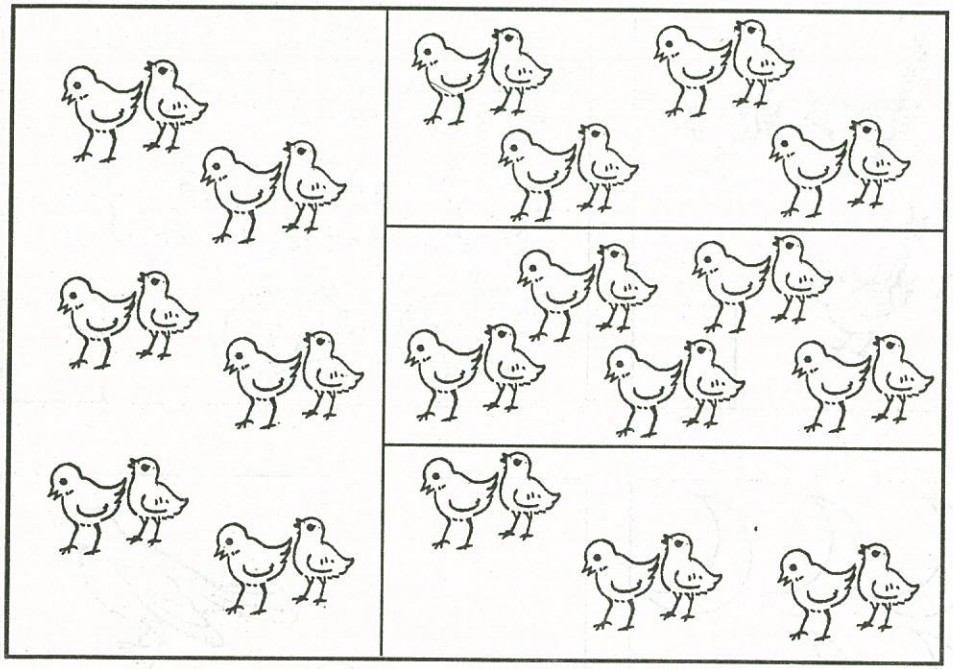

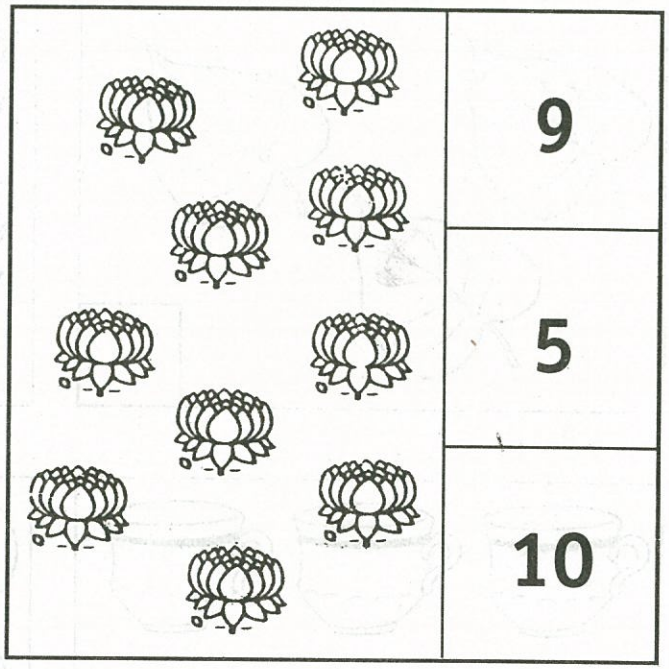

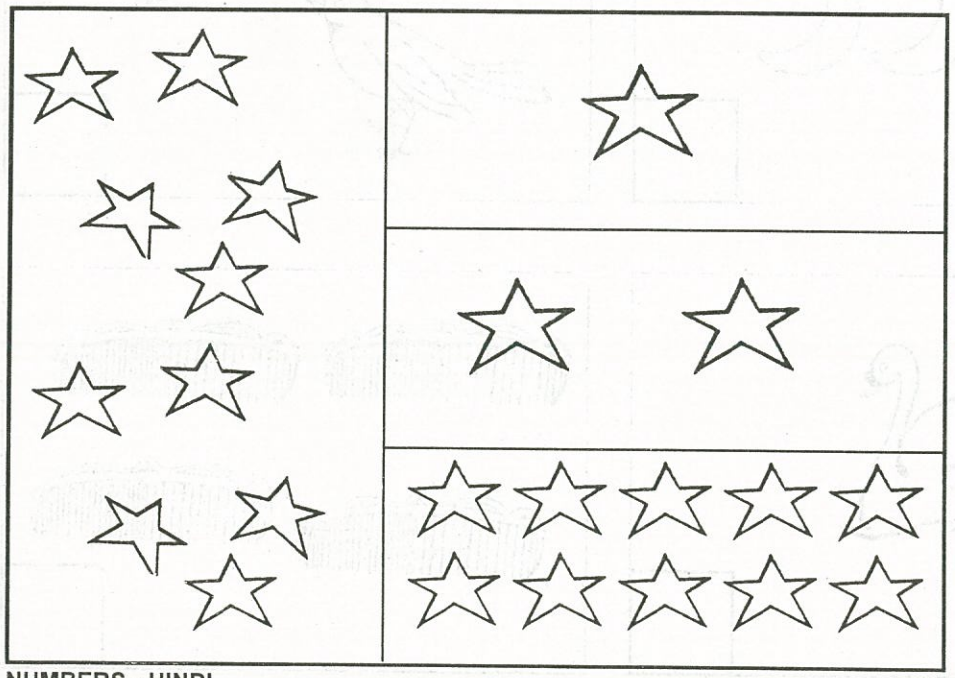

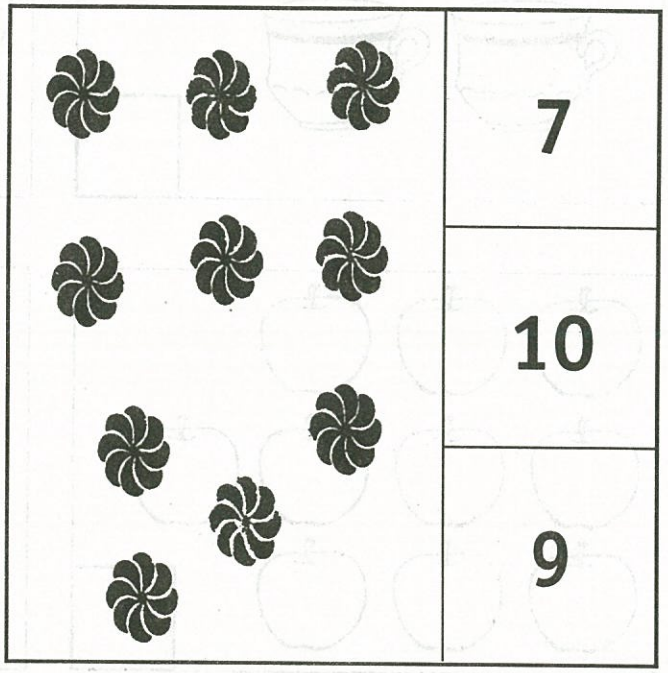

10 गिनें और लिखें :-

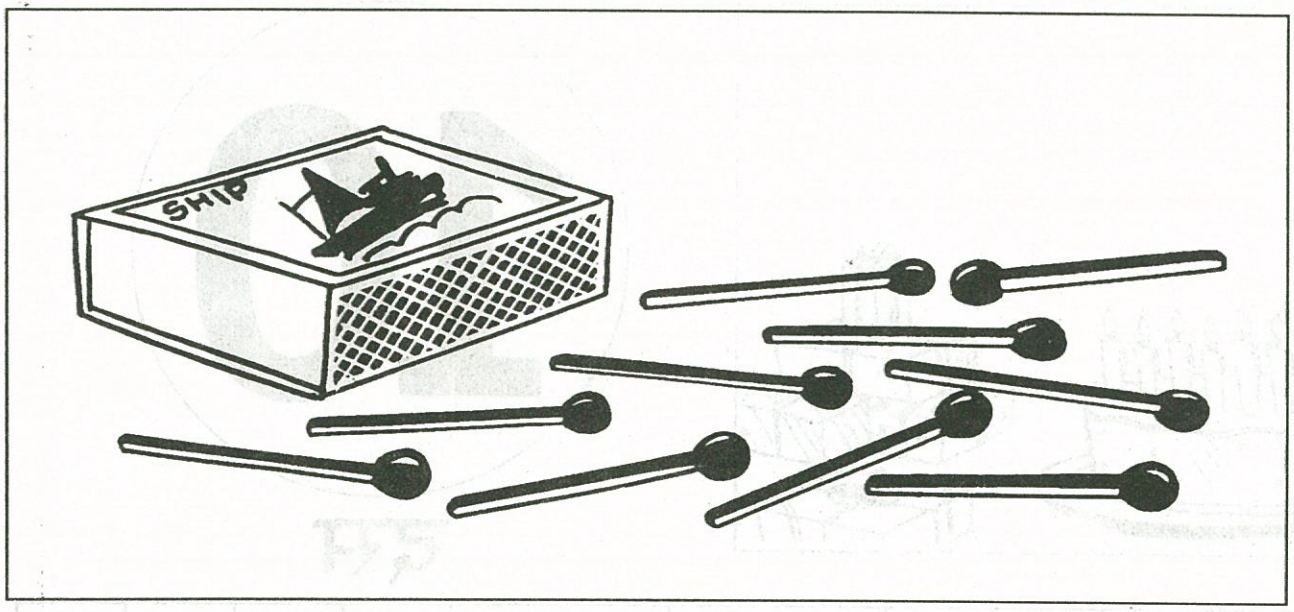

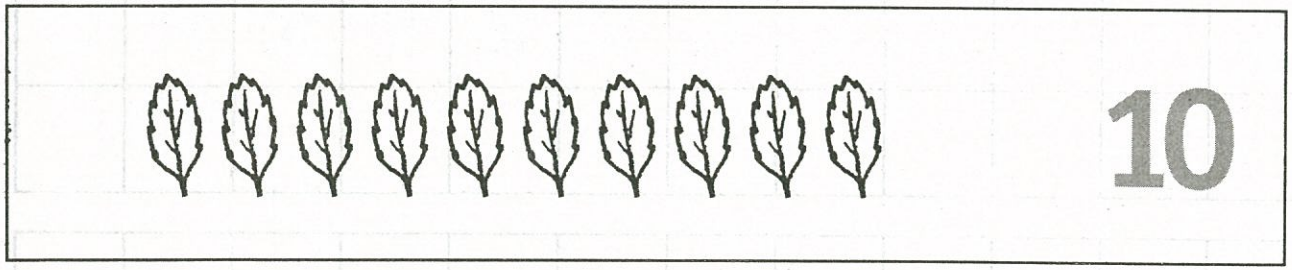

10

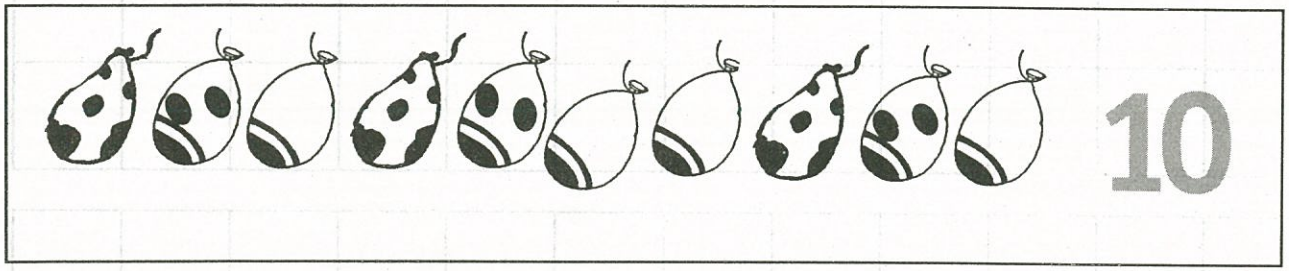

10

10

दस

10	10	10	10	10	10	10	10	10	10	10	10	10	10	10	10	10	10	10	10	10
10	10	10	10	10	10	10	10	10	10	10	10	10	10	10	10	10	10	10	10	10

10 बोलें और लिखें :-

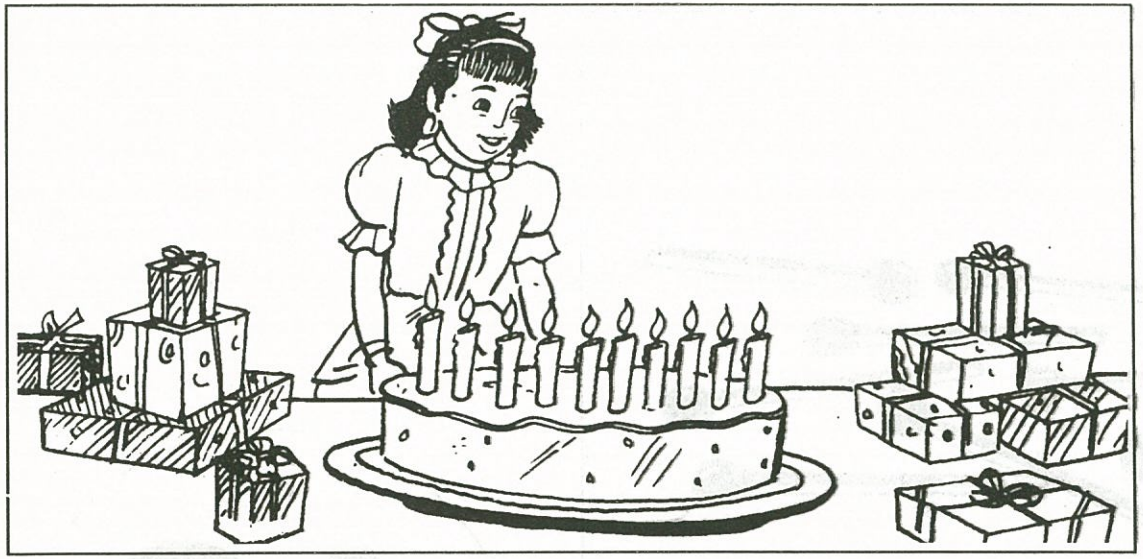

10

दस

10	10	10	10	10	10	10	10	10	10	10	10	10	10	10	10	10

सही नम्बर पर गोला बनाएं :-

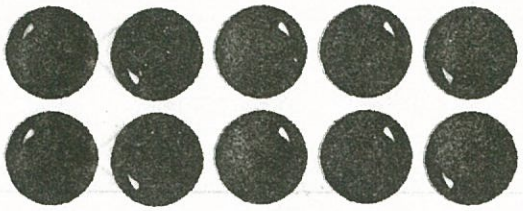	7	10	2
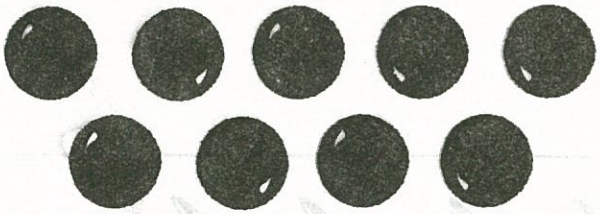	9	3	8
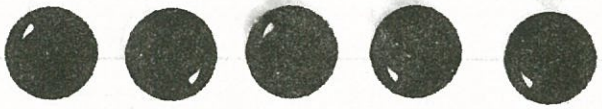	4	2	5
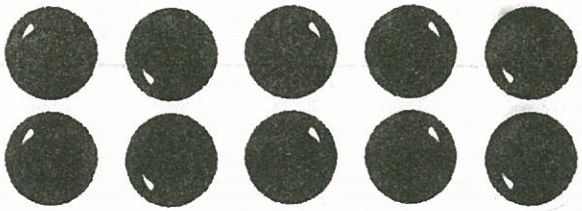	3	6	10
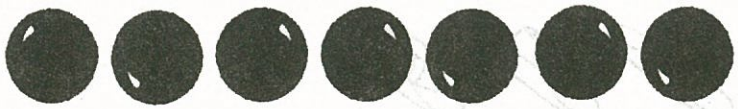	7	4	5

नम्बर से वस्तु को जोड़ें :-

8	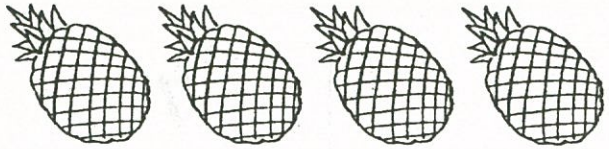
6	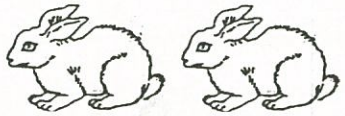
7	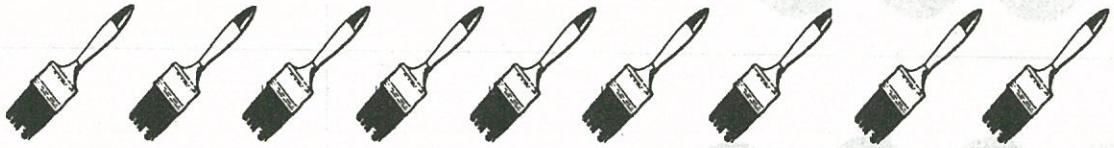
2	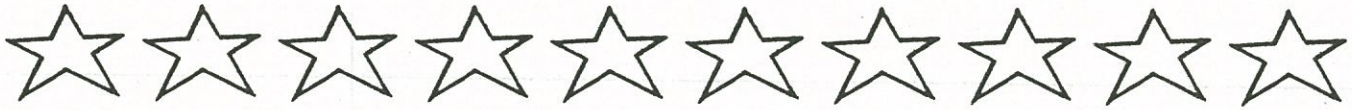
4	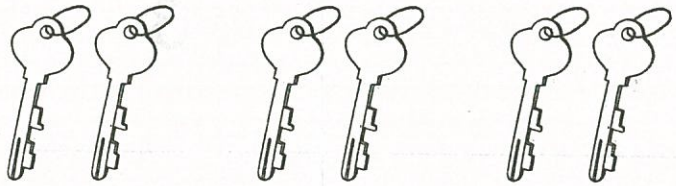
10	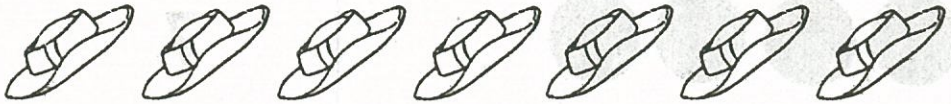

हर समूह को सही नम्बर से जोड़ें :-

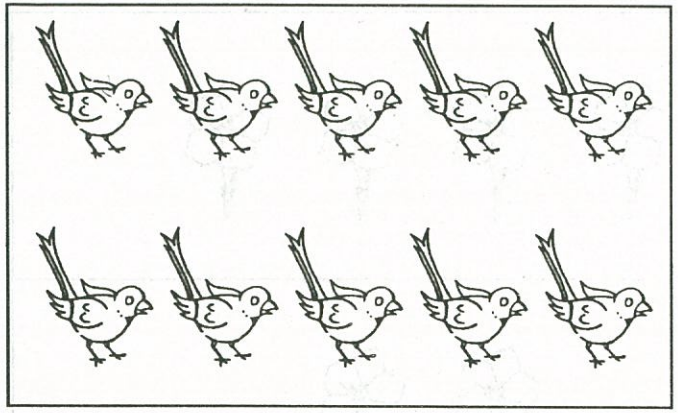

6
10
2

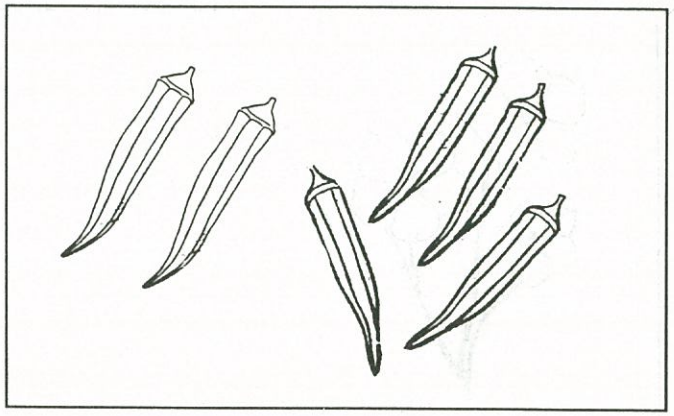

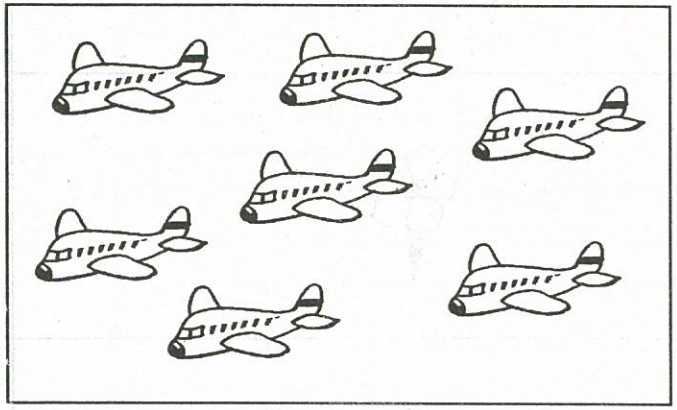

10
9
7

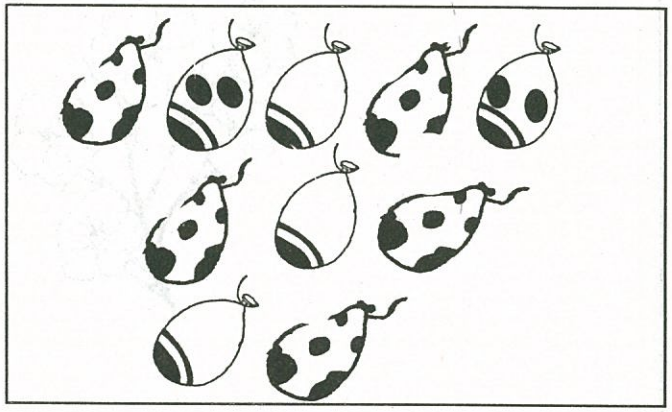

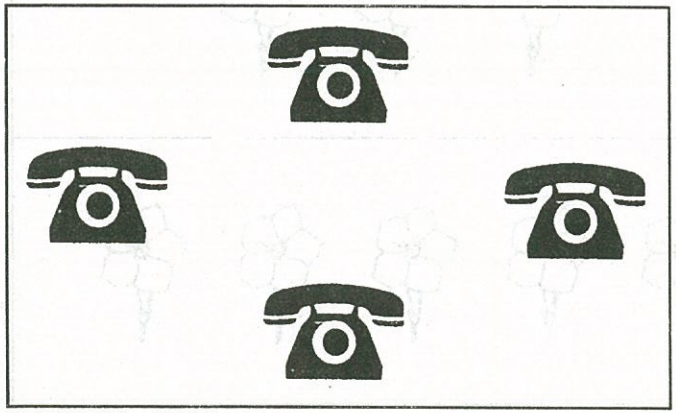

4
3
5

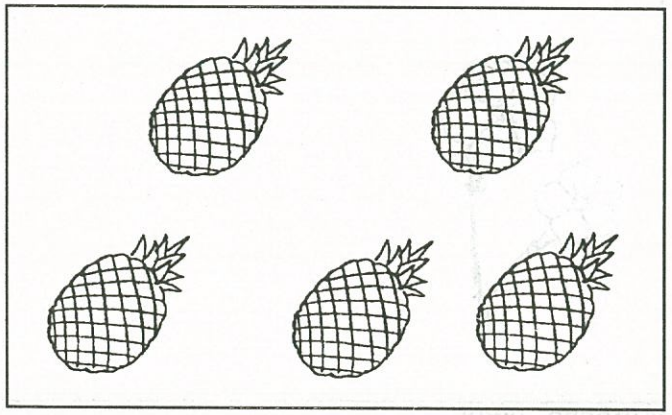

समान नम्बर वाले फूलों को जोड़ें :-

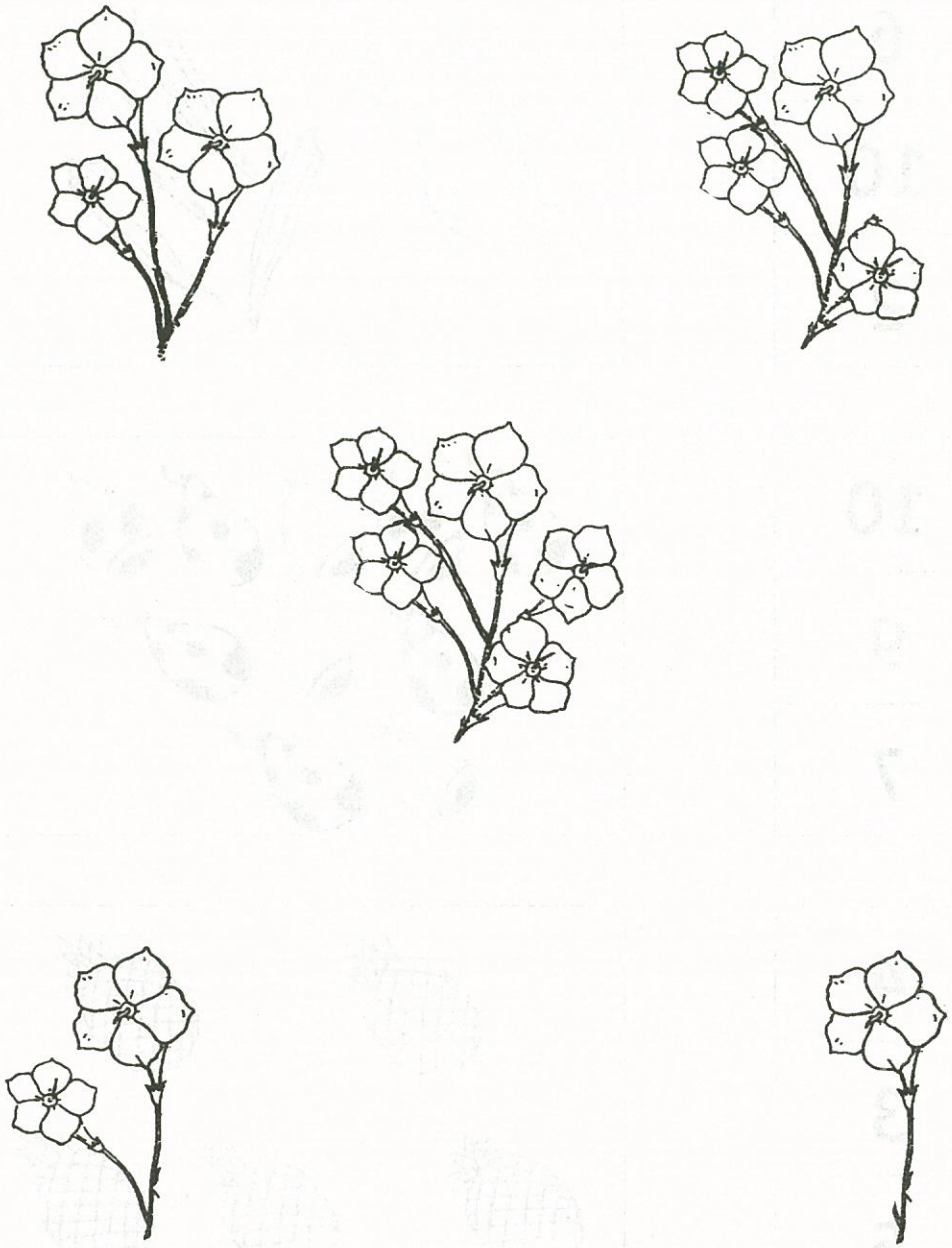

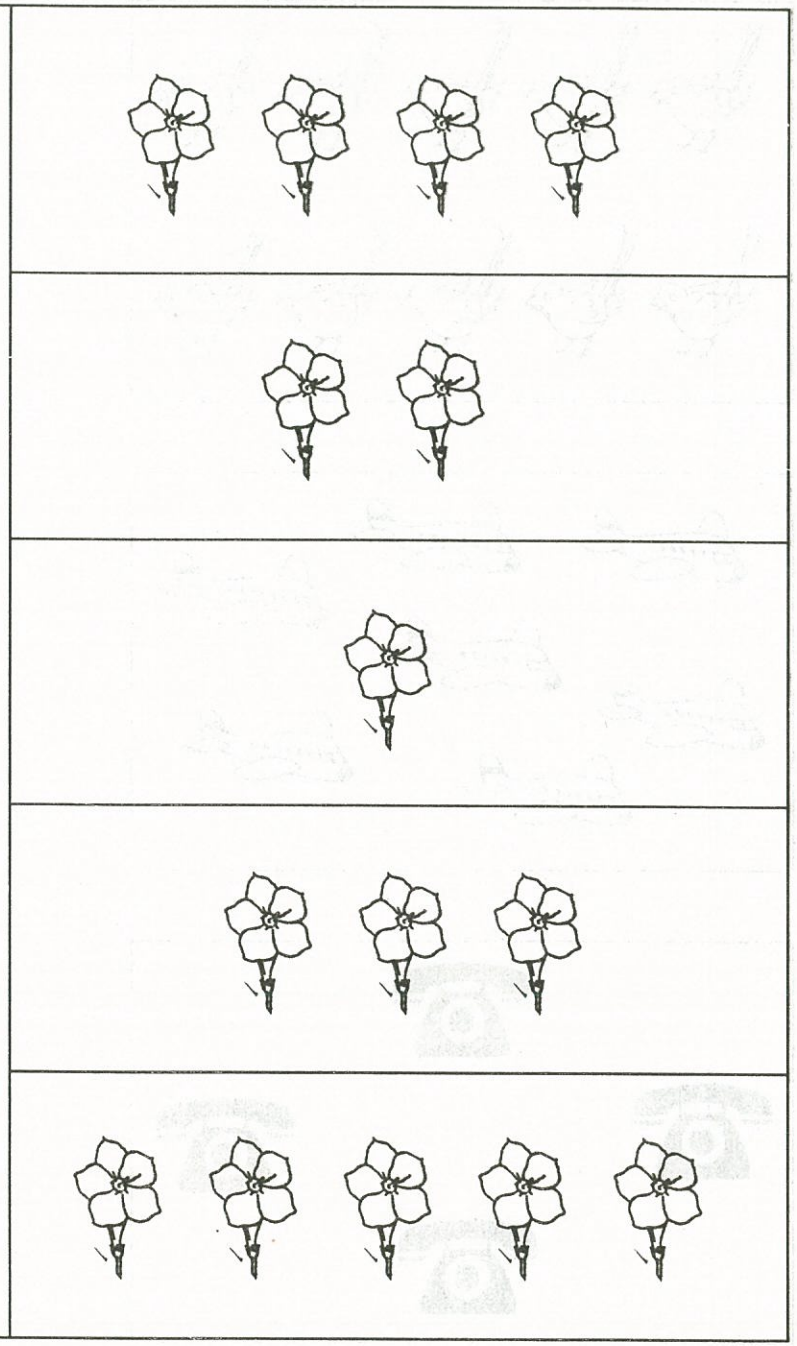

समान नम्बर वाले फूलों को जोड़ें :-

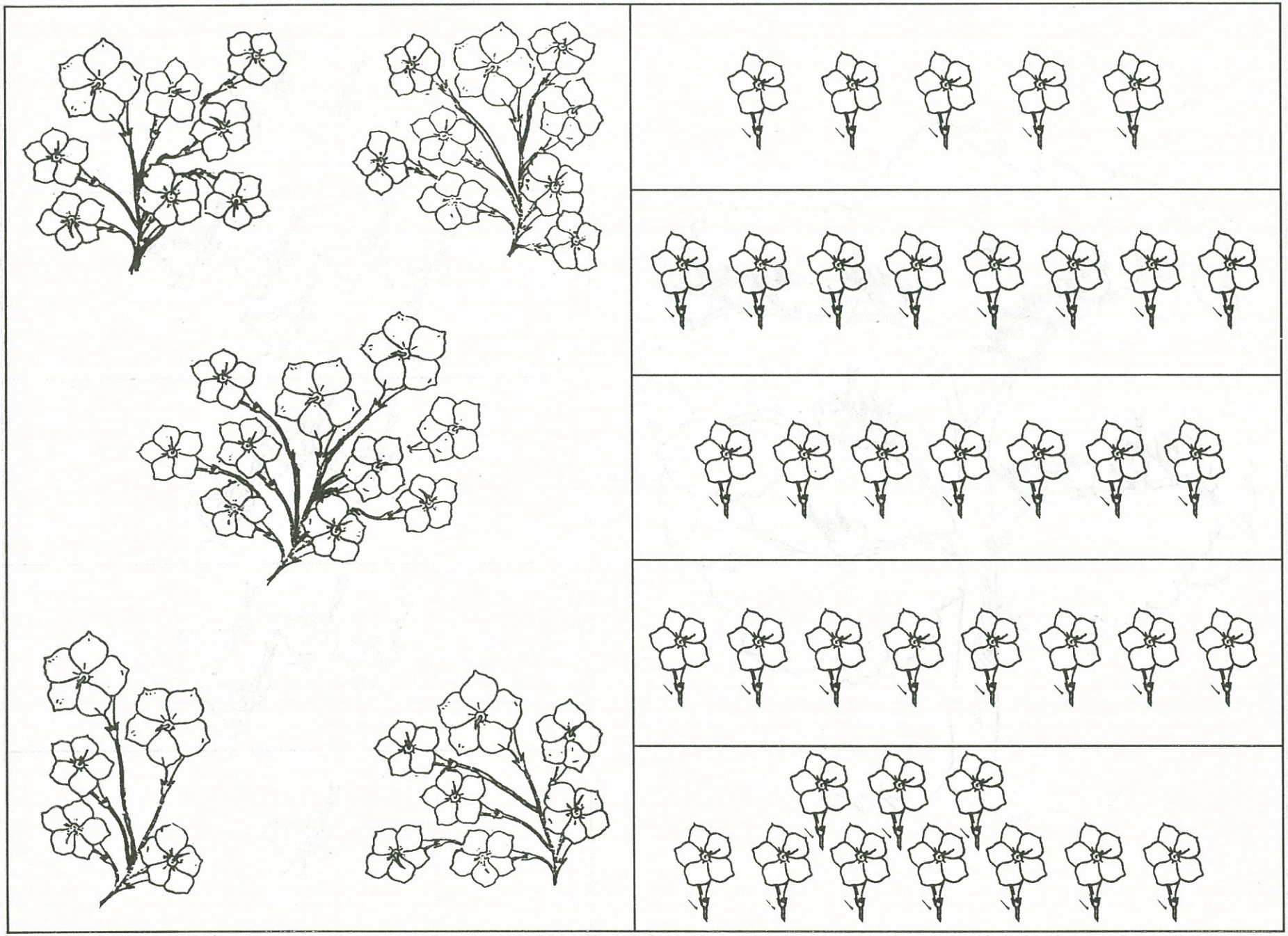

समान नम्बर वाले पक्षियों को जोड़ें :-

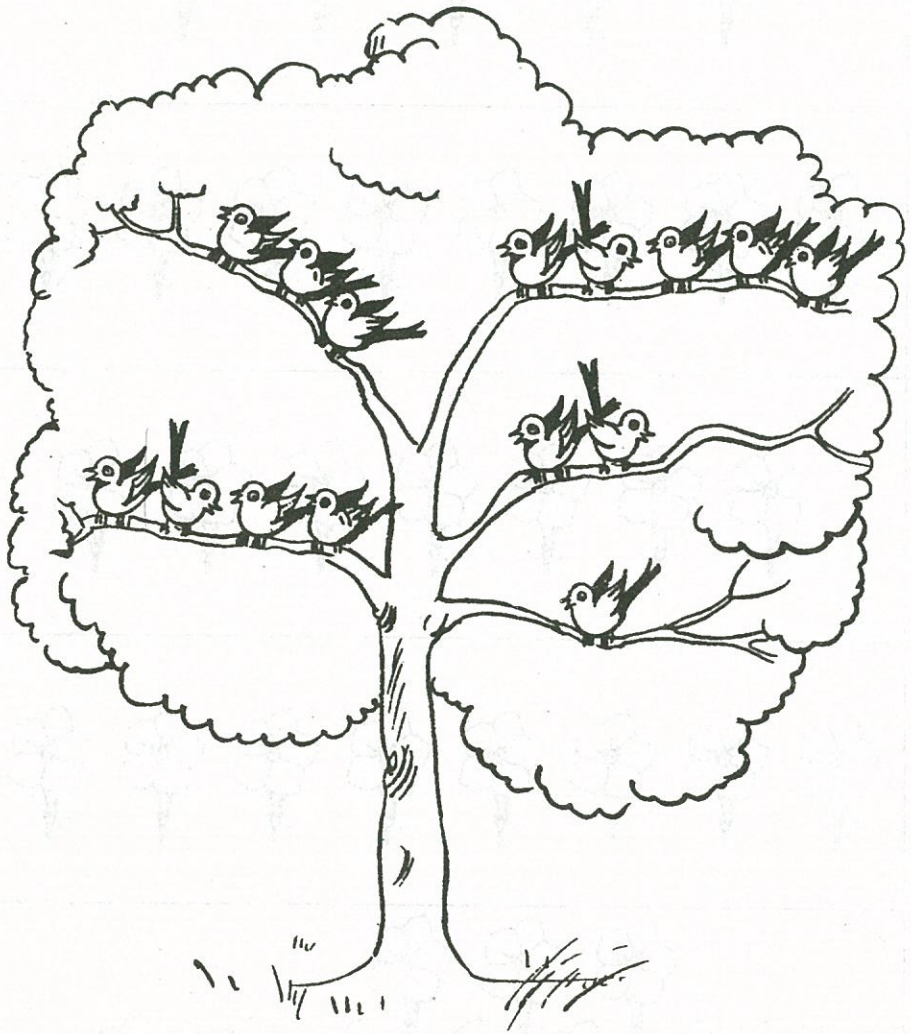

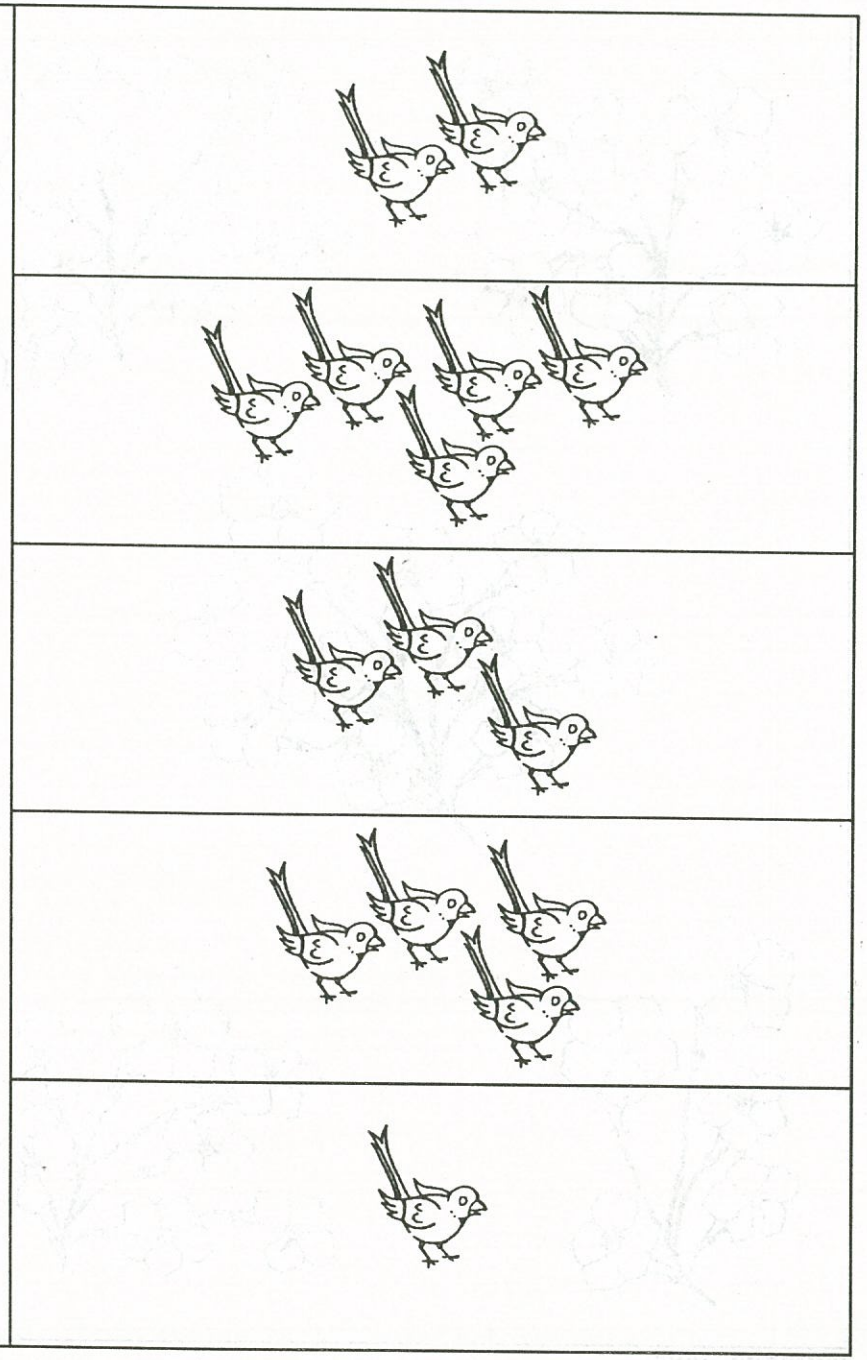

समान नम्बर वाले पक्षियों को जोड़ें :-

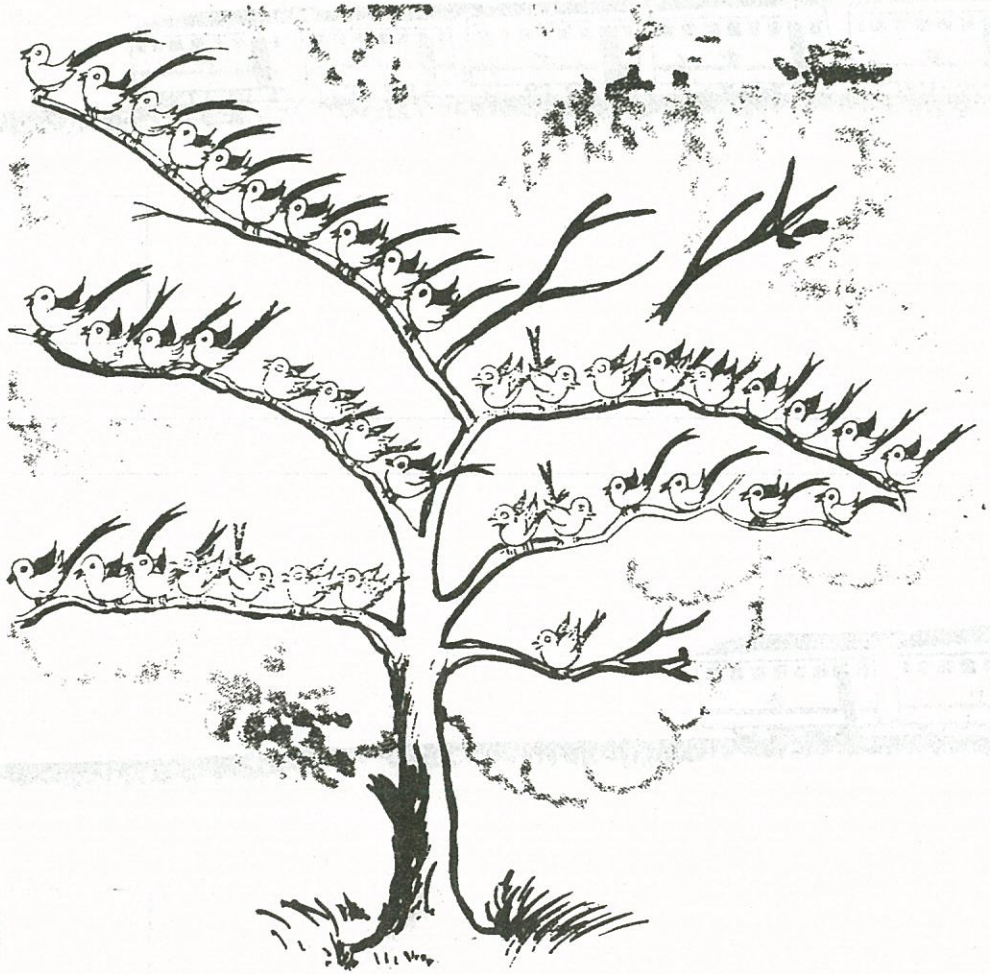

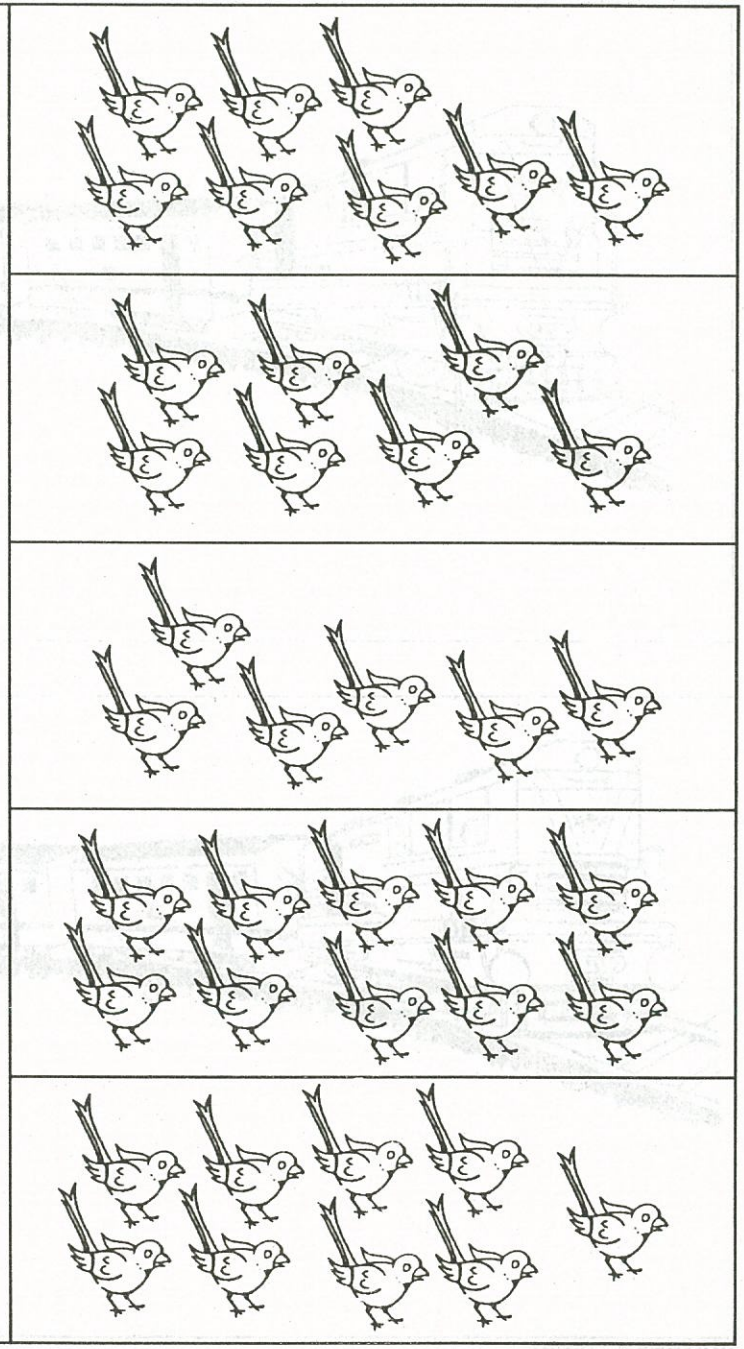

इंजन से कितने डब्बे जुड़ें हुए हैं ?

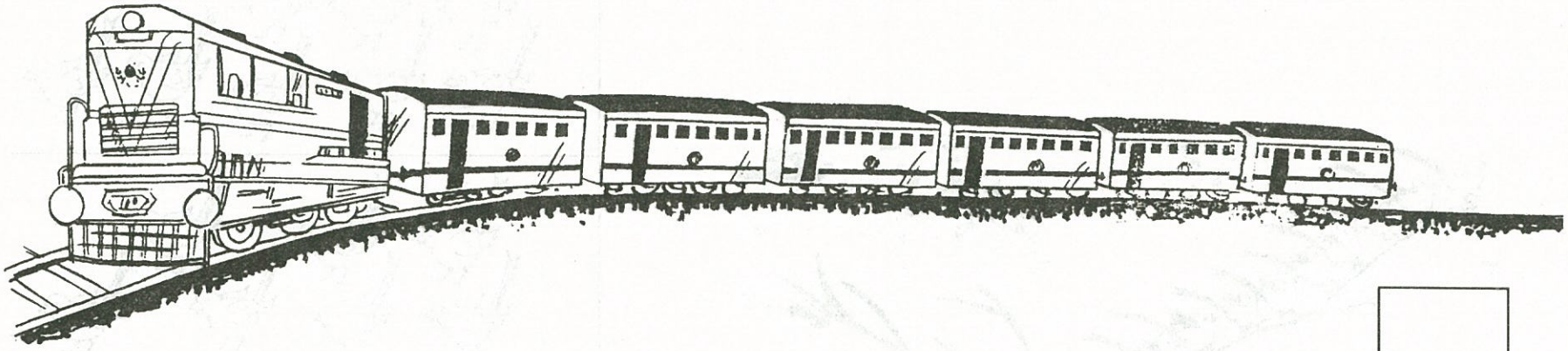

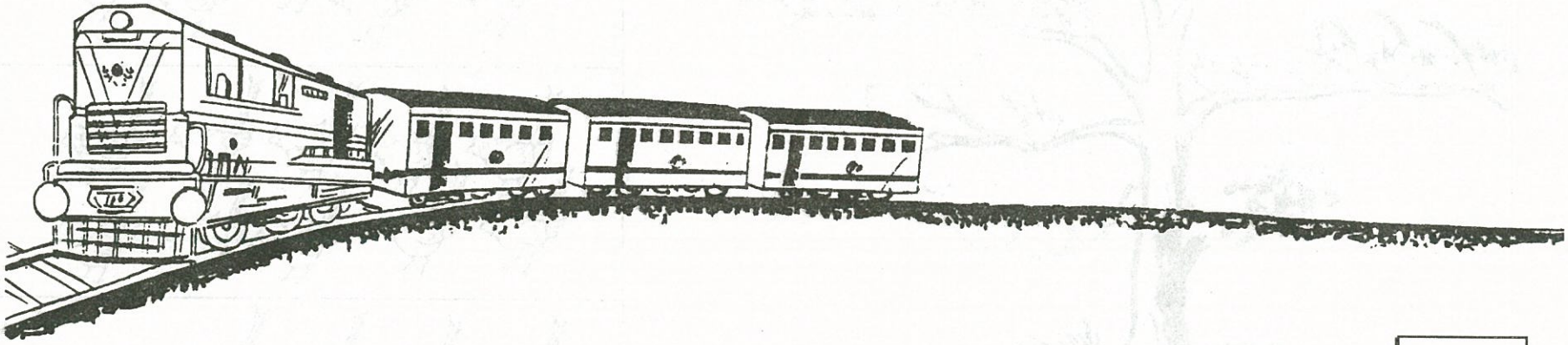

इंजन से कितने डब्बे जुड़ें हुए हैं ?

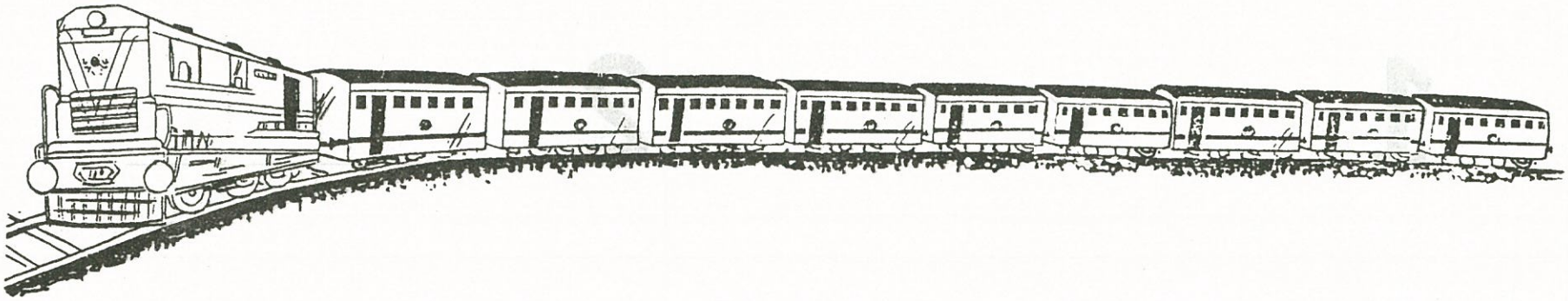

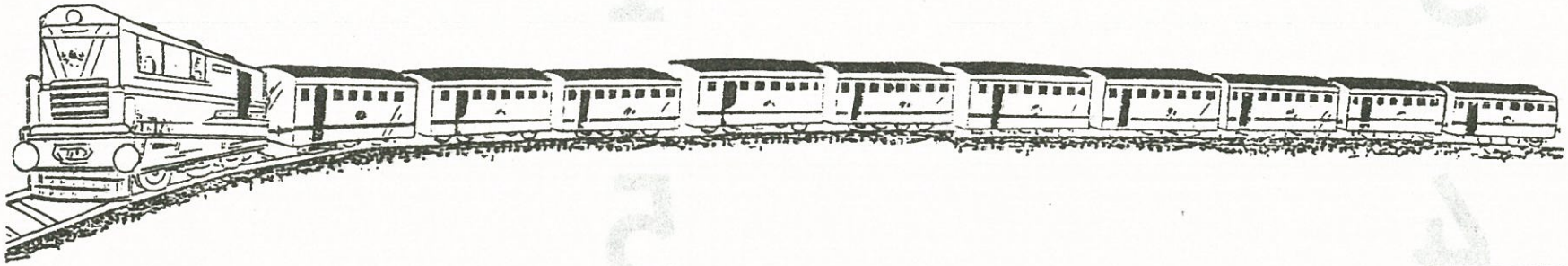

इनके बाद क्या आता है ?

1 _____

2 _____

2 _____

4 _____

3 _____

1 _____

4 _____

5 _____

इनके बाद क्या आता है ?

6 _____

9 _____

9 _____

8 _____

7 _____

6 _____

8 _____

7 _____

इनसे पहले क्या आता है ?

_____ 2	_____ 4
_____ 3	_____ 2
_____ 4	_____ 5
_____ 5	_____ 3

इनसे पहले क्या आता है ?

_____ 6	_____ 9
_____ 7	_____ 10
_____ 8	_____ 8
_____ 9	_____ 7

गायब नम्बर को लिखें :-

1		3		5
	2		4	
1	2			
1				
	2			

गायब नम्बर को लिखें :-

		3		
			4	
				5
1				5

गायब नम्बर को लिखें :-

6		8		10
	7		9	
6		8		10
	7		9	
6		8		10

गायब नम्बर को लिखें :-

6			9	
	5		7	
			8	
3				
				10

प्रश्नों का उत्तर दें :-

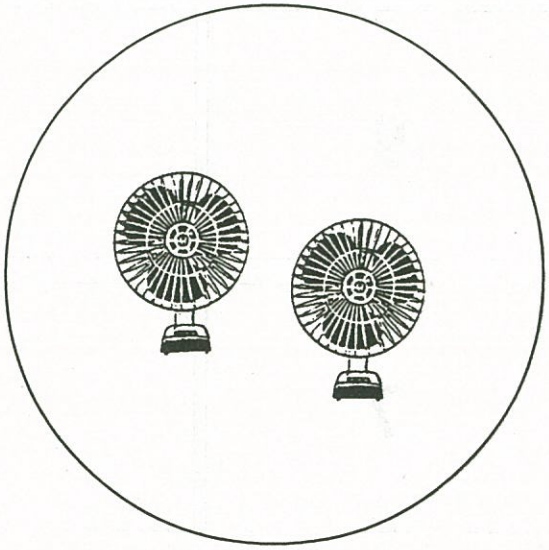

वहां कितने पंखे हैं ?

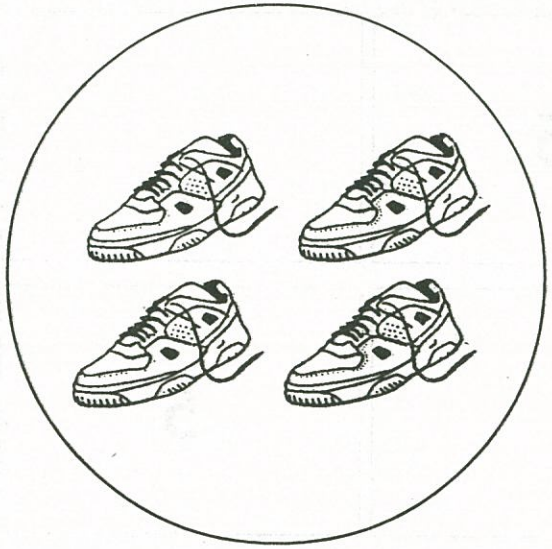

वहां कितने जूते हैं ?

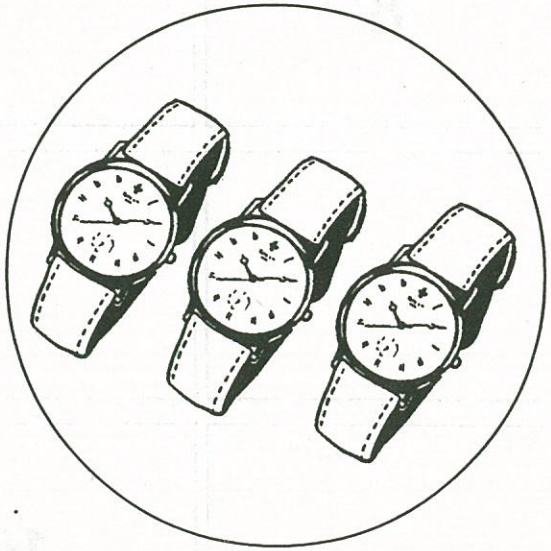

वहां कितनी घड़ियां हैं ?

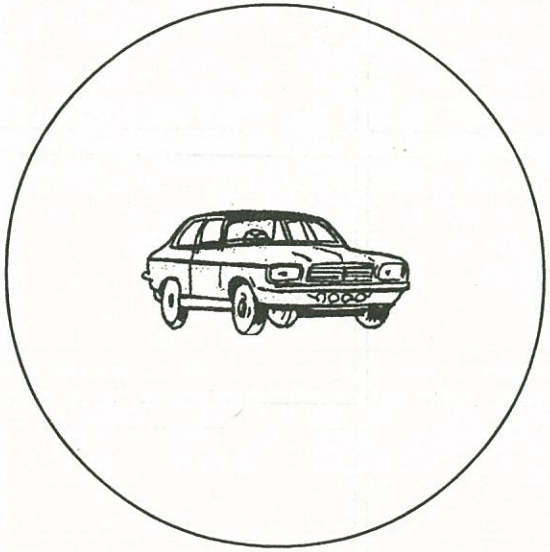

वहां कितनी कारें हैं ?

प्रश्नों का उत्तर दें :-

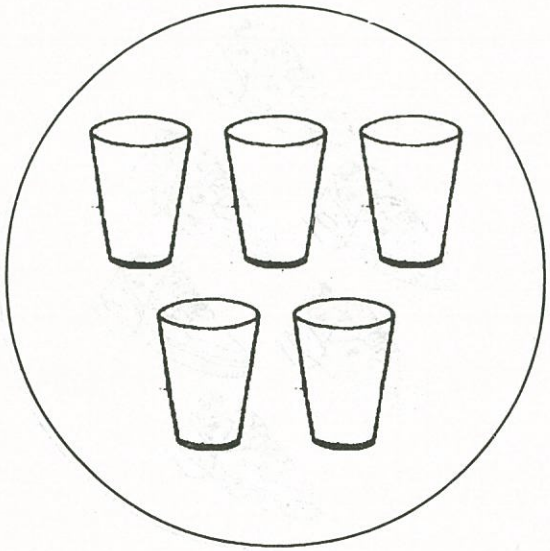

वहां कितने गिलास हैं ?

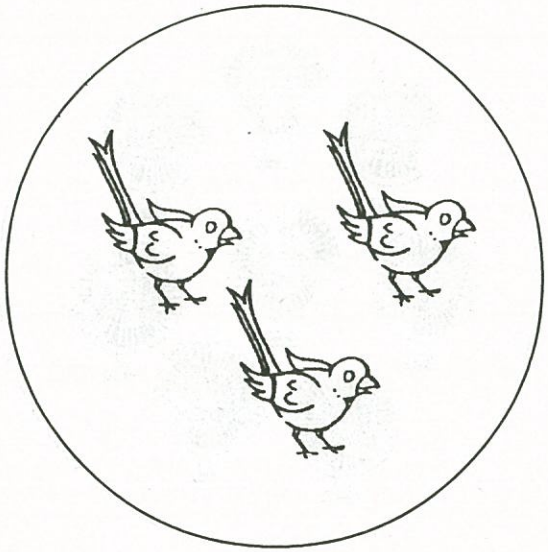

वहां कितने पक्षी हैं ?

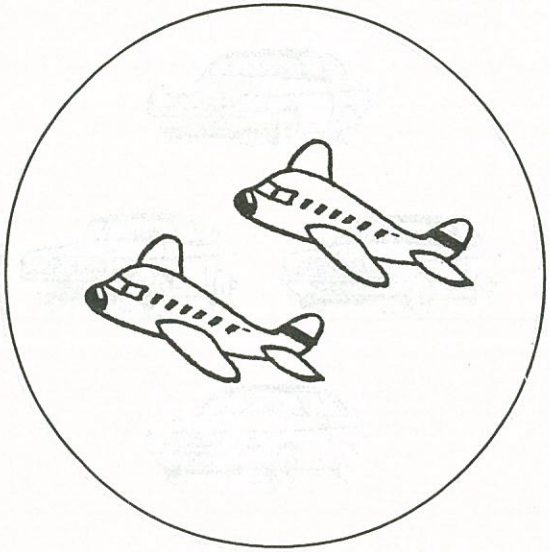

वहां कितने हवाई जहाज़ हैं ?

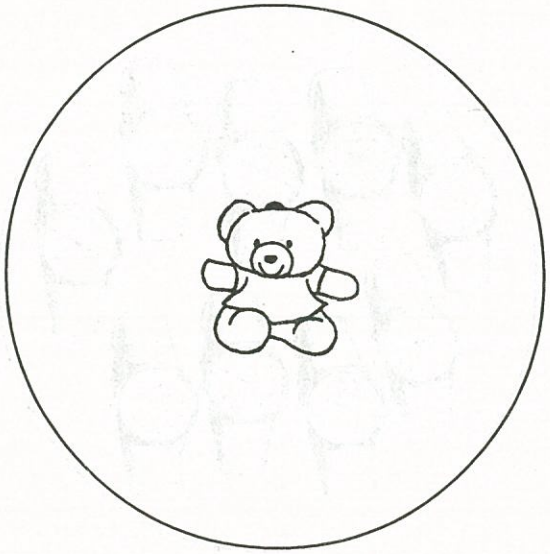

वहां कितने टेडी बेयर्स हैं ?

प्रश्नों के उत्तर दें :-

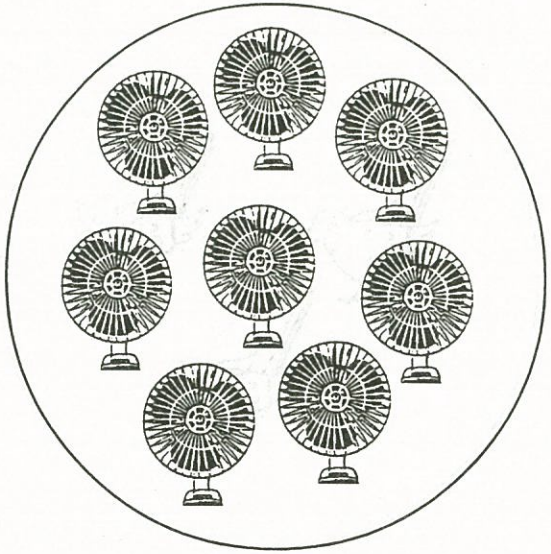

वहां कितने पंखे हैं ?

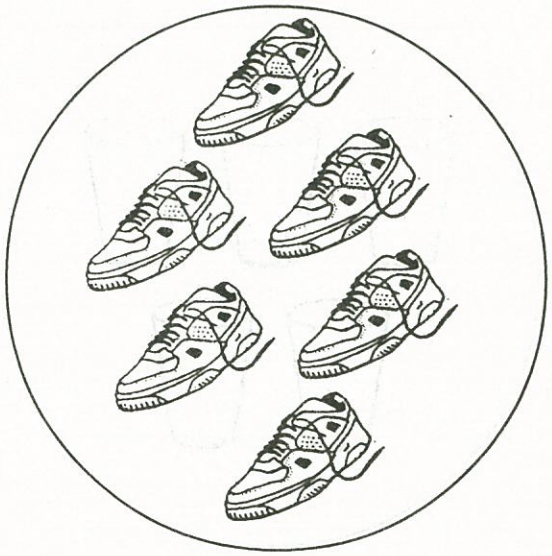

वहां कितने जूते हैं ?

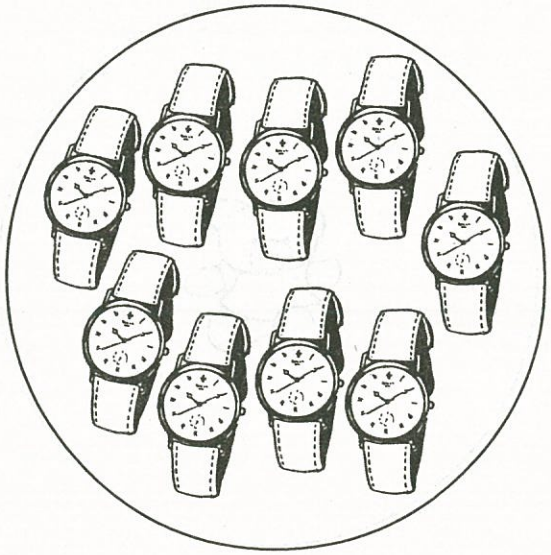

वहां कितनी घड़ियां हैं ?

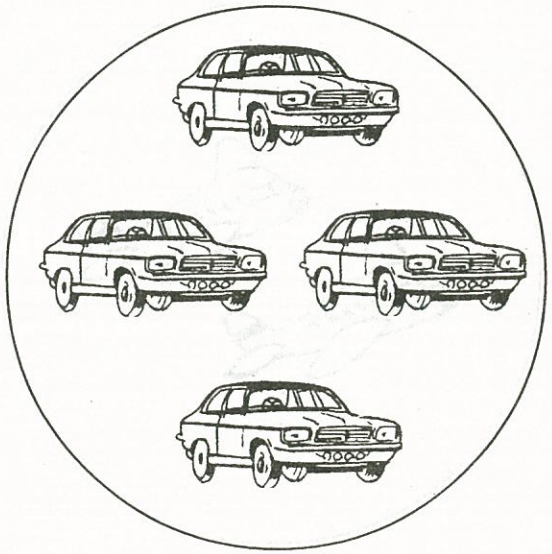

वहां कितनी कारें हैं ?

प्रश्नों के उत्तर दें :-

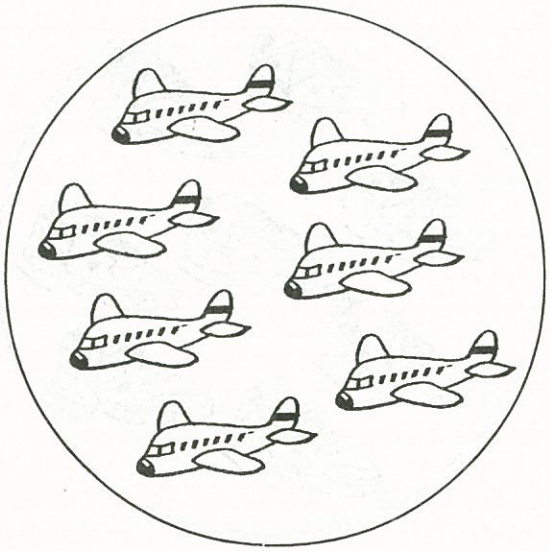

वहां कितने हवाई जहाज़ हैं ?

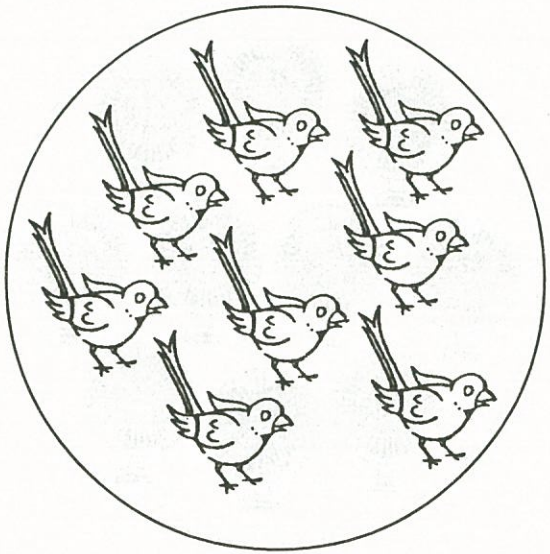

वहां कितने पक्षी हैं ?

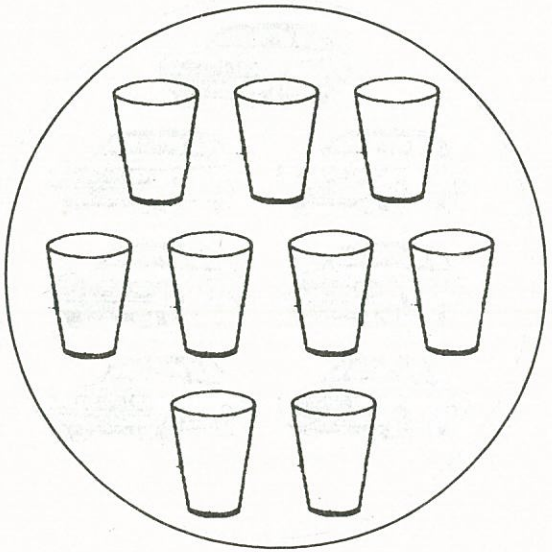

वहां कितने गिलास हैं ?

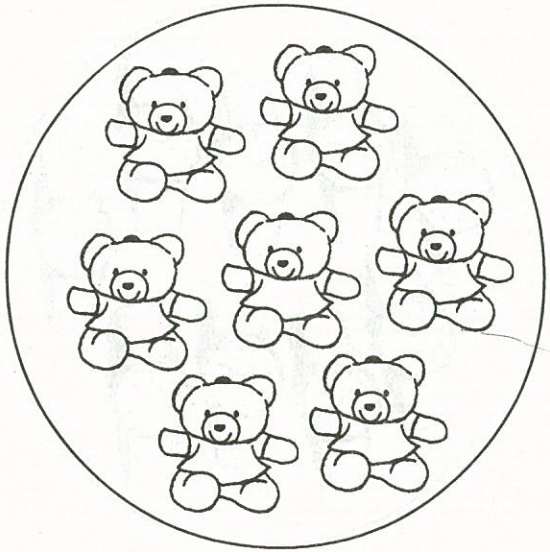

वहां कितने टेडी बेयर्स हैं ?

प्रश्नों के उत्तर दें :-

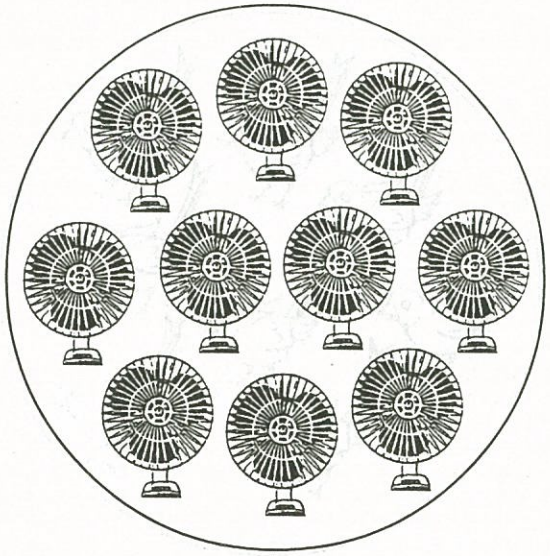

वहां कितने पंखें हैं ?

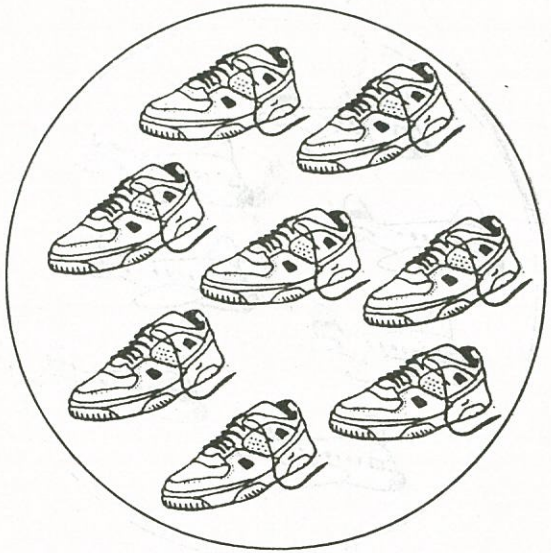

वहां कितने जूते हैं ?

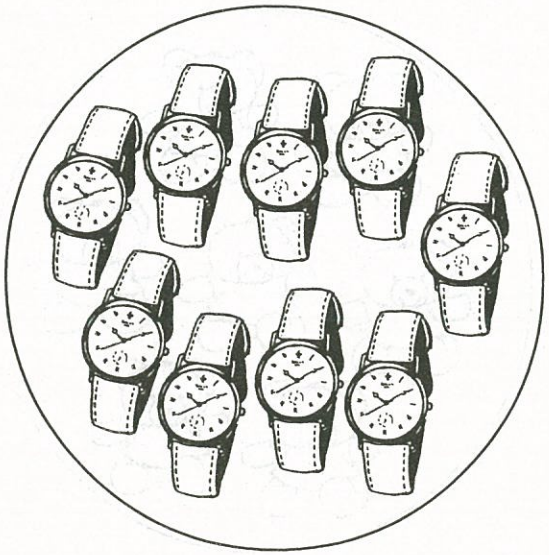

वहां कतनी घड़ियां हैं ?

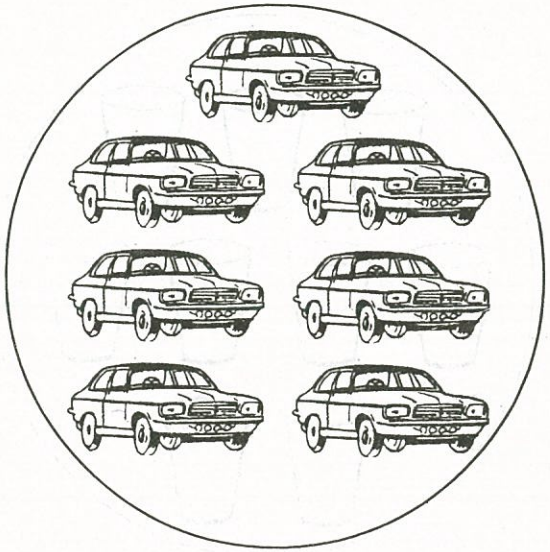

वहां कितनी कारें हैं ?

प्रश्नों के उत्तर दें :-

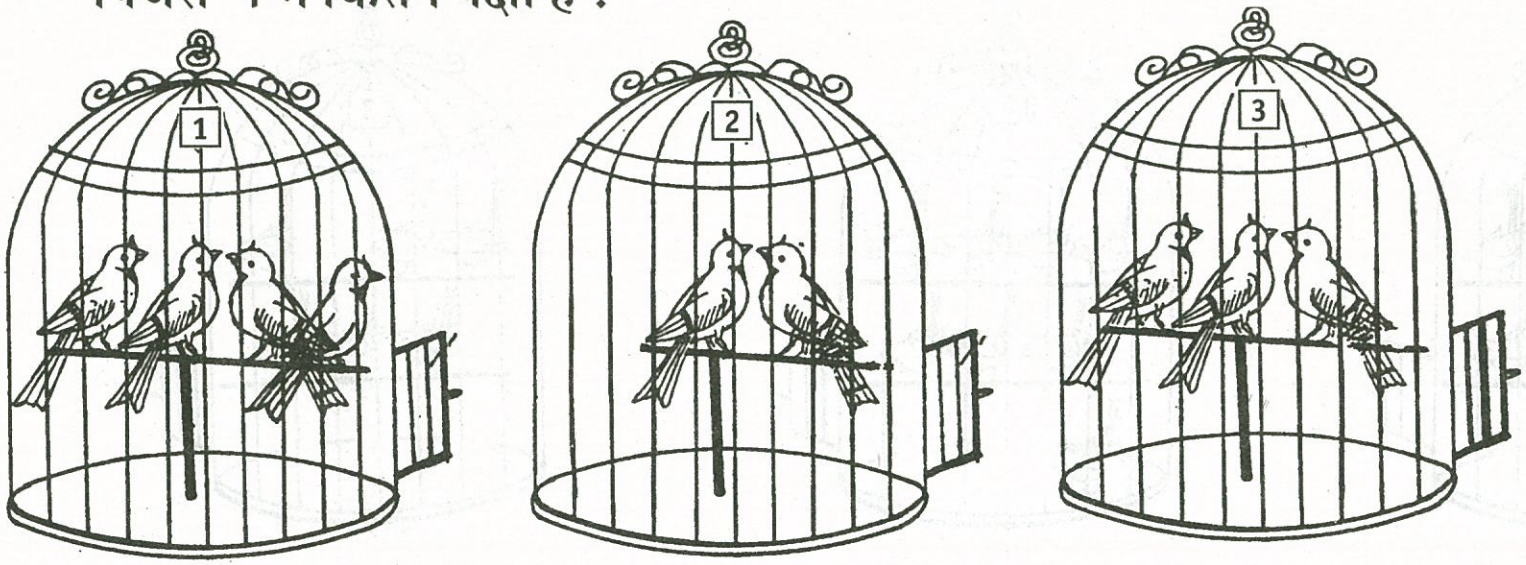

पिंजरा-1 में कितने पक्षी हैं ?

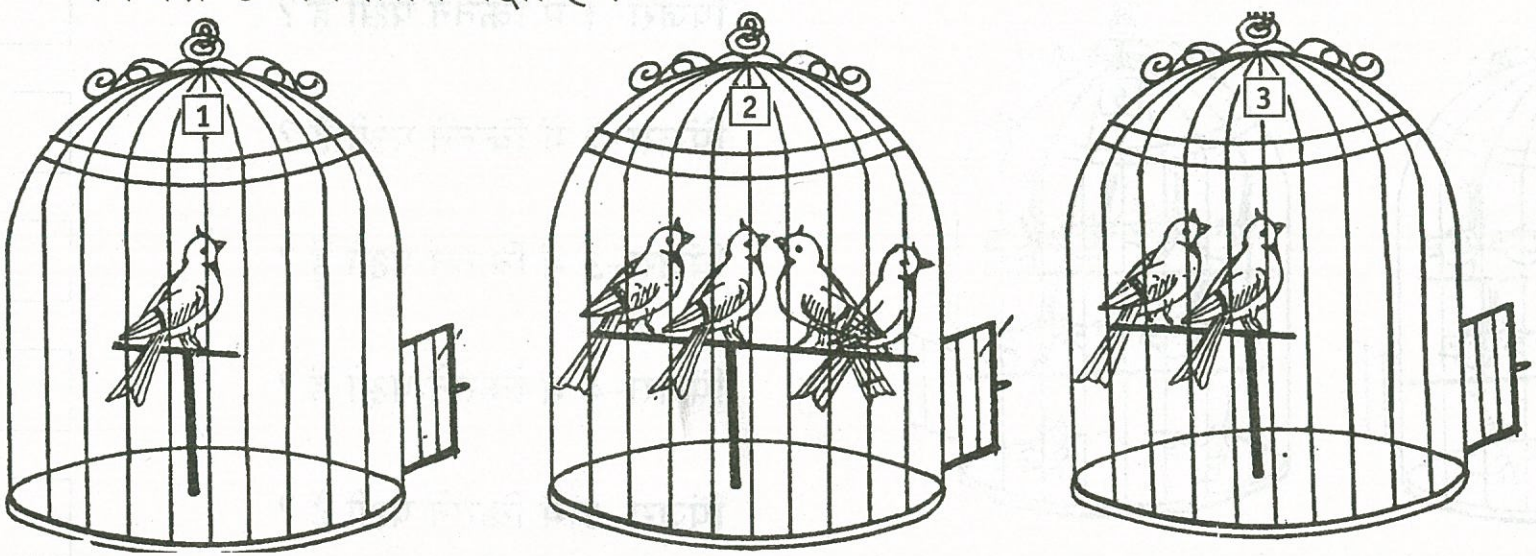

पिंजरा-3 में कितने पक्षी हैं ?

प्रश्नों के उत्तर दें :-

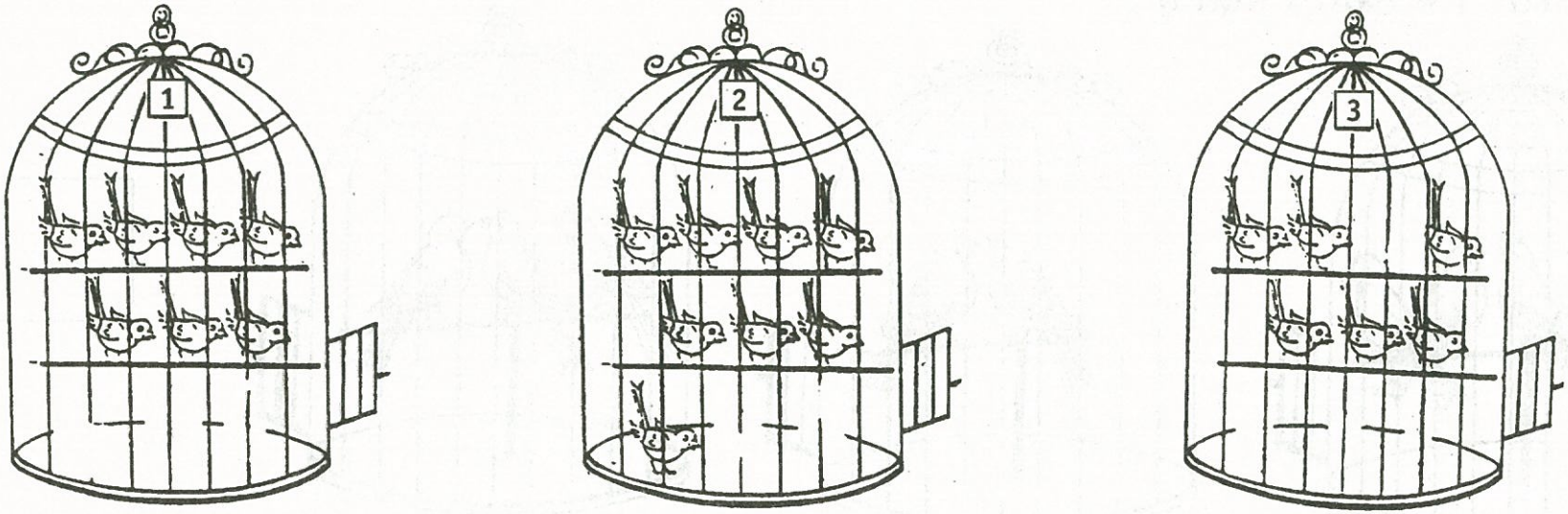

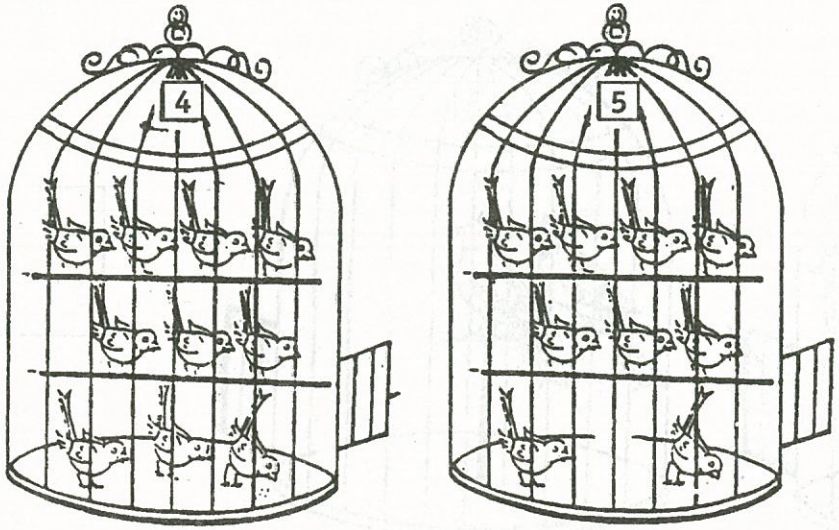

पिंजरा-1 में कितने पक्षी हैं ? ☐

पिंजरा-2 में कितने पक्षी हैं ? ☐

पिंजरा-3 में कितने पक्षी हैं ? ☐

पिंजरा-4 में कितने पक्षी हैं ? ☐

पिंजरा-5 में कितने पक्षी हैं ? ☐

प्रश्नों के उत्तर दें :-

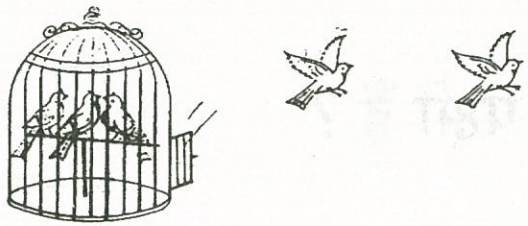

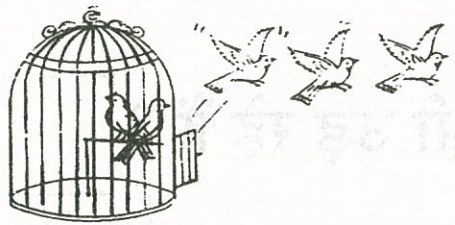

पिंजरे में कितने पक्षी हैं ?

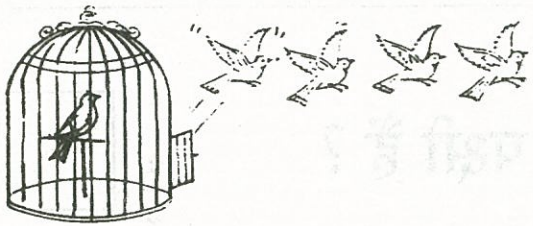

पिंजरे से कितने पक्षी उड़ रहे हैं ?

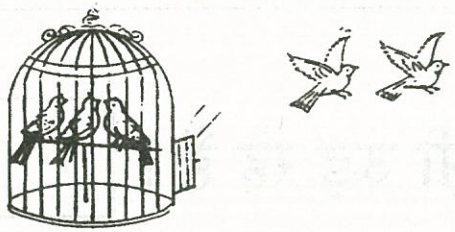

पिंजरे में कितने पक्षी हैं ?

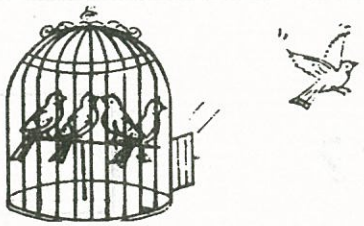

पिंजरे से कितने पक्षी उड़ रहे हैं ?

पिंजरे से कितने पक्षी उड़ रहे हैं ?

प्रश्नों के उत्तर दें :-

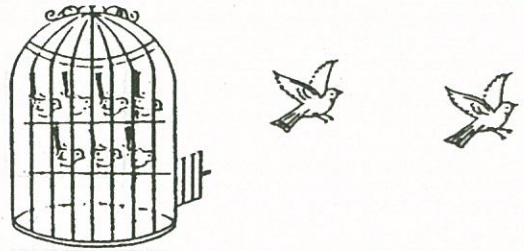

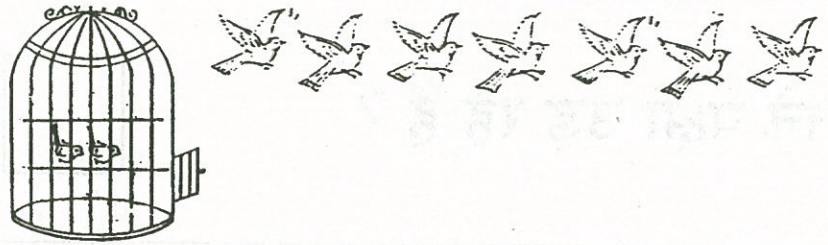

पिंजरे में कितने पक्षी हैं ?

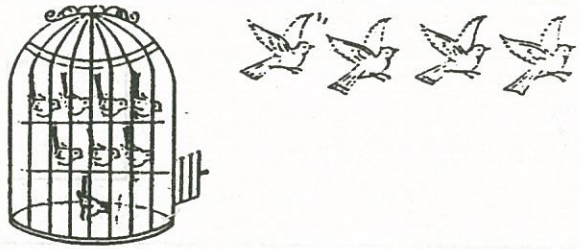

पिंजरे से कितने पक्षी उड़ रहे हैं ?

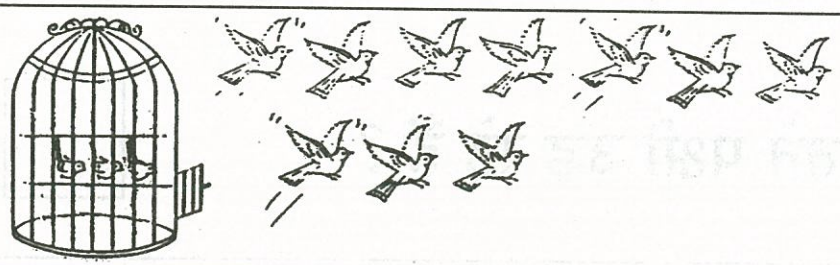

पिंजरे में कितने पक्षी हैं ?

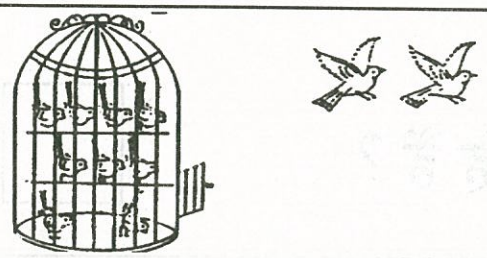

पिंजरे से कितने पक्षी उड़ रहे हैं ?

पिंजरे में कितने पक्षी हैं ?

कितने रुपये ?

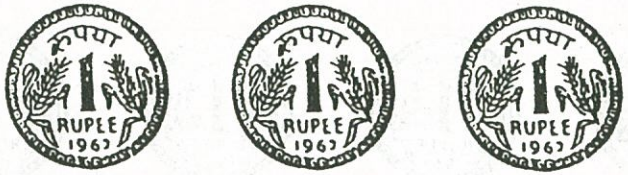
रुपया
1
RUPEE
1963

रु. 3.00

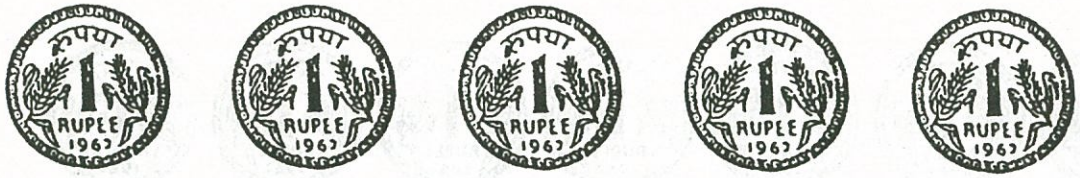
रुपया
1
RUPEE
1963

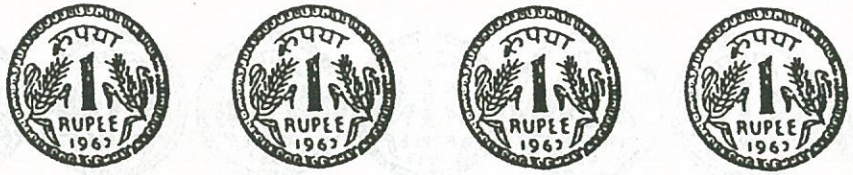
रुपया
1
RUPEE
1963

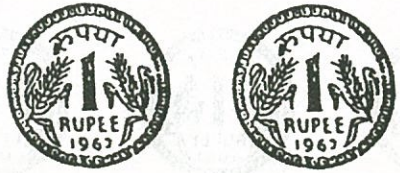
रुपया
1
RUPEE
1963

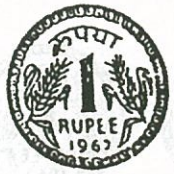
रुपया
1
RUPEE
1963

कितने रुपये ?

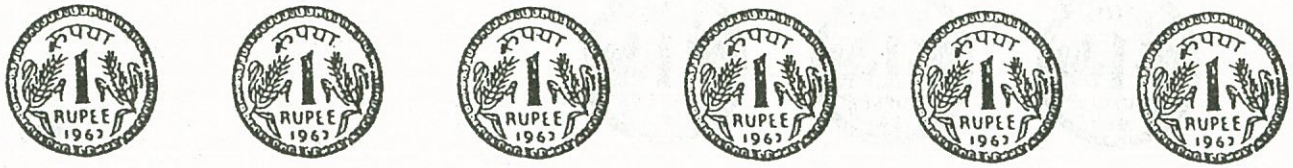
रुपया
1
RUPEE
1963

_____

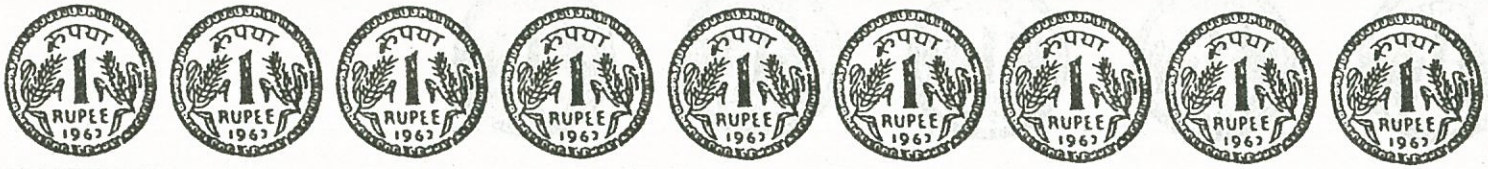
रुपया
1
RUPEE
1963

_____

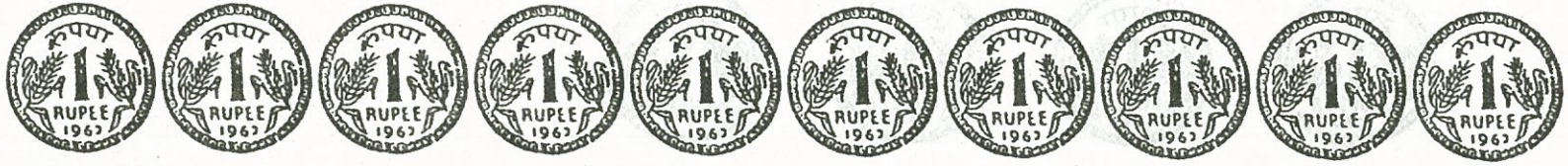
रुपया
1
RUPEE
1963

_____

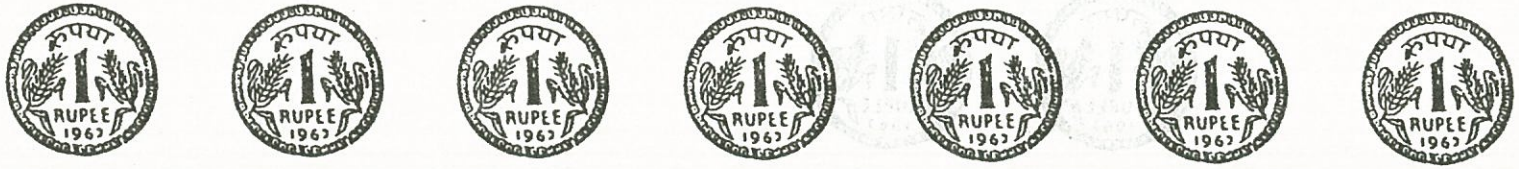
रुपया
1
RUPEE
1963

_____

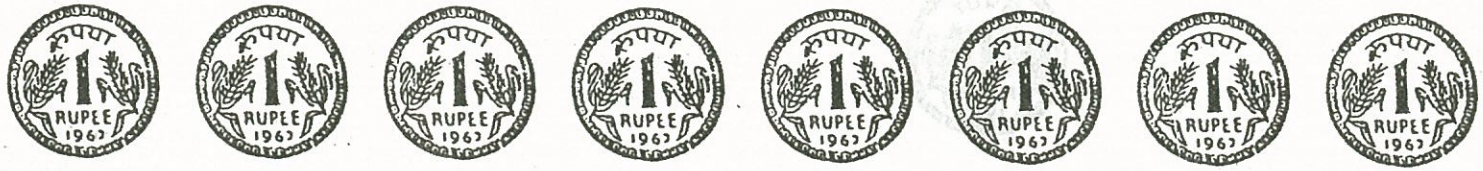
रुपया
1
RUPEE
1963

_____

कितना ?

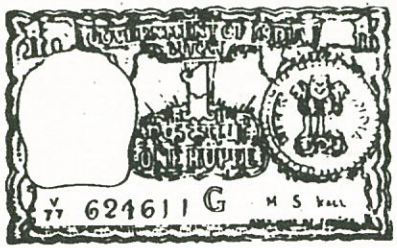
ONE RUPEE
624611 G

रु. _____

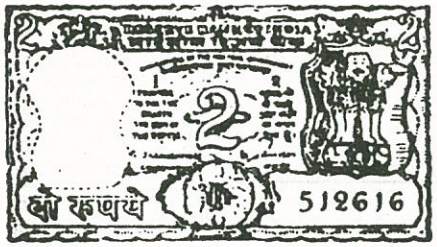
512616

रु. _____

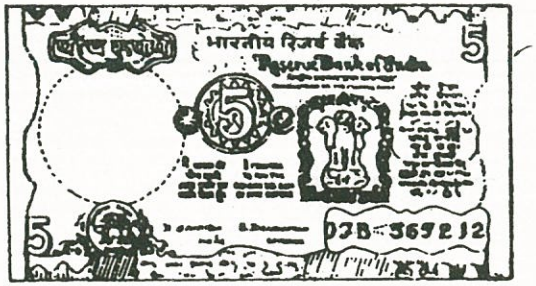
भारतीय रिज़र्व बैंक
Reserve Bank of India
5
03B 367212

रु. _____

कितना ?

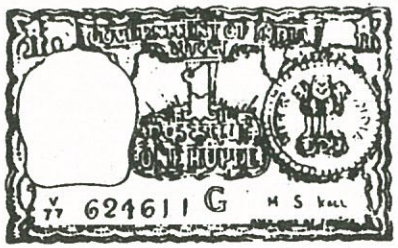
624611 G

रु. _____

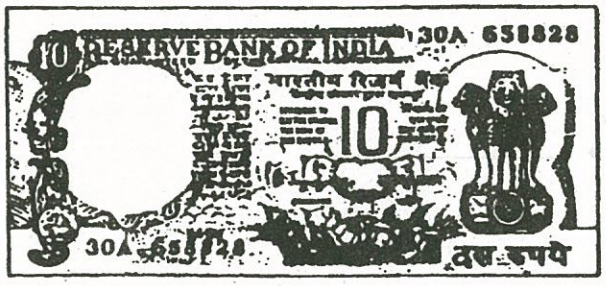
RESERVE BANK OF INDIA
30A 658828
10
दस रुपये

रु. _____

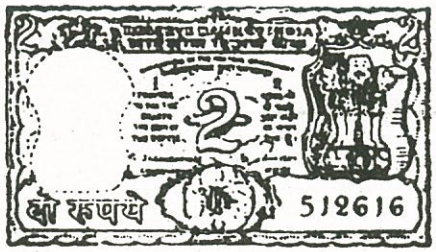
2
दो रुपये
512616

रु. _____

खाली स्थान भरें :-

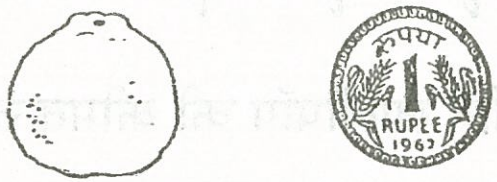

एक संतरे की कीमत रु. 1.00 है।

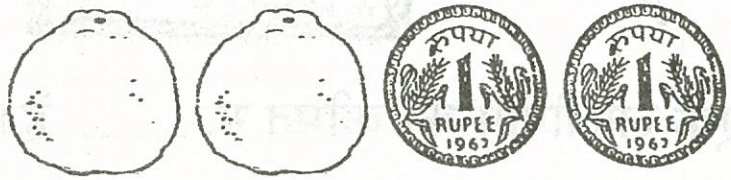

दो संतरों की कीमत रु. 2.00 है।

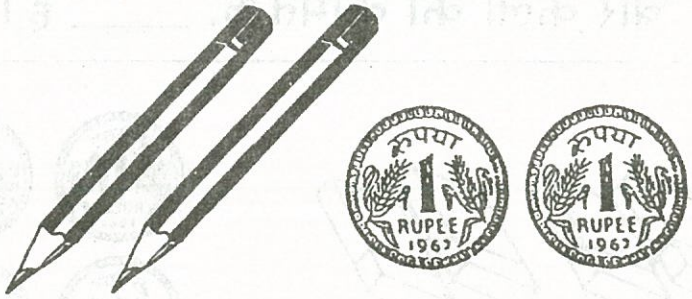

दो पेंसिलों की कीमत रु. _____ है।

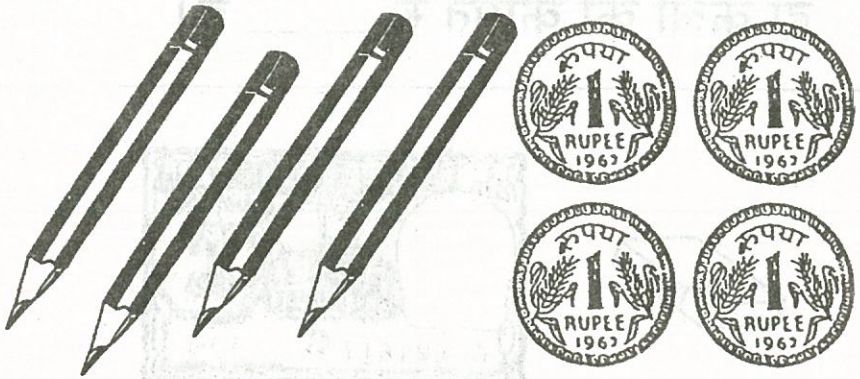

चार पेंसिलों की कीमत रु. _____ है।

खाली स्थान भरें :-

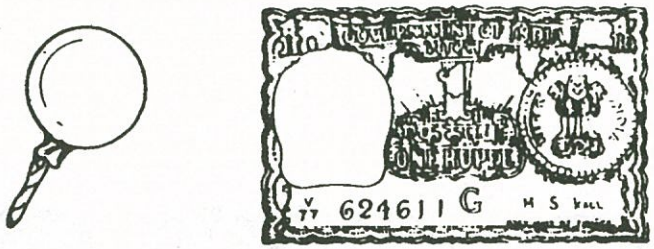

एक लालीपॉप की कीमत रु. _____ है।

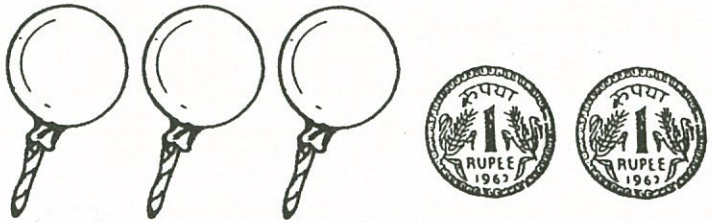

तीन लालीपॉप की कीमत रु. _____ है।

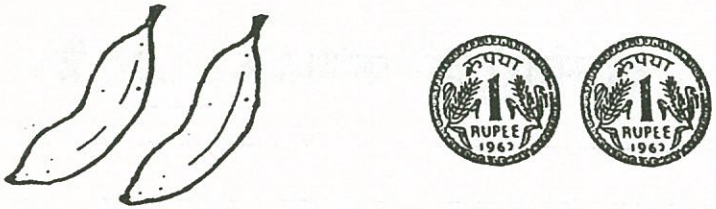

दो केलों की कीमत रु. _____ है।

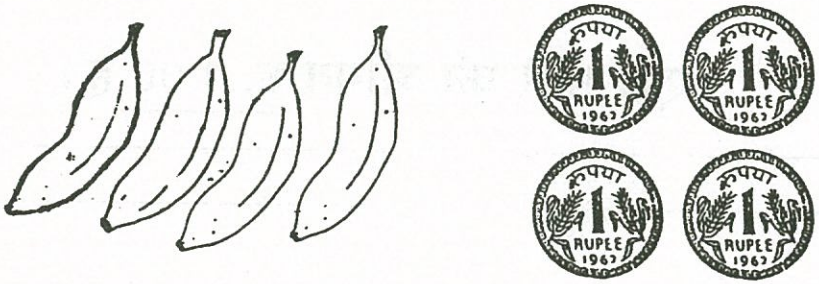

चार केलों की कीमत रु. _____ है।

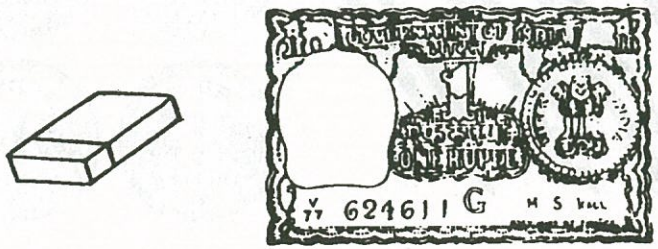

एक रबड़ की कीमत रु. _____ है।

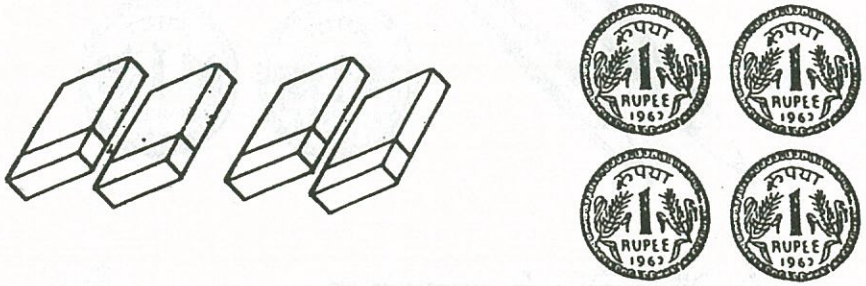

चार रबड़ों की कीमत रु. _____ है।

खाली स्थान भरें :-

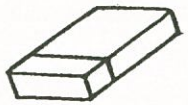

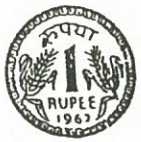

एक रबड़ की कीमत रु. _____ है।

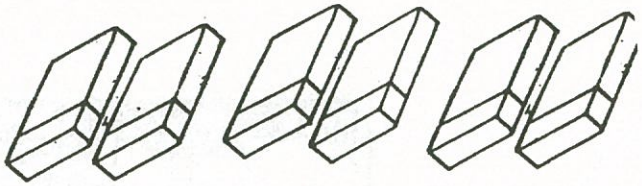

छः रबड़ों की कीमत रु. _____ है।

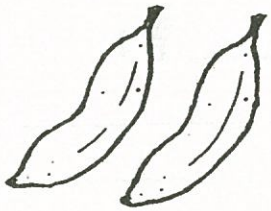

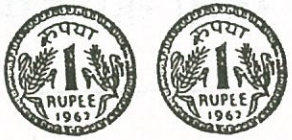

दो केलों की कीमत रु. _____ है।

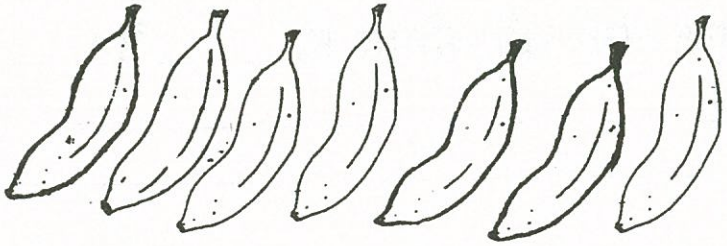

सात केलों की कीमत रु. _____ है।

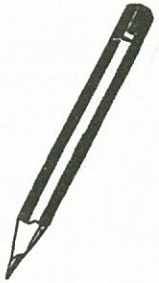

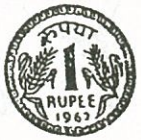

एक पेंसिल की कीमत रु. _____ है।

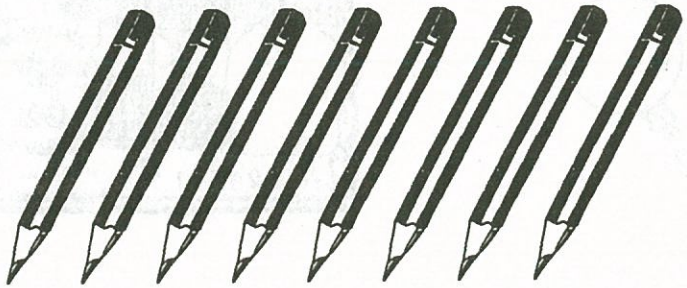

आठ पेंसिलों की कीमत रु. _____ है।

खाली स्थान भरें :-

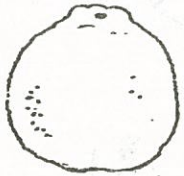

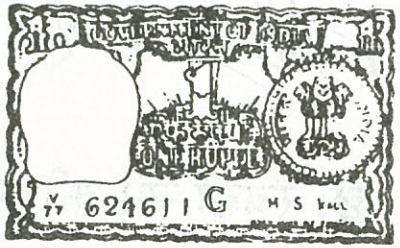

एक संतरे की कीमत रु. _____ है।

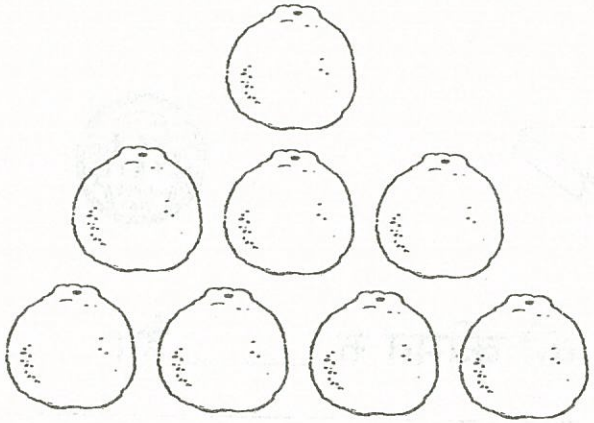

नौ संतरों की कीमत रु. _____ है।

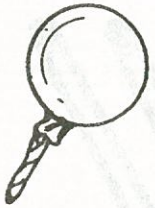

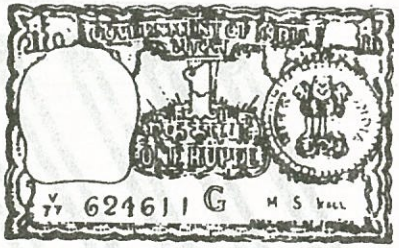

एक लालीपॉप की कीमत रु. _____ है।

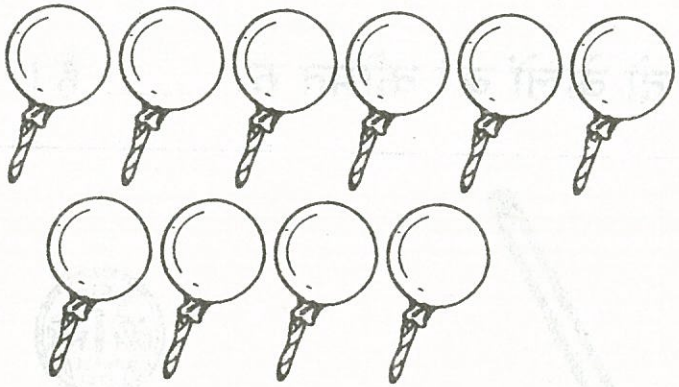

दस लालीपॉप की कीमत रु. _____ है।

पैसे को सही थैले से जोड़ें :-

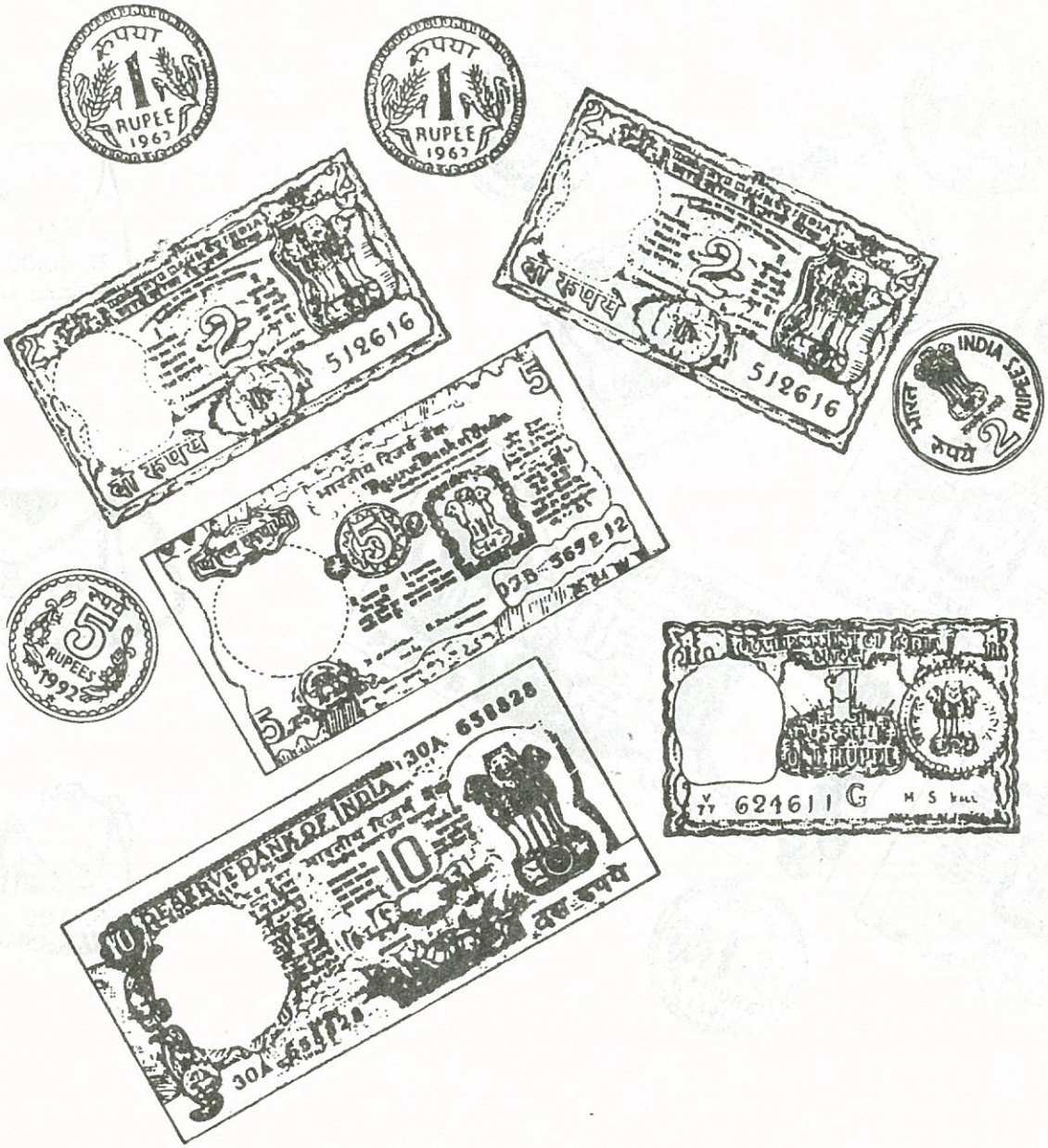
रुपया
1
RUPEE
1963
रुपया
1
RUPEE
1963
2
512616
2
512616
INDIA
RUPEES
5
5
5
RUPEES
1992
10
RESERVE BANK OF INDIA
10
RUPEE
G

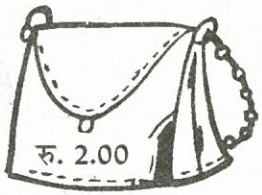
रु. 2.00

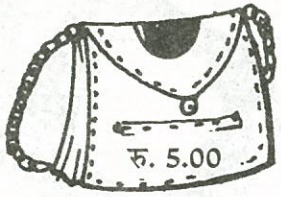
रु. 5.00

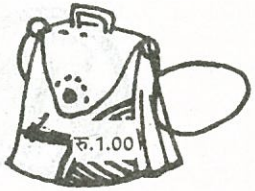
रु.1.00

पैसे को सही थैले से जोड़ें :-

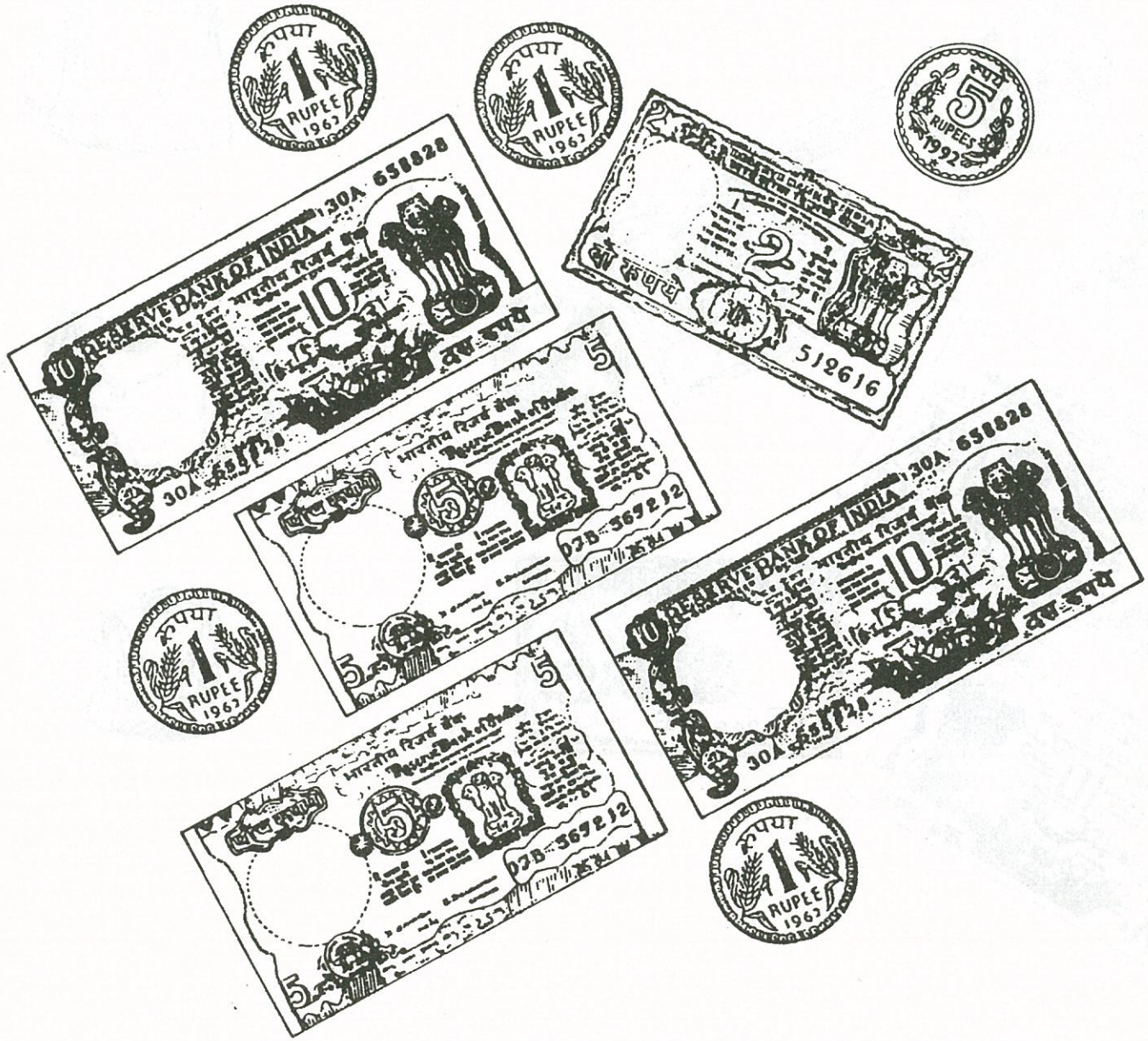
रुपया
1
RUPEE
1963
5
RUPEES
1992
RESERVE BANK OF INDIA
30A 658828
10
दस रुपये
2
दो रुपये
519616
भारतीय रिज़र्व बैंक
Reserve Bank of India
5
DJB 367212

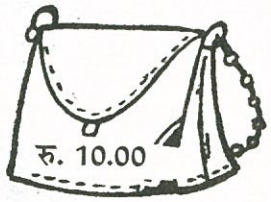
रु. 10.00

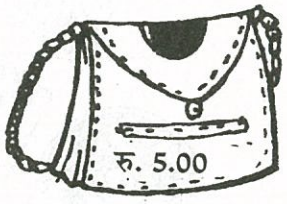
रु. 5.00

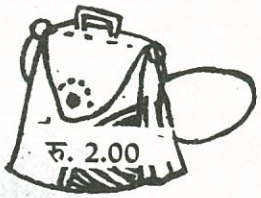
रु. 2.00

रेज़गारी एक रुपये में दें :-

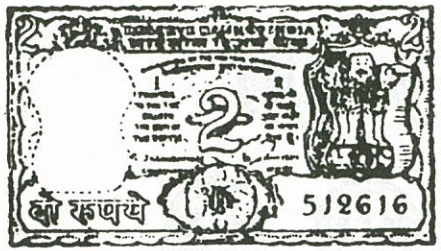

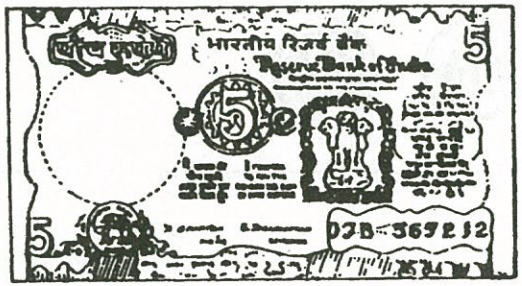

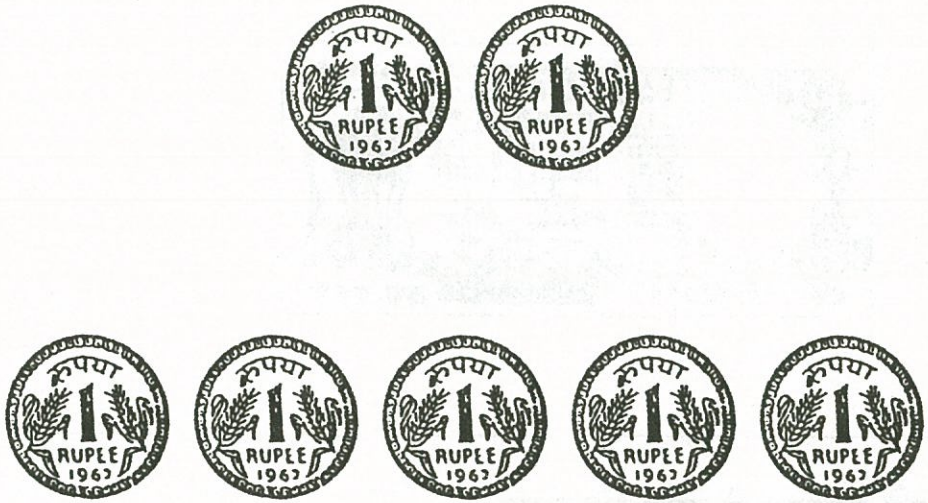

सही रेज़गारी को टिक करें :-

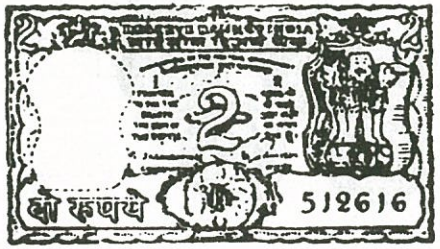

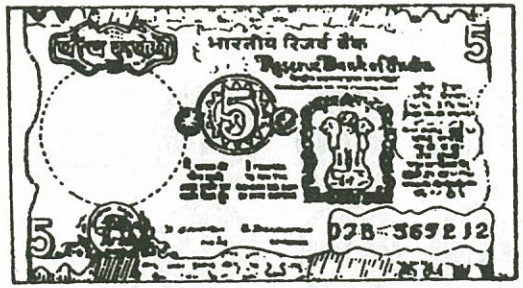

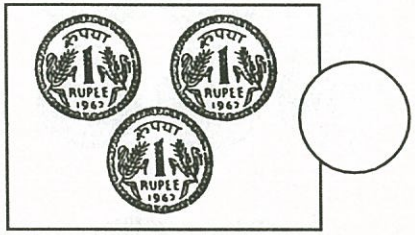

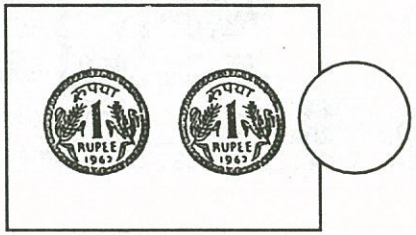

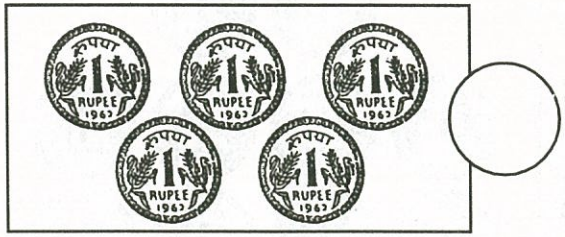

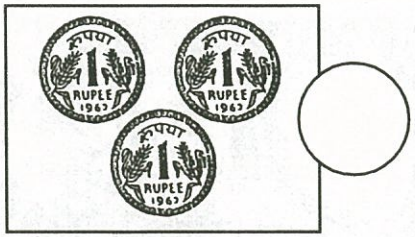

रेज़गारी एक रुपये में दें :-

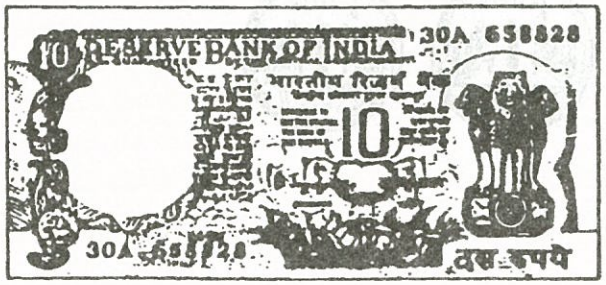

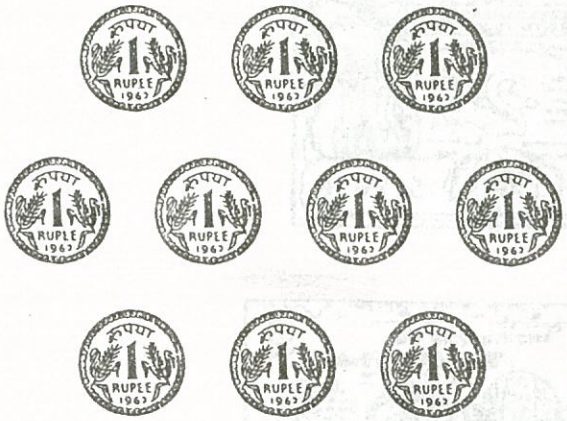

सही रेज़गारी को मिलाएं :-

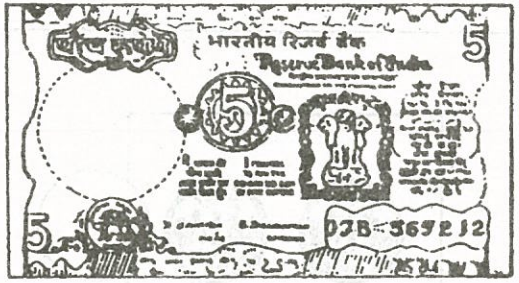

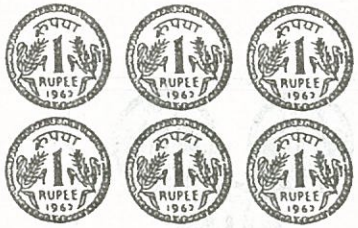

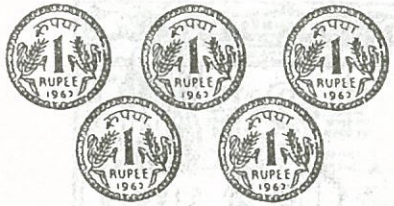

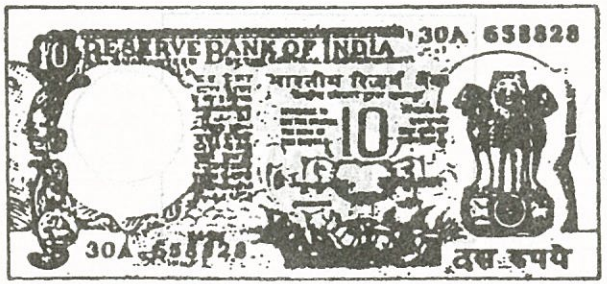

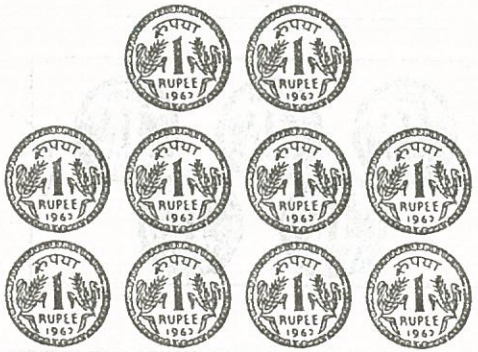

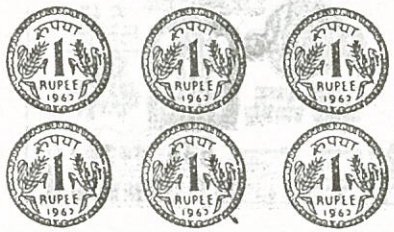

दुकान से पैसे से खरीदें :-

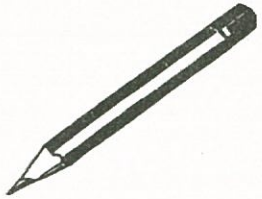

रु. 2.00

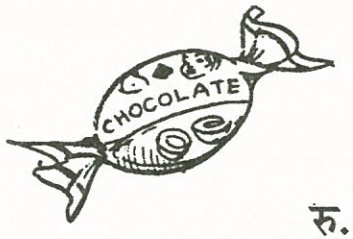

रु. 1.00

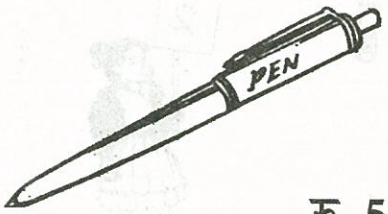

रु. 5.00

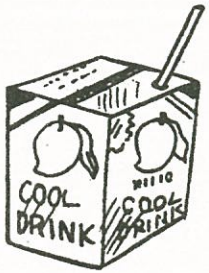

रु. 10.00

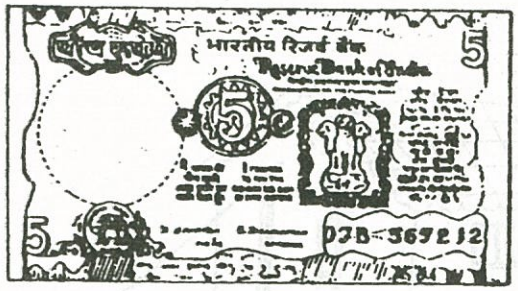

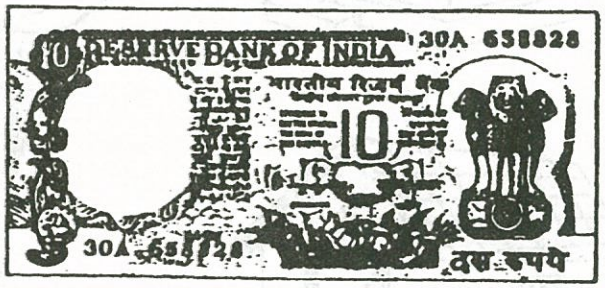

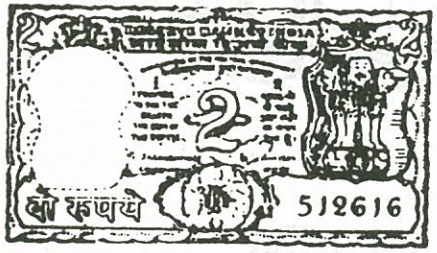

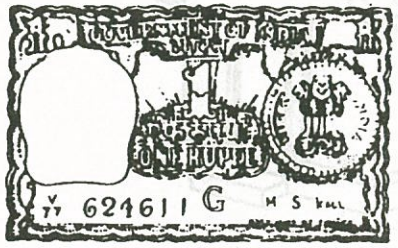

रेखाएं बनाएं और जोड़ें :-

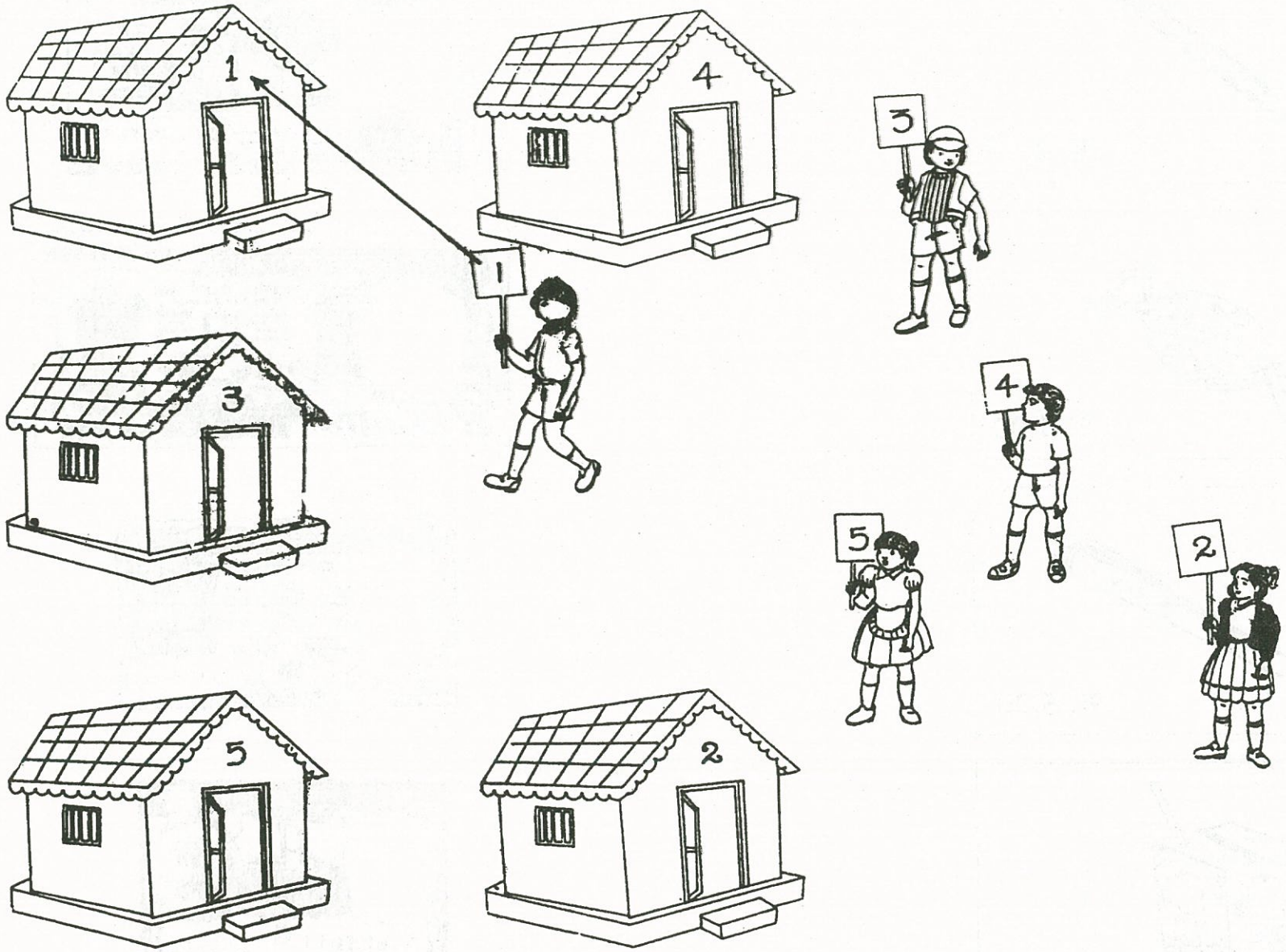

रेखाएं बनाएं और जोड़ें :-

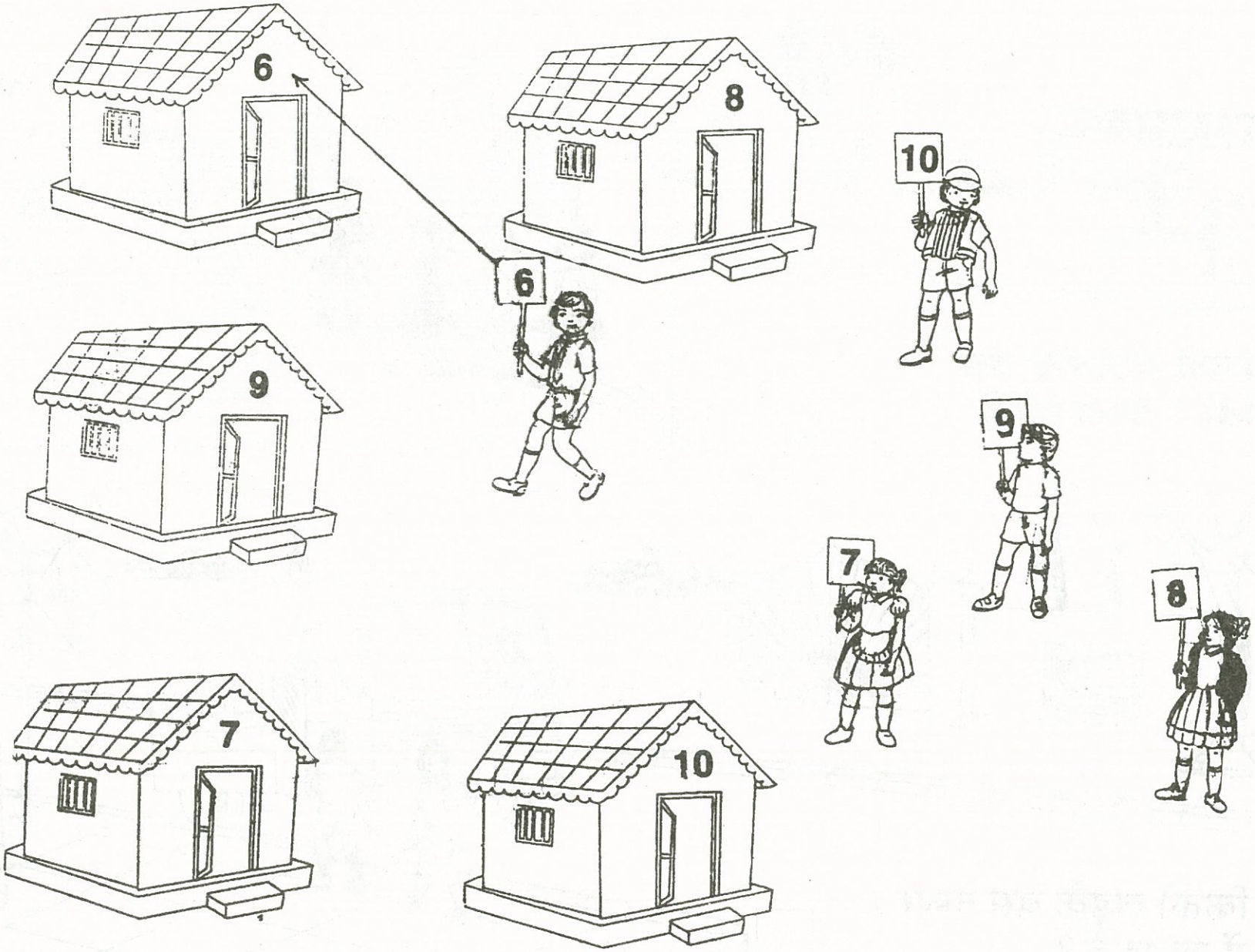

प्रश्नों के उत्तर दें :-

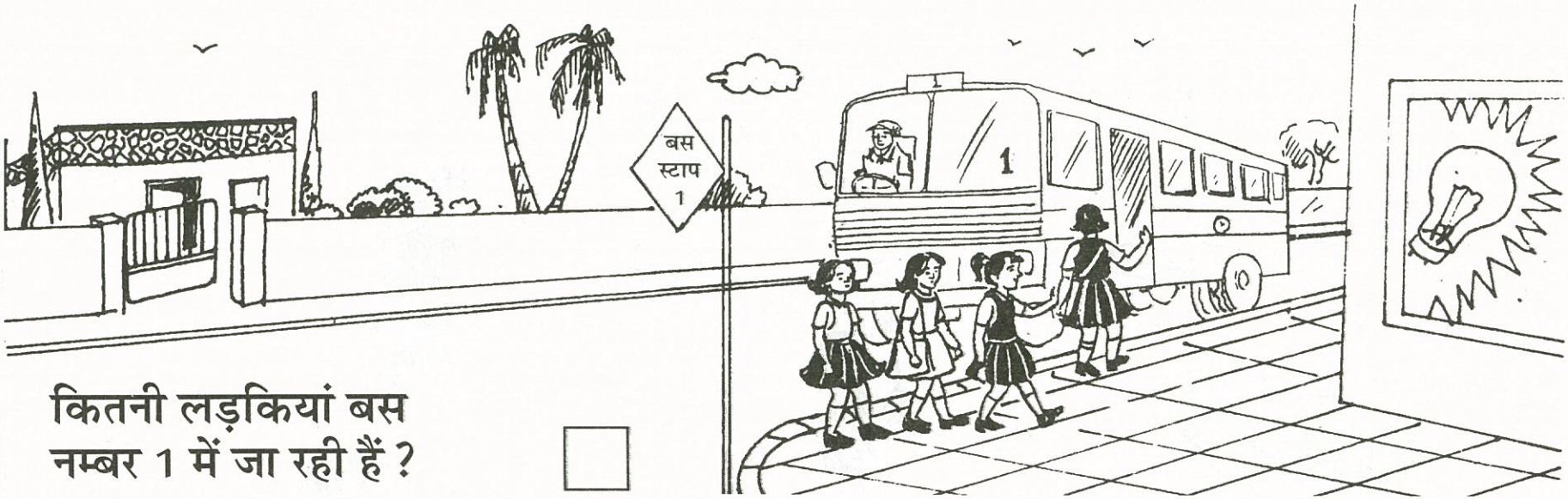

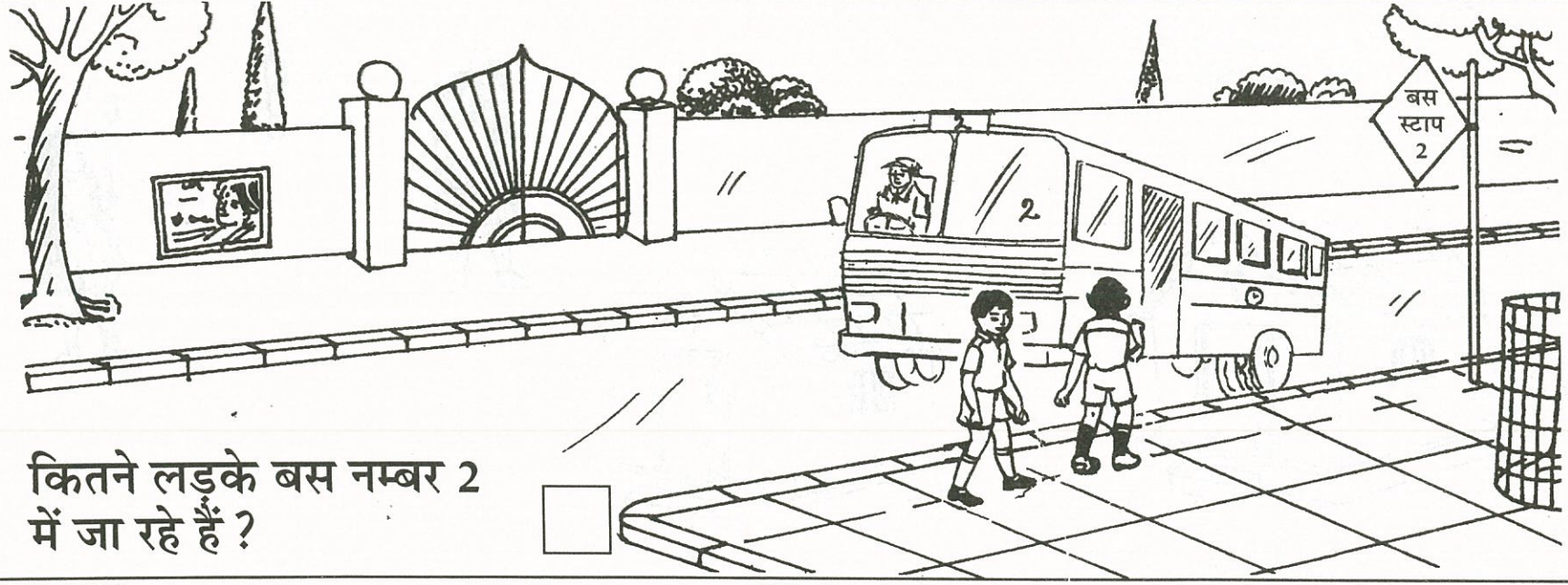

कितनी लड़कियां बस नम्बर 1 में जा रही हैं ?

कितने लड़के बस नम्बर 2 में जा रहे हैं ?

प्रश्नों के उत्तर दें :-

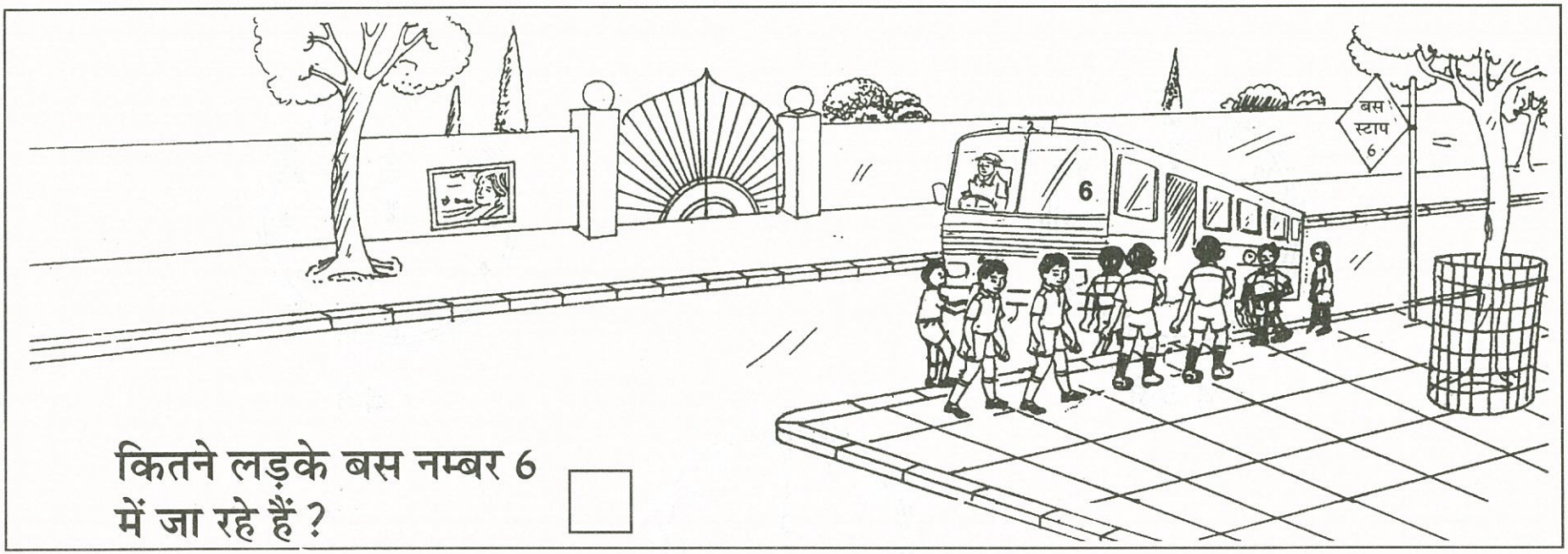

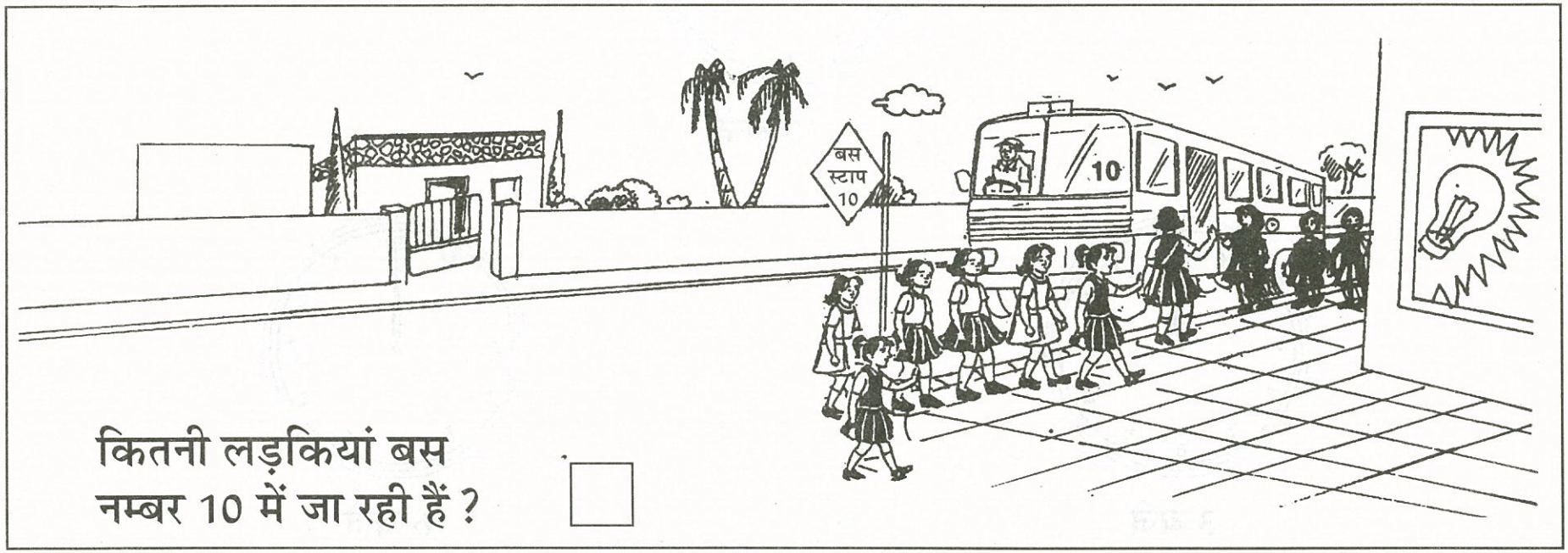

कितने लड़के बस नम्बर 6 में जा रहे हैं ?

कितनी लड़कियां बस नम्बर 10 में जा रही हैं ?

समय बताने के लिए छोटी सुई बनाएं :-

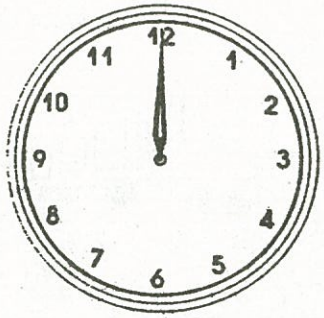

4 बजे

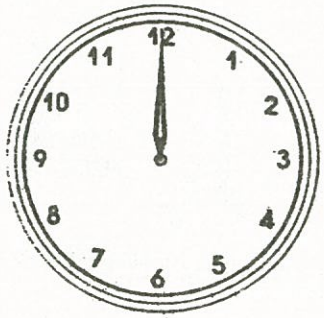

7 बजे

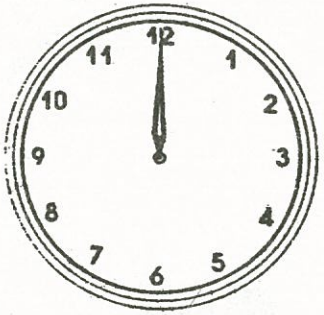

10 बजे

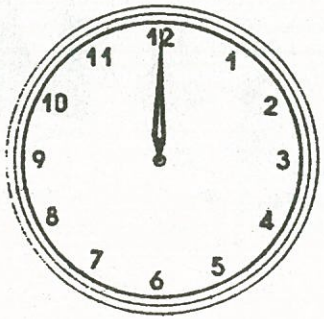

3 बजे

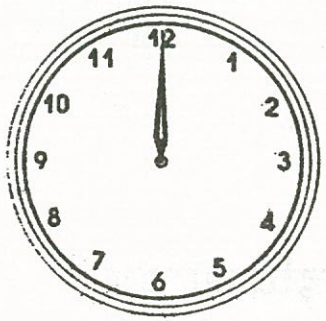

6 बजे

समय बताने के लिए छोटी सुई बनाएं :-

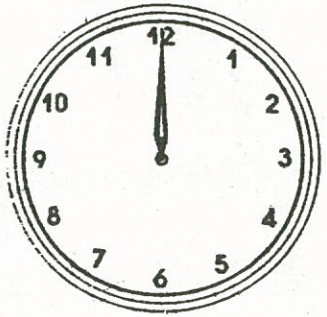

1 बजे

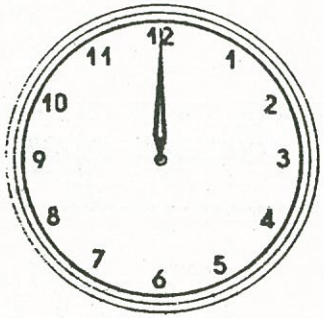

2 बजे

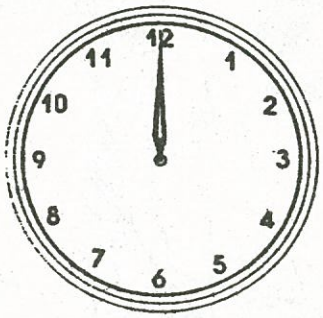

8 बजे

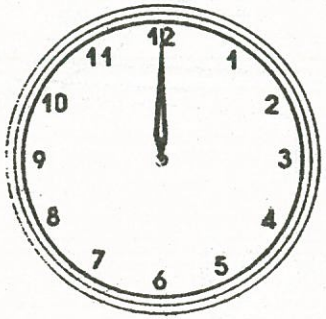

9 बजे

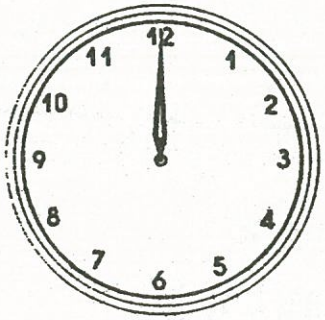

5 बजे

शिक्षक समझाएं :-

क्रमवाचक नम्बर

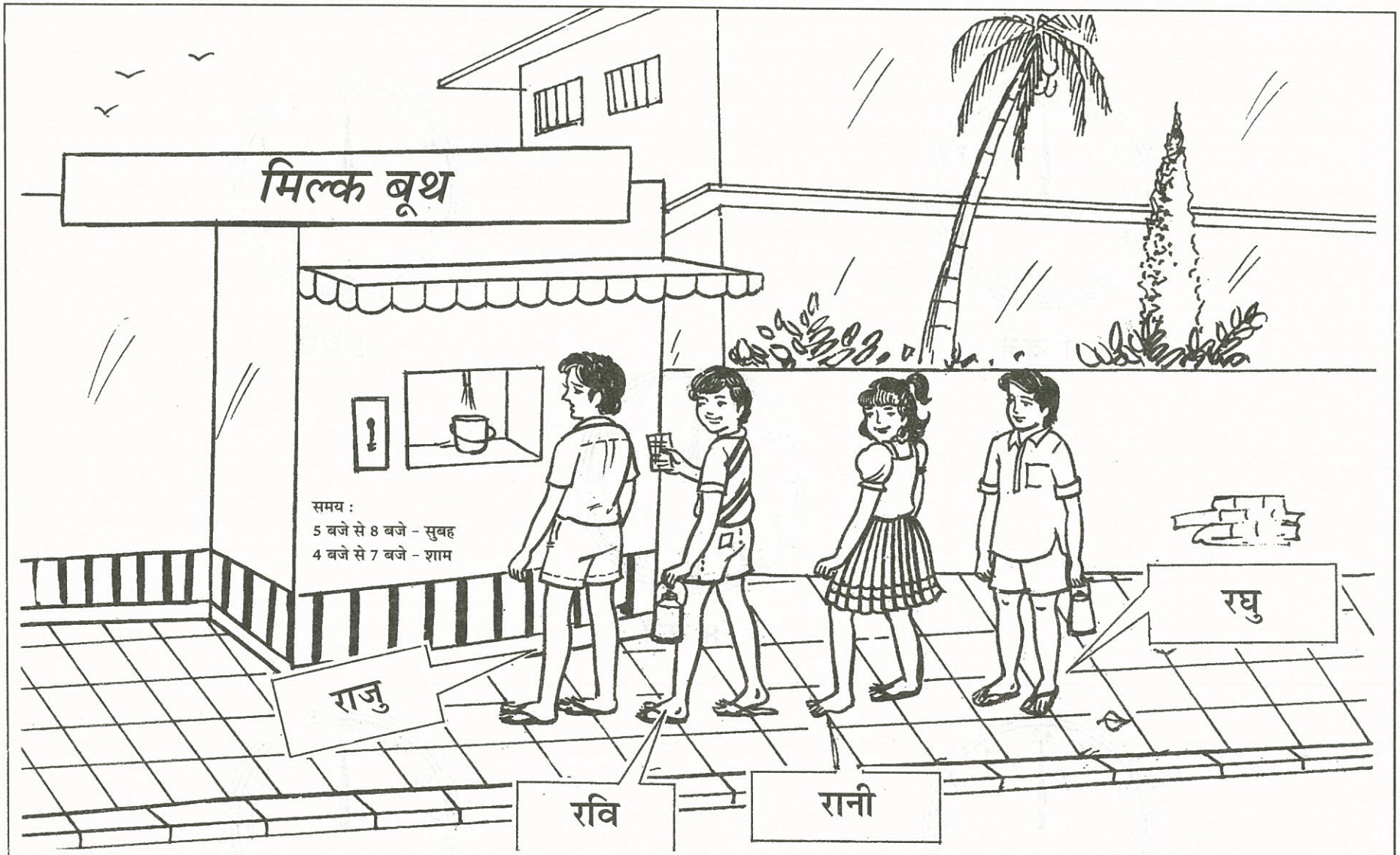

राजु प्रथम जगह में है

रानी _____ जगह में है

मिल्क-बूथ में दूसरे व्यक्ति को टिक करिए।

रवि _____ जगह में है

रघु _____ जगह में है

शिक्षक समझाएं :-

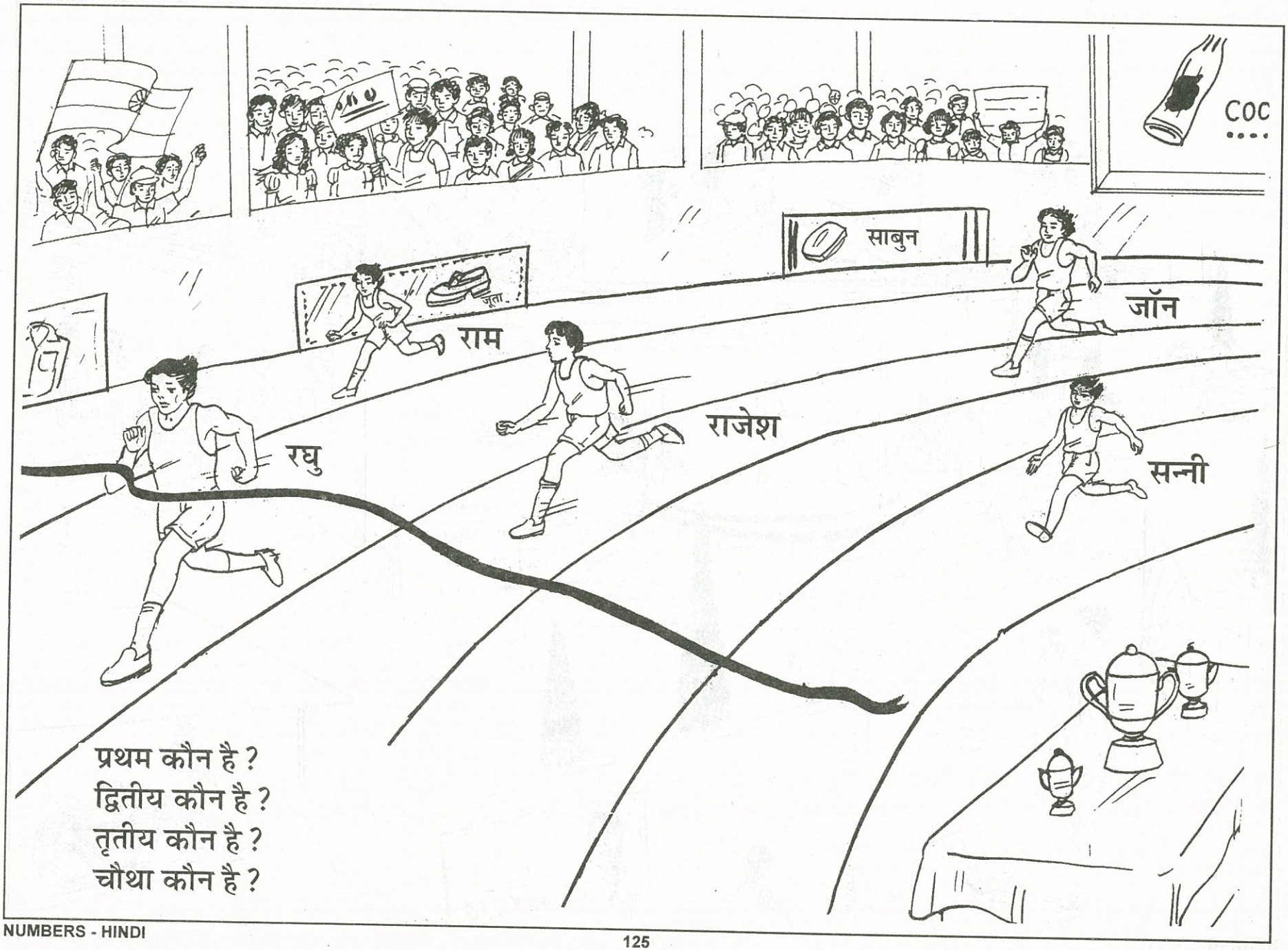

प्रथम कौन है ?
द्वितीय कौन है ?
तृतीय कौन है ?
चौथा कौन है ?

शिक्षक समझाएं :-

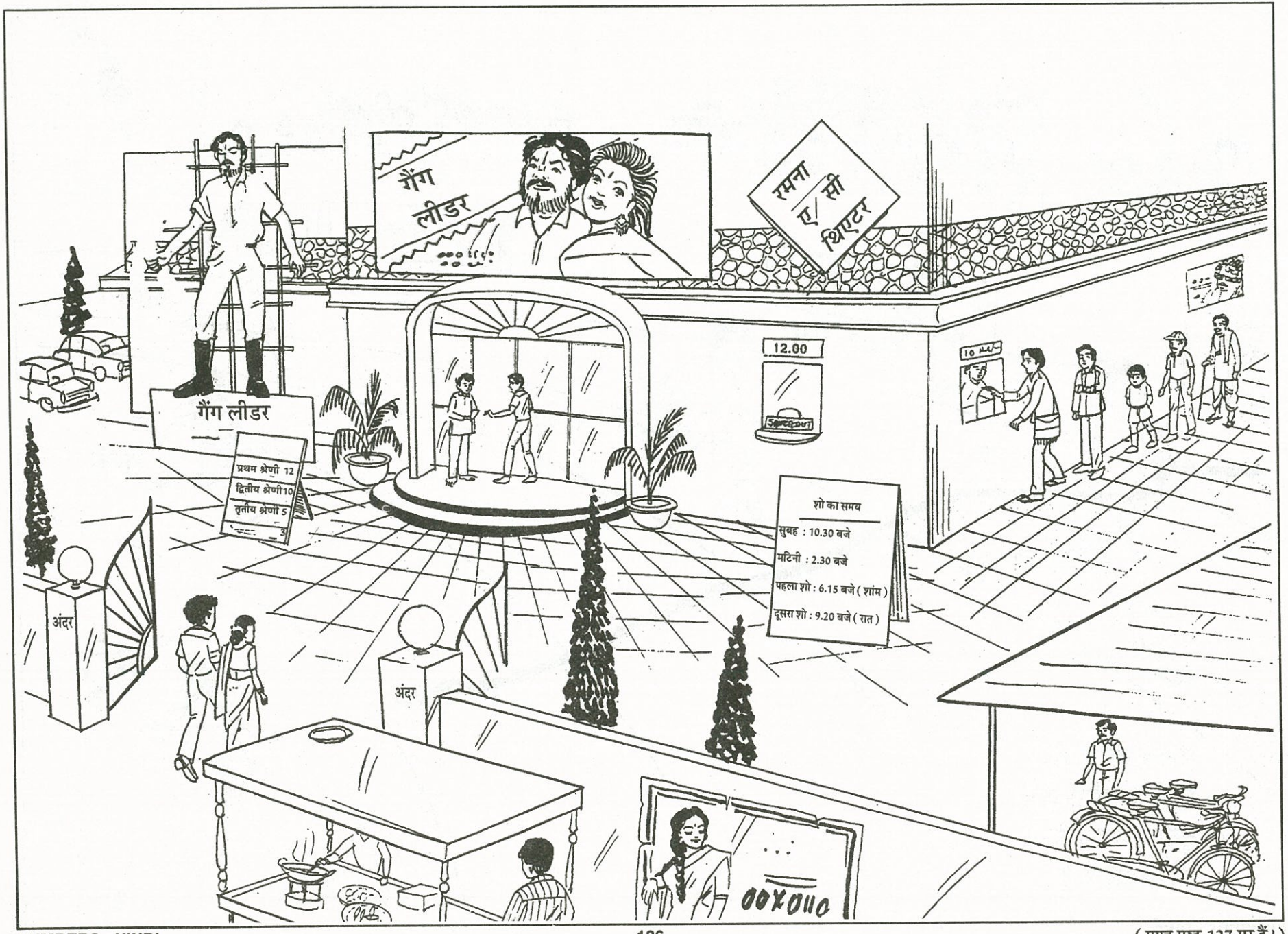

(प्रश्न पृष्ठ 127 पर हैं।)

प्रश्नो के उत्तर दे :-

प्र. पार्किंग स्थान पर कितनी कारें हैं ?

उ. _____

प्र. साईकल-स्टैंड में कितनी साइकलें हैं ?

उ. _____

प्र. बुकिंग-काउन्टर पर कितने लोग हैं ?

उ. _____

प्र. प्रवेश-द्वार के पास कितने लोग हैं ?

उ. _____

प्र. कम्पाउन्ड-दीवार के पास कितने पेड़ हैं ?

उ. _____

प्र. कितने लोग मुख्य-द्वार से अंदर आ रहे हैं ?

उ. _____

शिक्षक समझाएं :-

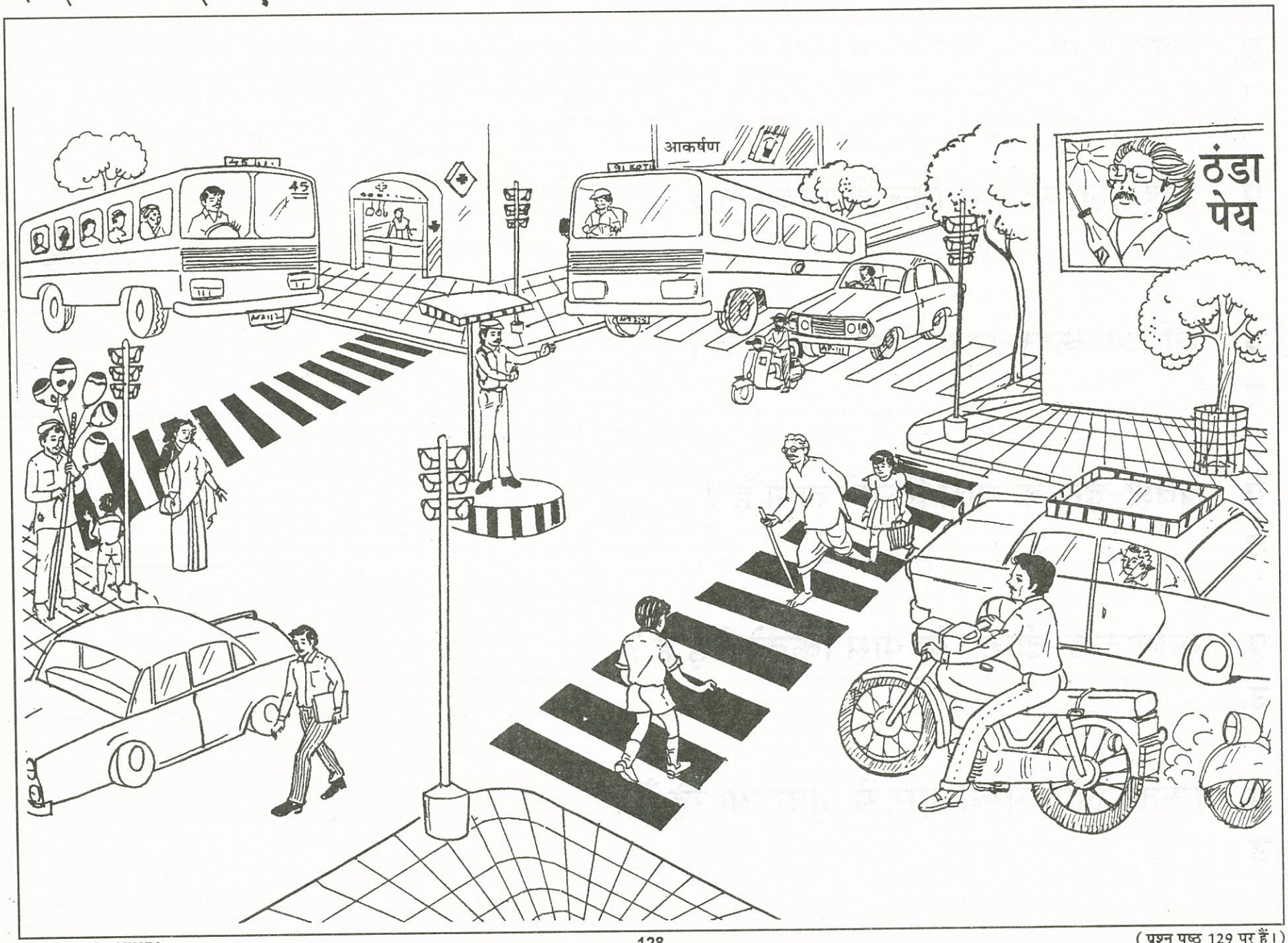

(प्रश्न पृष्ठ 129 पर हैं।)

प्रश्नों के उत्तर दें :-

प्र. सड़क पर कितनी कारें हैं ?

उ. _____

प्र. कितनी बसें सड़क पर हैं ?

उ. _____

प्र. आप कितने स्कूटर देख रहे हैं ?

उ. _____

प्र. कितने लोग ज़ेबरा लाइन को पार कर रहे हैं ?

उ. _____

प्र. आप कितने ट्रैफिक सिगनल देख रहे हैं ?

उ. _____

प्र. फुटपाथ पर कितने पेड़ हैं ?

उ. _____

शिक्षक समझाएं :-

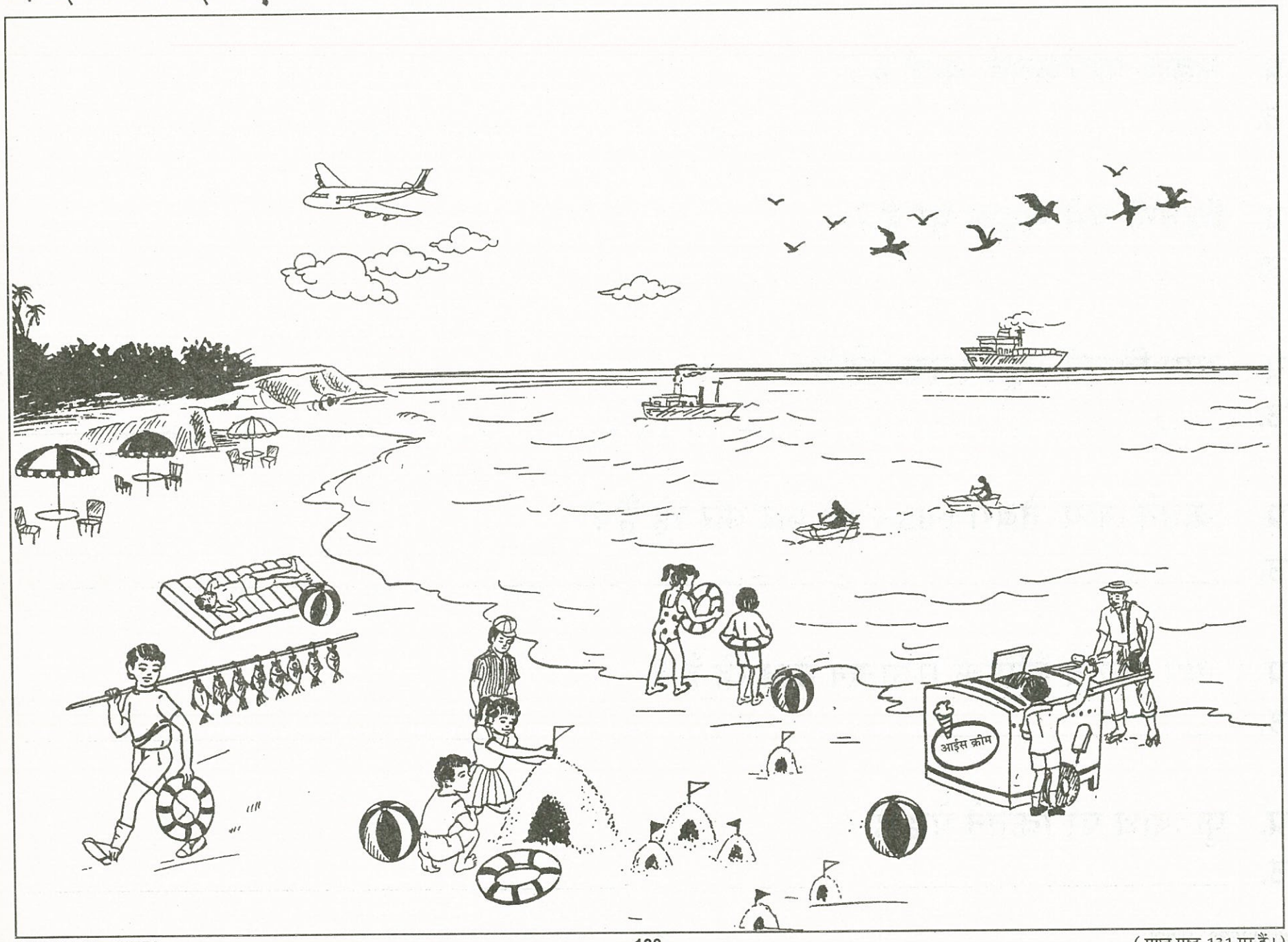

(प्रश्न पृष्ठ 131 पर हैं।)

प्रश्नों के उत्तर दें :-

प्र. कितने लड़के खेल रहे हैं ?

उ. _____

प्र. कितने पक्षी उड़ रहे हैं ?

उ. _____

प्र. आपको कितनी मछलियां दिख रही हैं ?

उ. _____

प्र. समुन्द्री बीच पर कितनी गेंदें हैं ?

उ. _____

प्र. आपको आसमान में कितने हवाईजहाज़ दिख रहे हैं ?

उ. _____